Evaluación Final de segundo periodo.

Dimensión entorno natural.

Grado 101

Con ayuda de un adulto, realiza la lectura de cada una de las preguntas y sigue la indicación. Recuerda que los adultos solo ayudamos en la lectura, pero los niños son los que deben contestar las preguntas.

1.

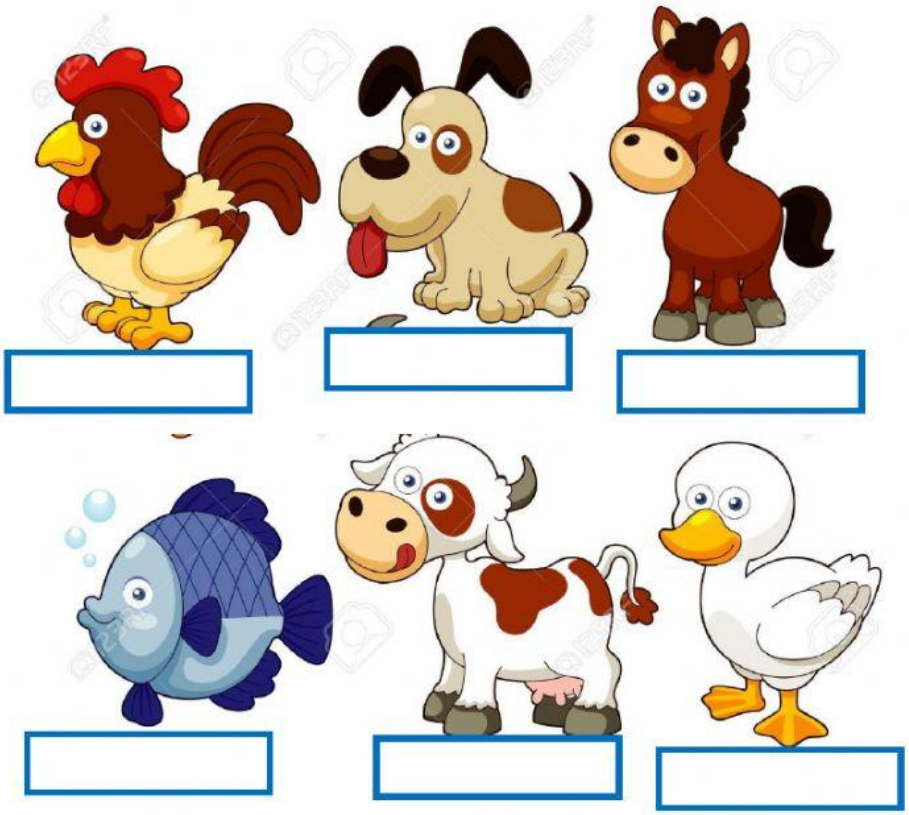

Escribe el nombre de los siguientes animales:

2.

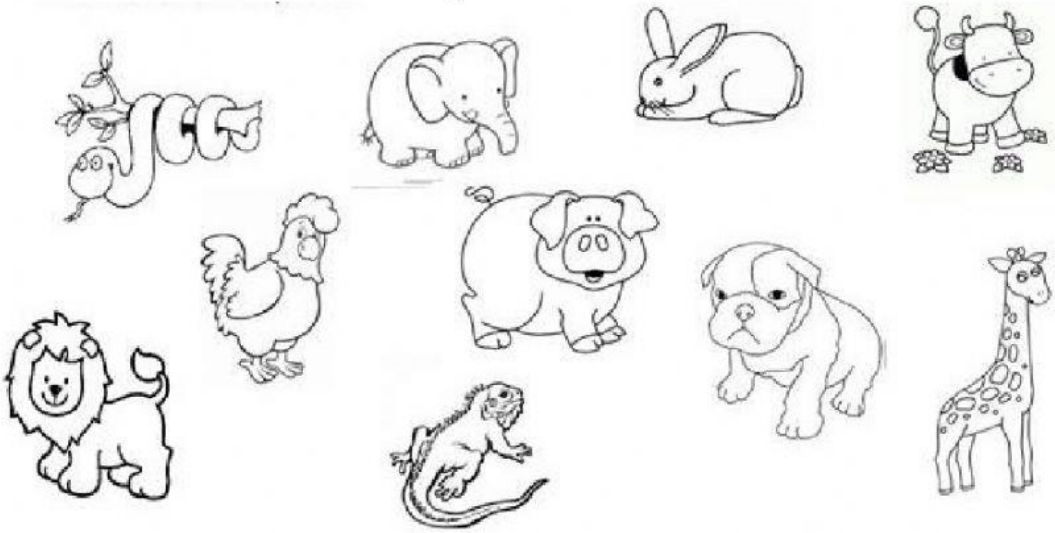

Selecciona los animales salvajes:

LIVEWORKSHEETS

3. Selecciona la respuesta correcta. ¿Cómo nacen estos animales?

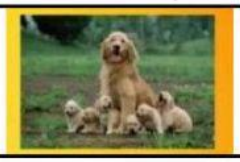	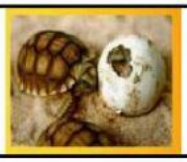	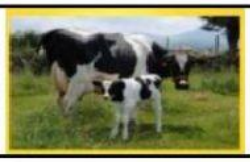
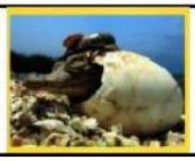	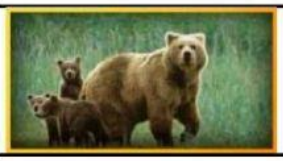	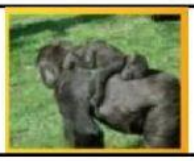
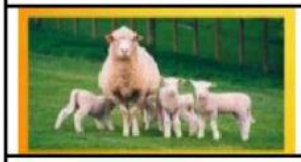	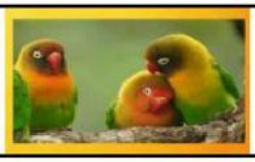	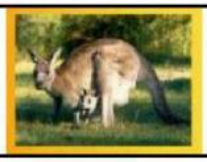

4. Observa los siguientes animales y señala sí son carnívoros, herbívoros u omnívoros.

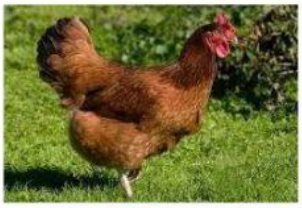	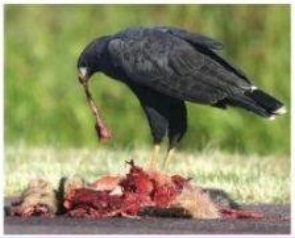	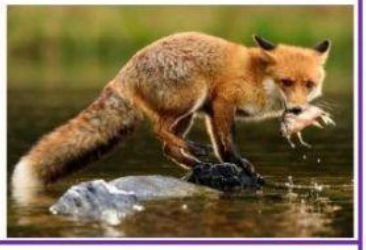
CARNÍVORO	CARNÍVORO	CARNÍVORO
HERBÍVORO	HERBÍVORO	HERBÍVORO
OMNÍVORO	OMNÍVORO	OMNÍVORO
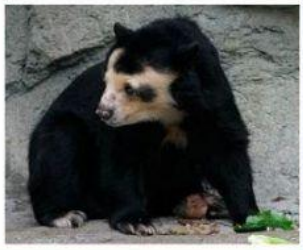	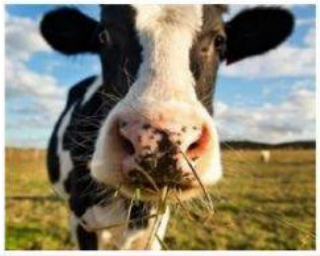	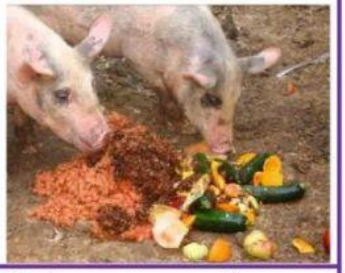
CARNÍVORO	CARNÍVORO	CARNÍVORO
HERBÍVORO	HERBÍVORO	HERBÍVORO
OMNÍVORO	OMNÍVORO	OMNÍVORO

LIVEWORKSHEETS

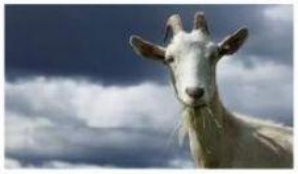	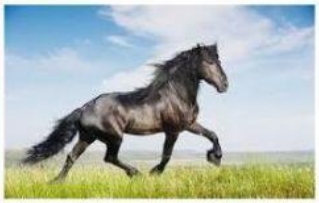	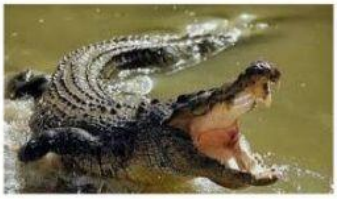
CARNÍVORO	CARNÍVORO	CARNÍVORO
HERBÍVORO	HERBÍVORO	HERBÍVORO
OMNÍVORO	OMNÍVORO	OMNÍVORO

5.

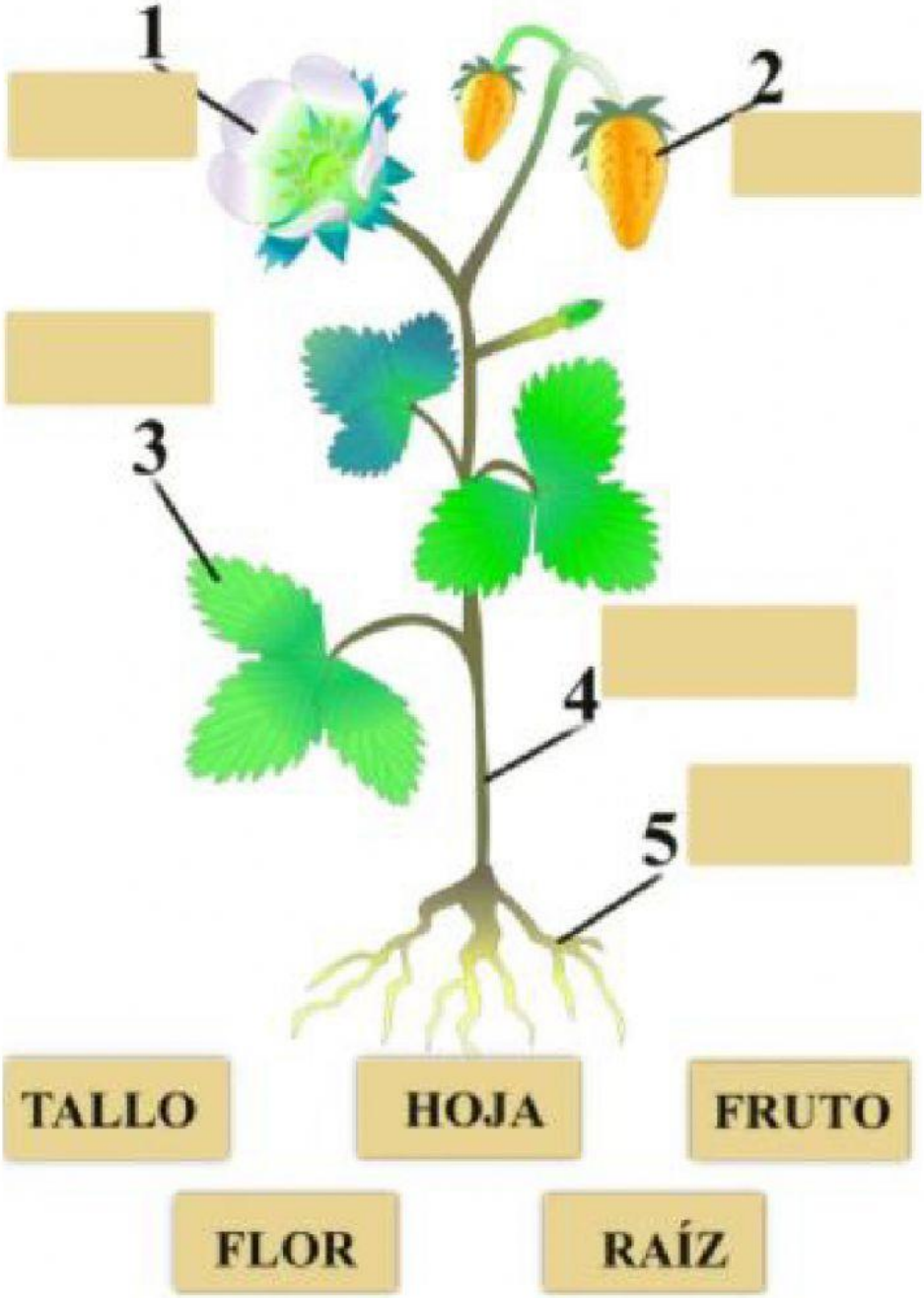

Arrastra las partes de la planta y ubícala donde corresponda:

LIVEWORKSHEETS

6. Observa el crecimiento de la planta y escribe en el recuadro los números del 1 al 4 de acuerdo al proceso de germinación que se dio en tu experimento.

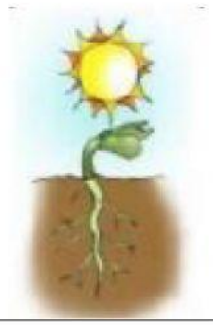	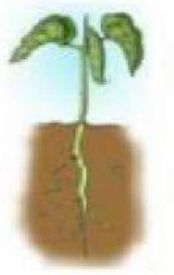	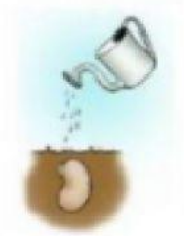	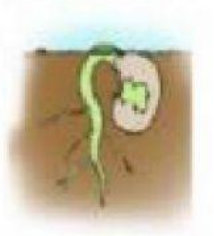

LIVEWORKSHEETS