Name:

Dime and Quarter Count

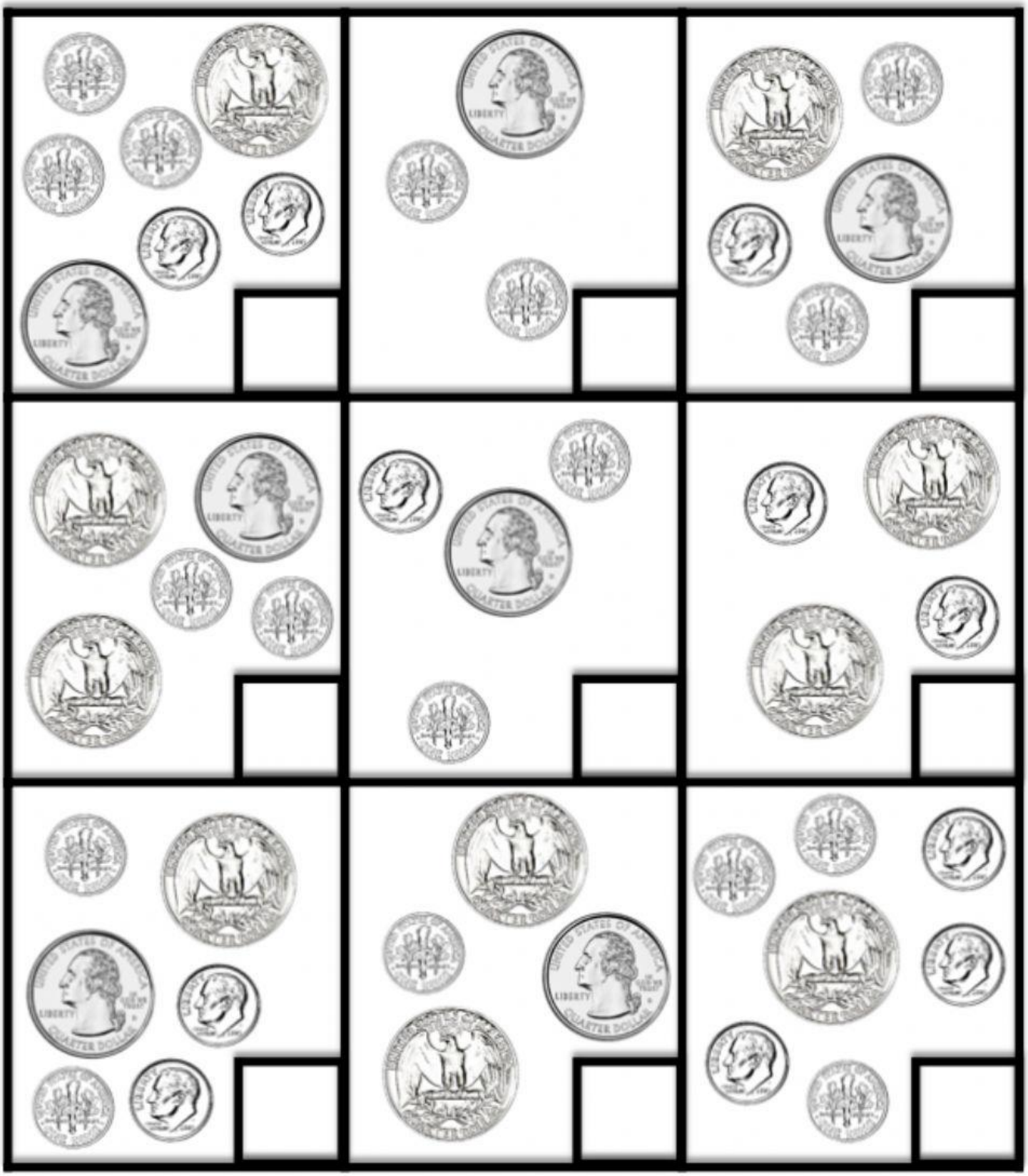

Find the value of the coins.