Name:

Nickel, Dime, and Quarter Count

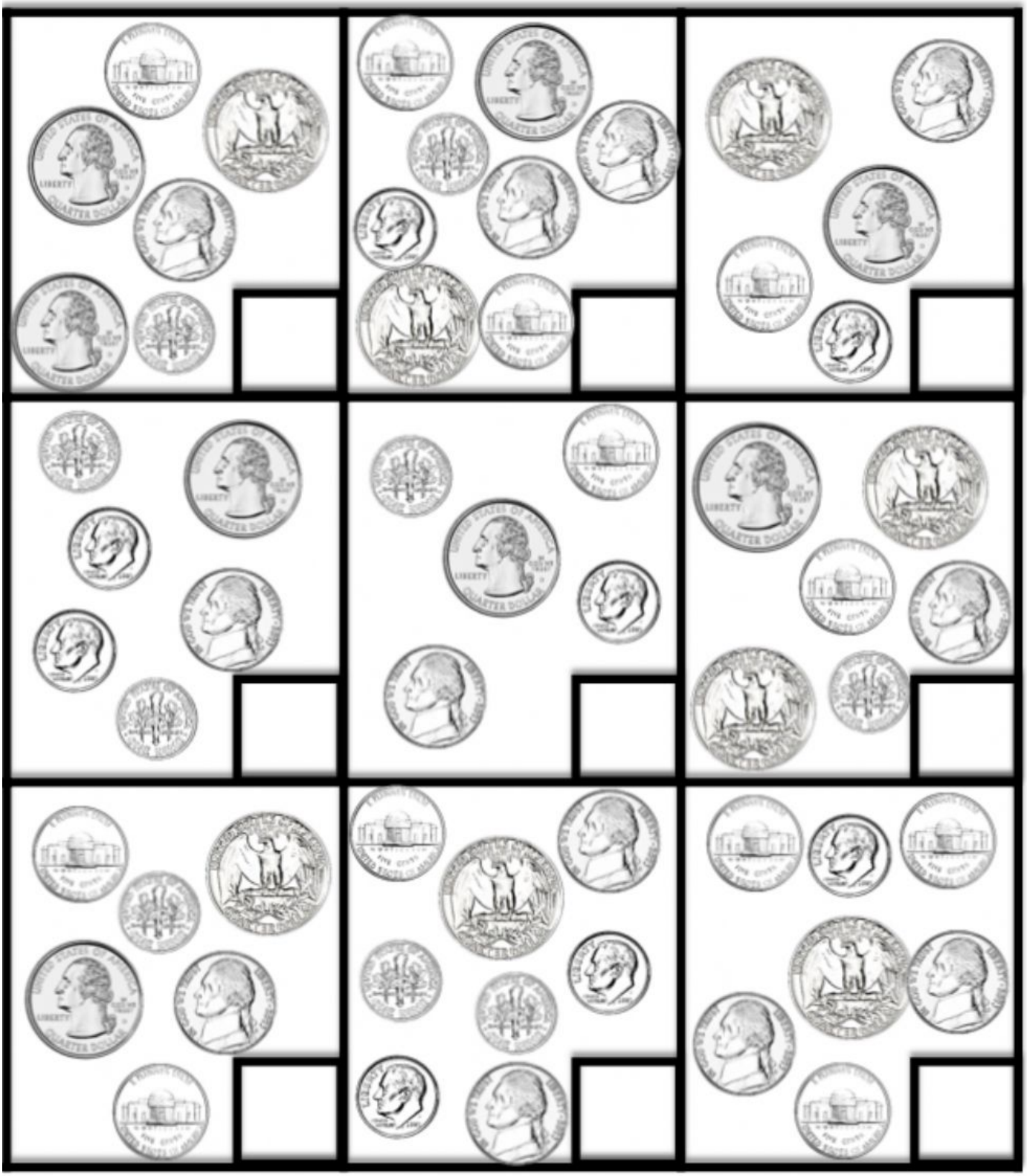

Find the value of the coins.