QUIZ NUMERACIÓN

Name: _____

1.

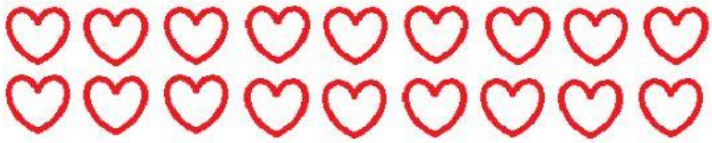

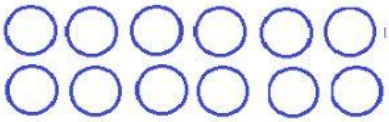

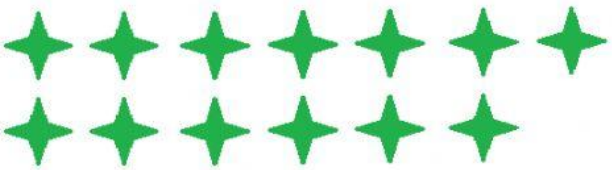

Cuenta la cantidad de elementos y escribe el número correc

2.

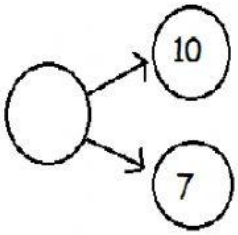

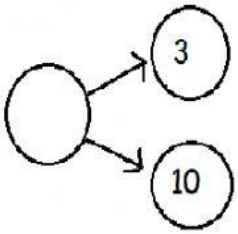

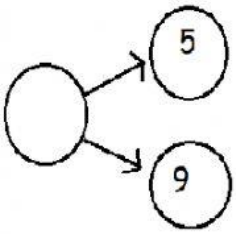

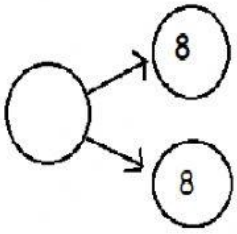

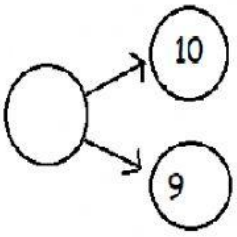

Escribe el número de la descomposición.

3.

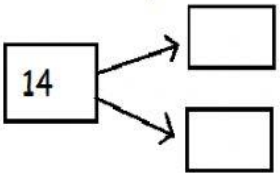

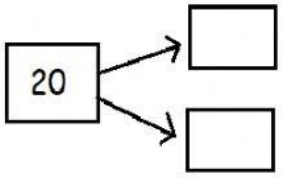

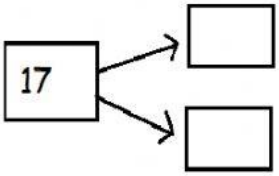

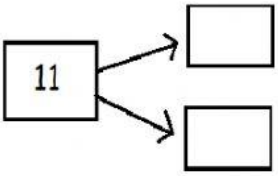

Descompone los siguientes números.

LIVEWORKSHEETS