Problema

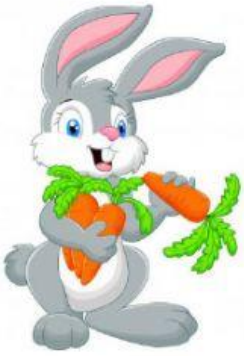

Había 7 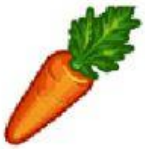 ,pero el conejito ha tomado

4 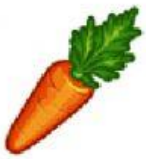 ¿Cuántas quedan?

Antes habia ☐

El conejito a tomado ☐ 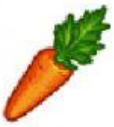

Quedan

más ☐ 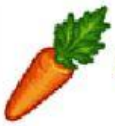 o menos ☐ 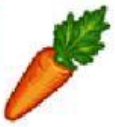

Elige la operación

sumar ☐ restar ☐

Habían _____ _ ☐ 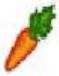

tomo _____ ☐ 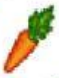

quedan ☐ 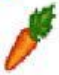

7 4 + - + - 7 4 3

LIVEWORKSHEETS