NOME:

DATA: TURMA:

SEPARANDO A COLEÇÃO

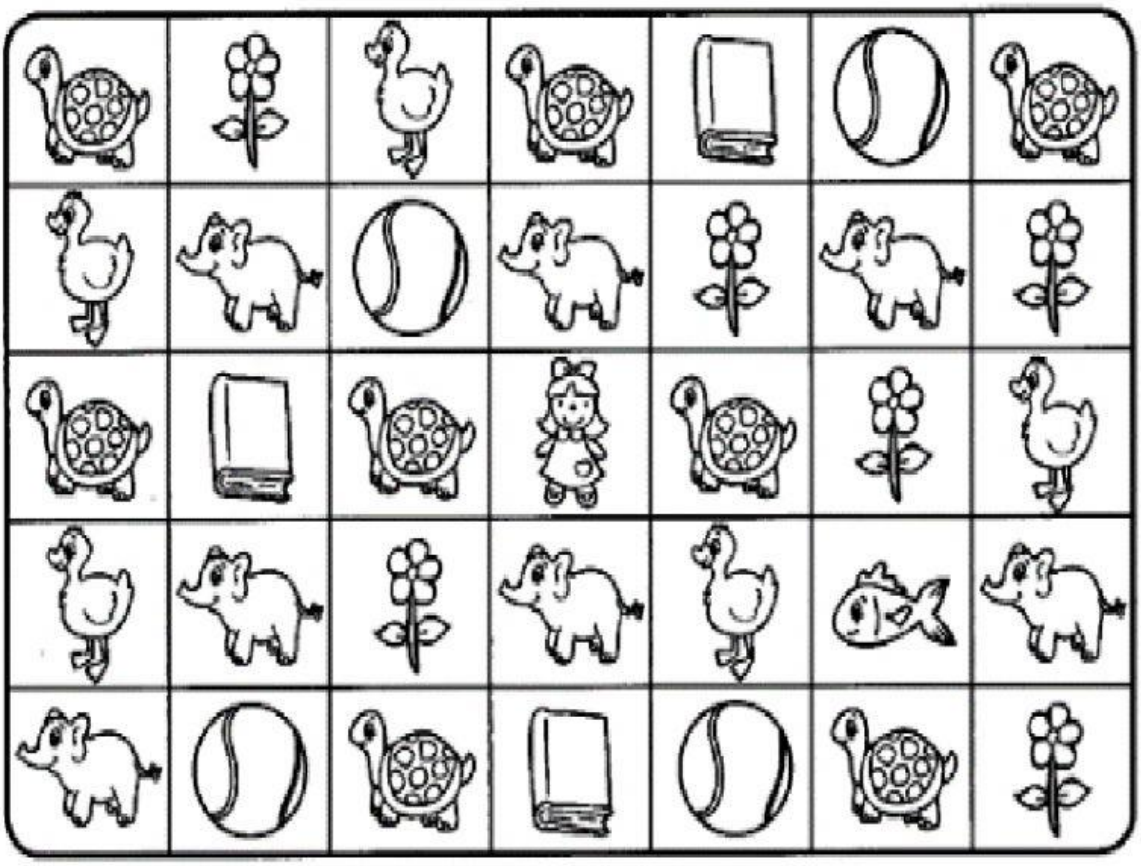

OBSERVE A COLEÇÃO DE FIGURINHAS DE PATRÍCIA E ESCREVA A QUANTIDADE DE CADA UMA NA TABELA ABAIXO:

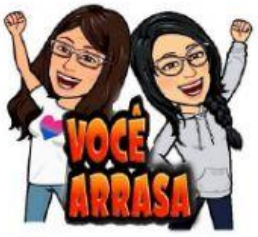

Prof. Suzana e Prof. Valéria

LIVEWORKSHEETS