14/04/2021 – 1º ANO - GRUPO 100% ON LINE

VERIFICAÇÃO DE APRENDIZAGEM DE MATEMÁTICA

Conteúdos: Relacionar números às suas respectivas quantidades e identificar o antes, o depois e o entre em uma sequência; Noções de grandeza (maior e menor); Adições simples através de ilustrações.

ESTUDANTE:

1 –

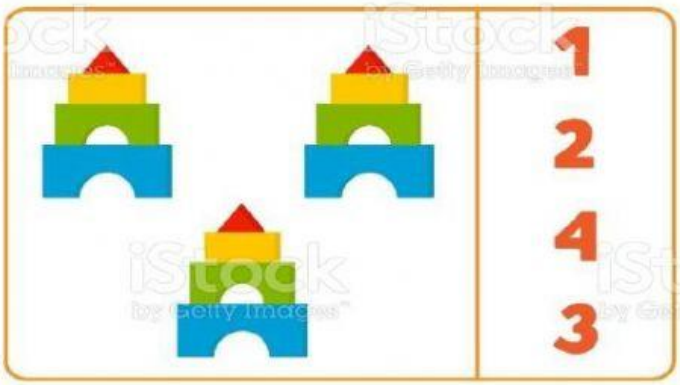

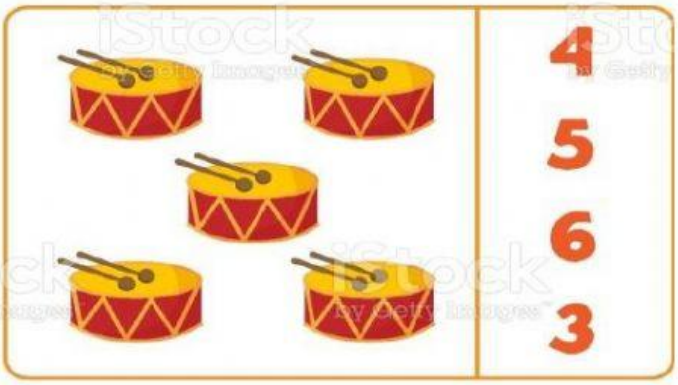

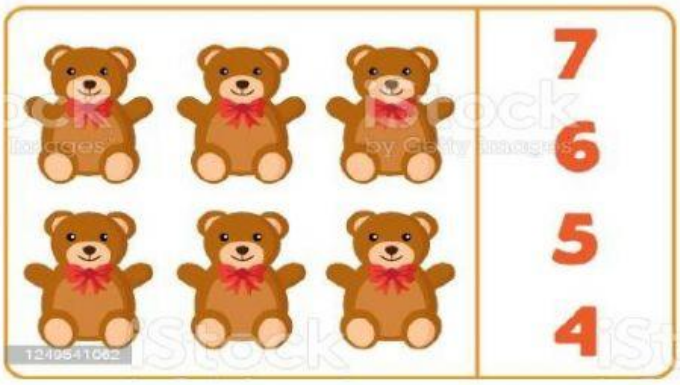

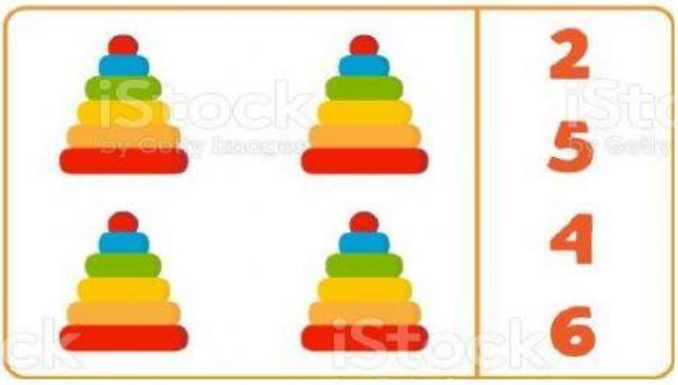

MARQUE A CAIXINHA COM O NÚMERO QUE REPRESENTA A QUANTIDADE DE ELEMENTOS DE CADA CONJUNTO.

2 –

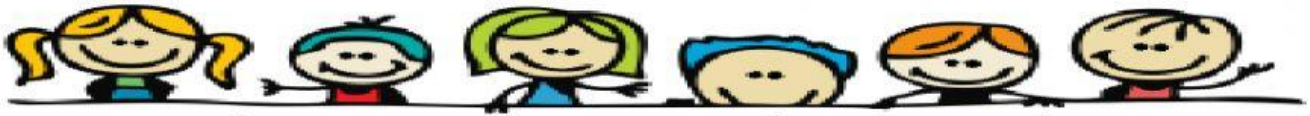

COMPLETE A SEQUÊNCIA NUMÉRICA.

1		3	4	
	7		9	

LIVEWORKSHEETS

3 –

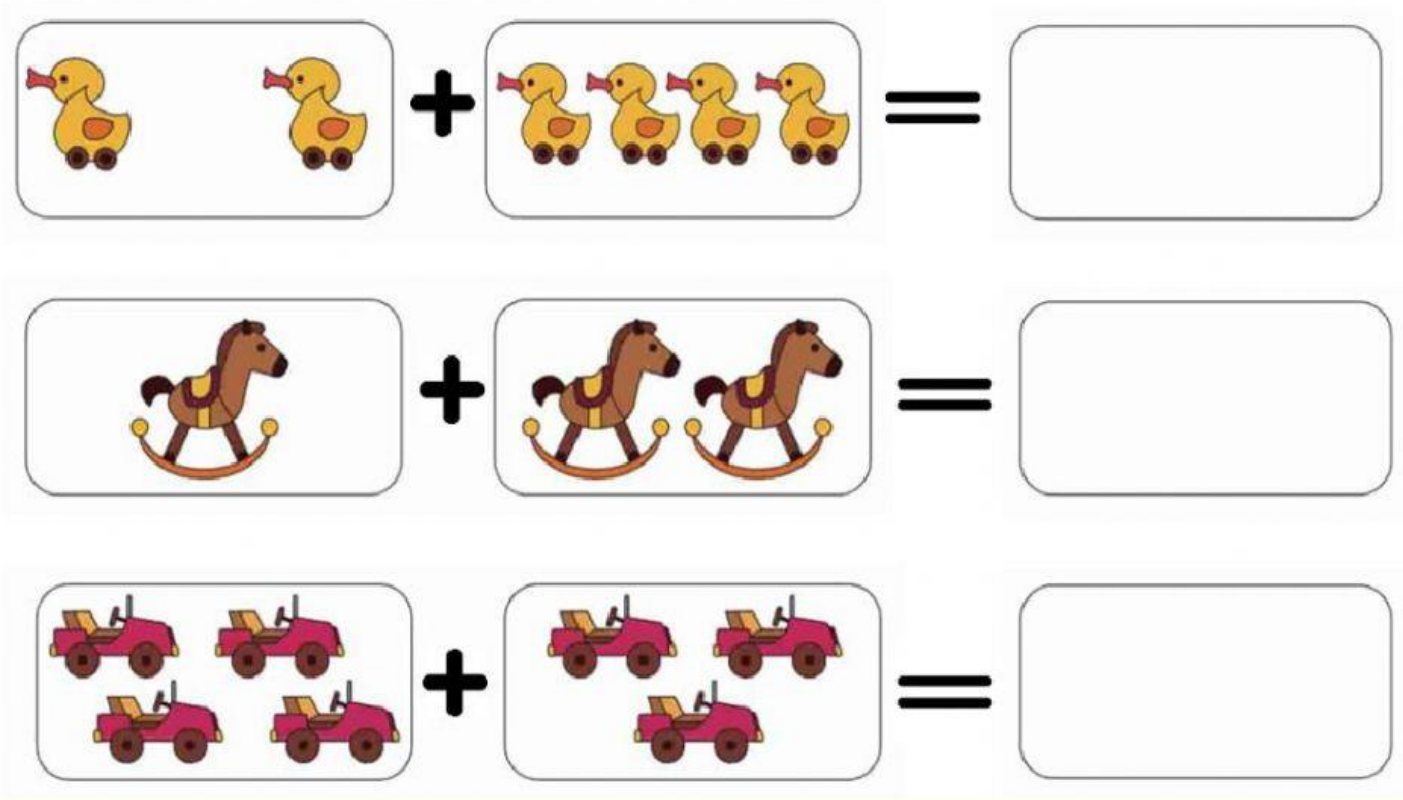

OBSERVE AS IMAGENS E RESOLVA AS ADIÇÕES.

4 –

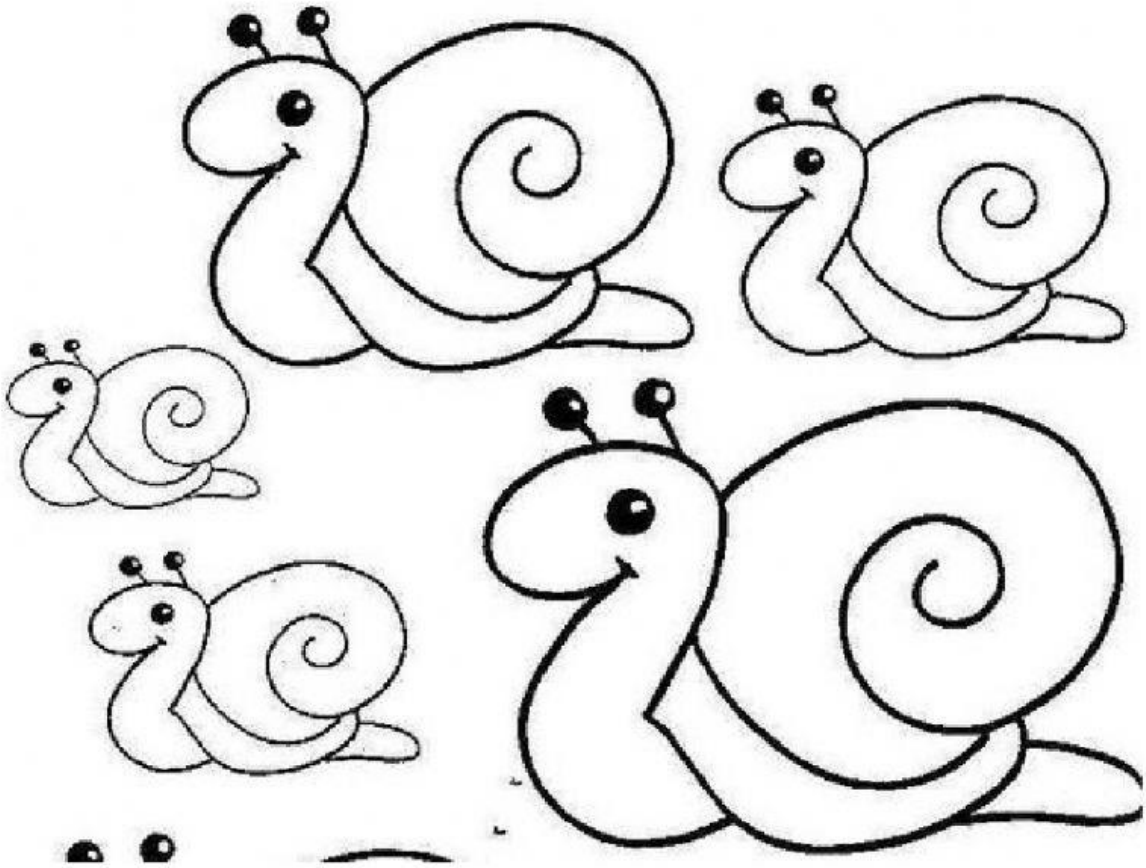

MARQUE A CAIXINHA DO CARACOL MAIOR.

LIVEWORKSHEETS

5 –

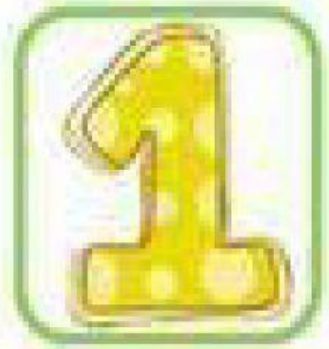

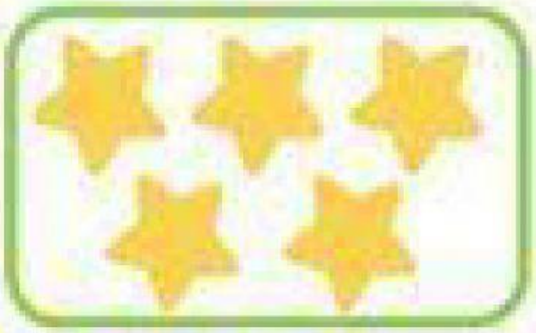

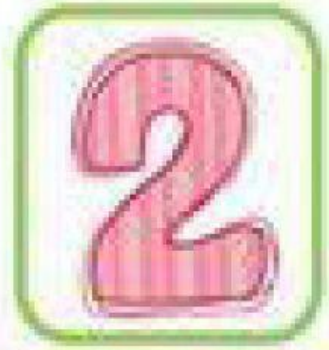

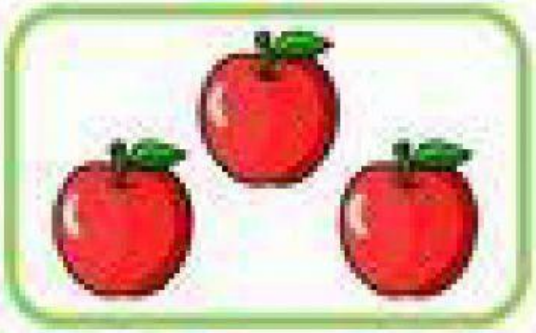

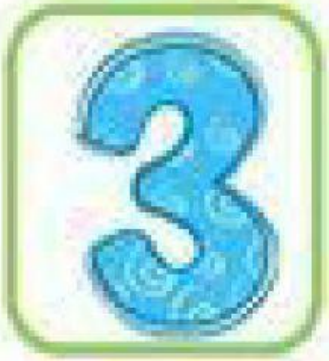

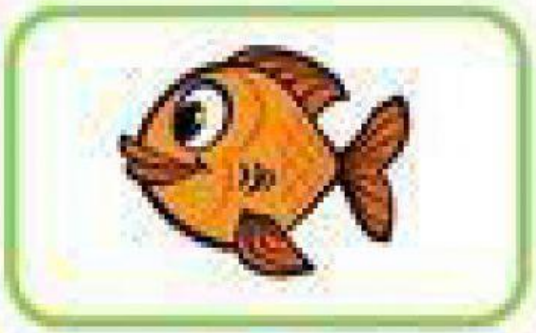

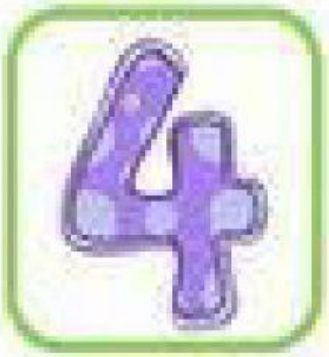

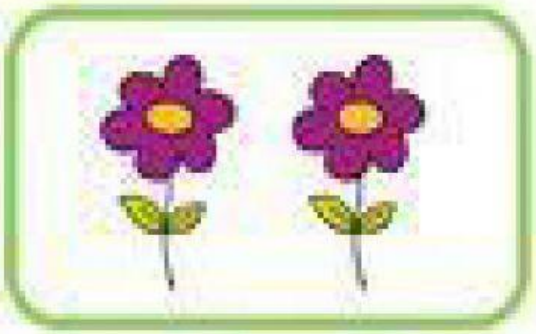

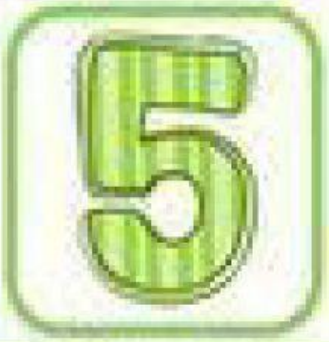

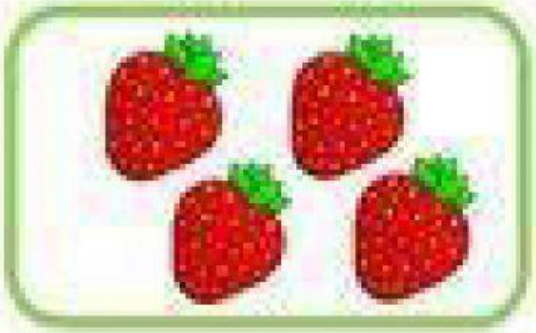

LIGUE OS NÚMEROS AS SUAS RESPECTIVAS QUANTIDADES.

LIVEWORKSHEETS

6 -

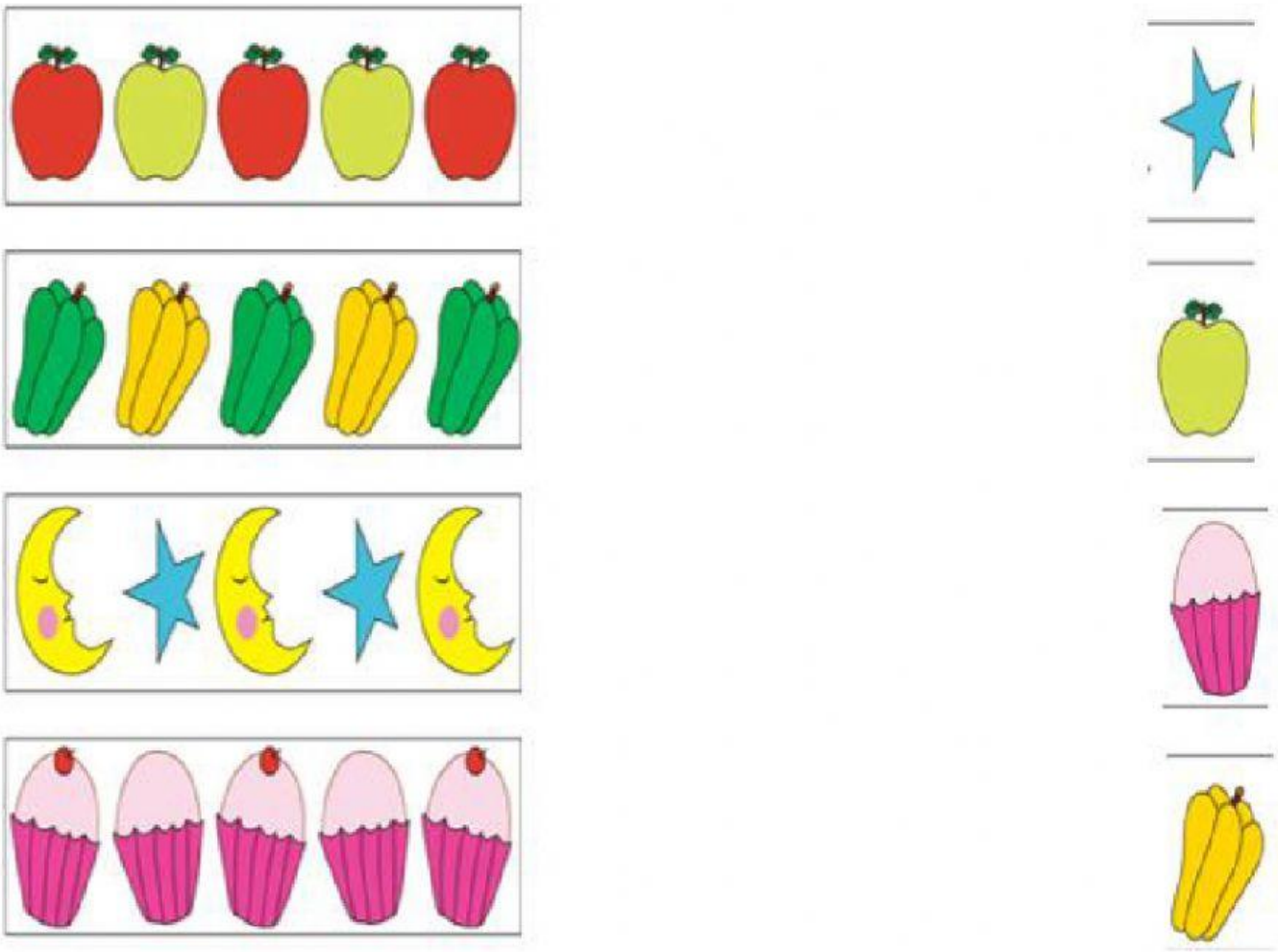

LIGUE ATÉ A PRÓXIMA FIGURA DA SEQUÊNCIA.

7 – CONTE E ESCREVA O NUMERAL QUE INDICA A QUANTIDADE DE DOCES DE CADA SACOLA.

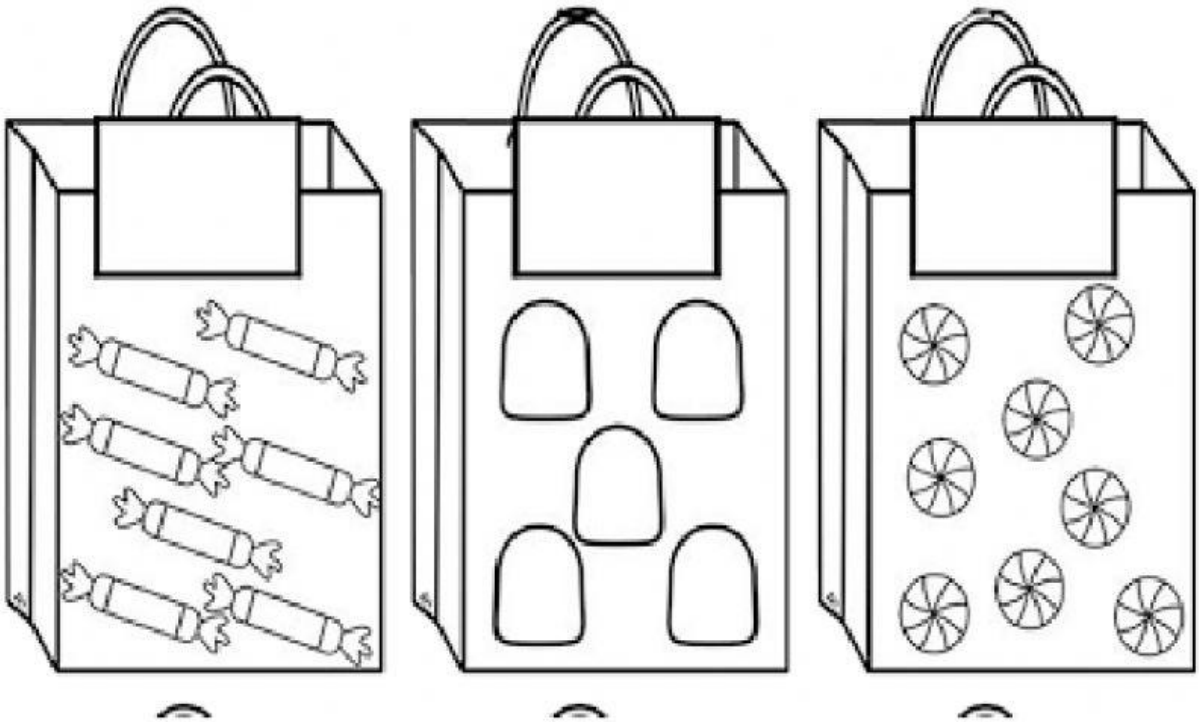

LIVEWORKSHEETS

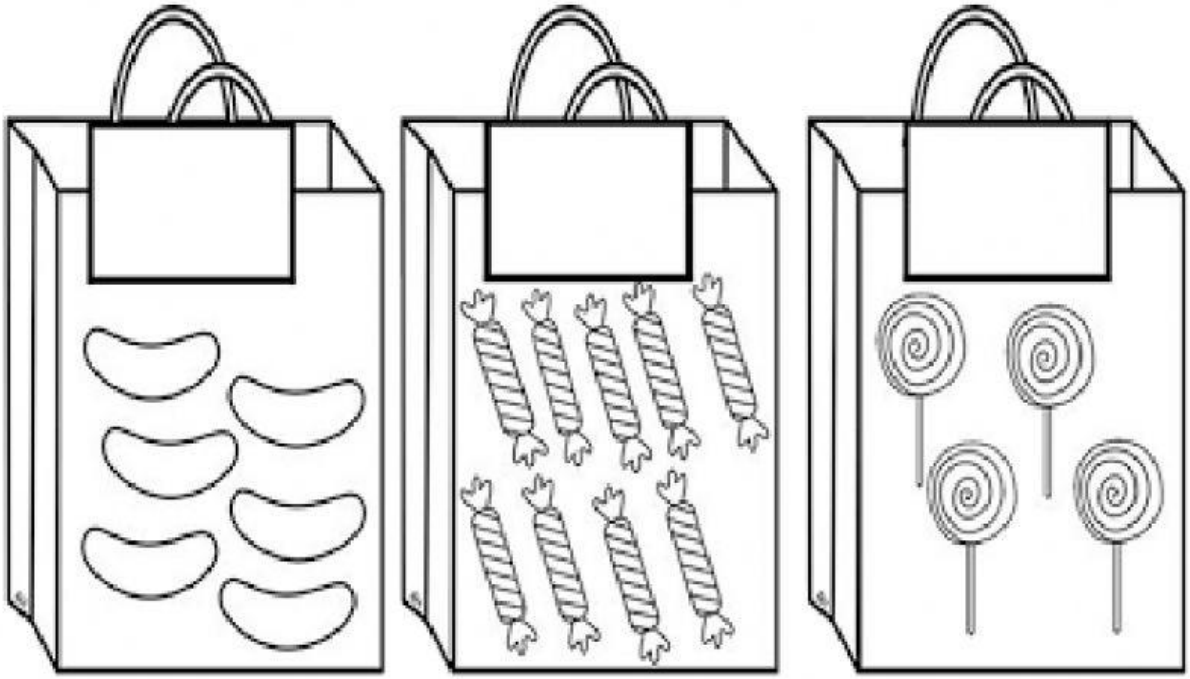

- Atividades elaboradas pelas professoras dos 1º anos da Escola Isolada Matilde Niehues Philippi.

- Imagens retiradas da Internet.

LIVEWORKSHEETS