ใบงานที่ 2 เรื่อง วิธีการแก้ปัญหา

1. พิจารณาภาพต่อไปนี้ และ ขีด ✓ ภาพที่มีความสัมพันธ์เหมือนกับภาพด้านซ้ายที่กำหนดให้

1) 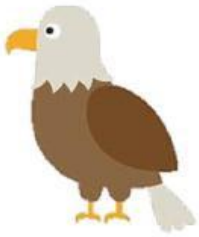	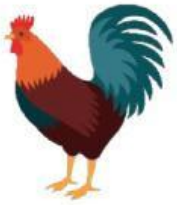 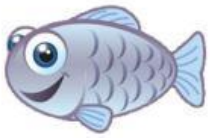 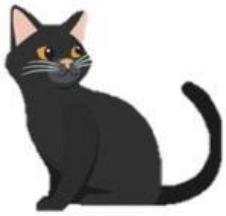
2) 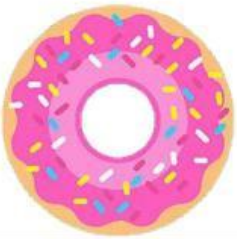	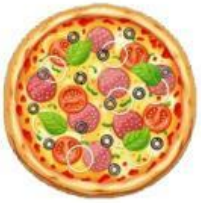 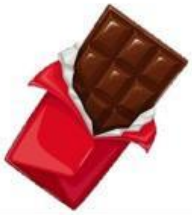 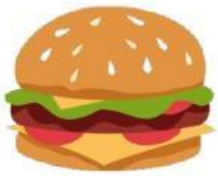
3) 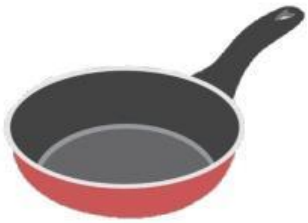	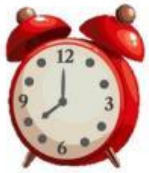 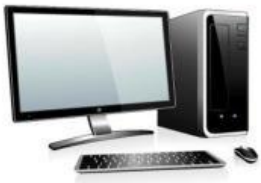 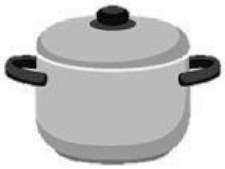
4) 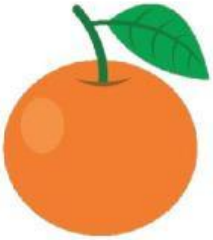	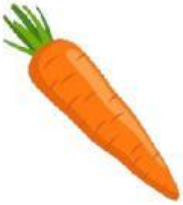 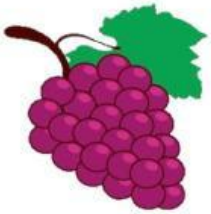 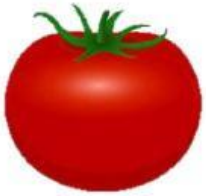

LIVEWORKSHEETS