LKPD
Tema Buah-buahan

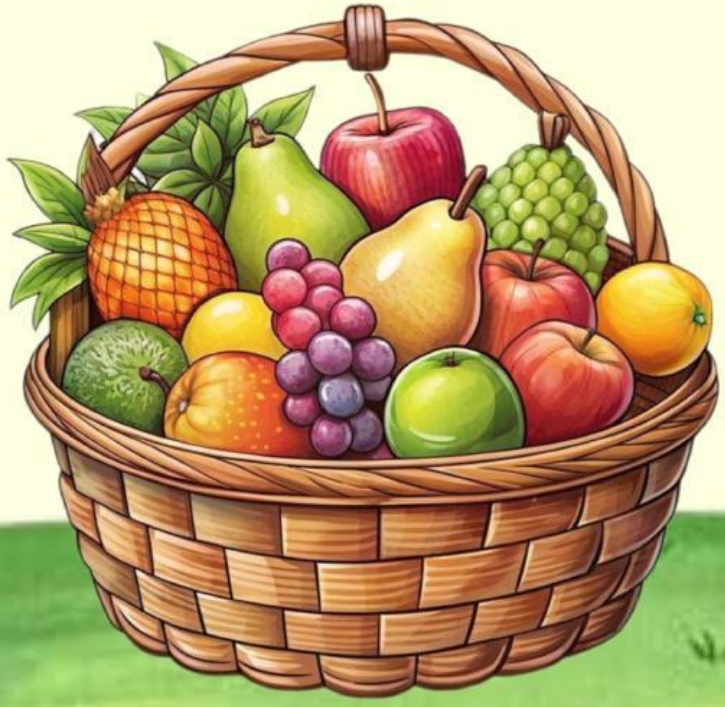

LIVEWORKSHEETS

NAMA : _____ KELAS : _____ TANGGAL : __/__/____

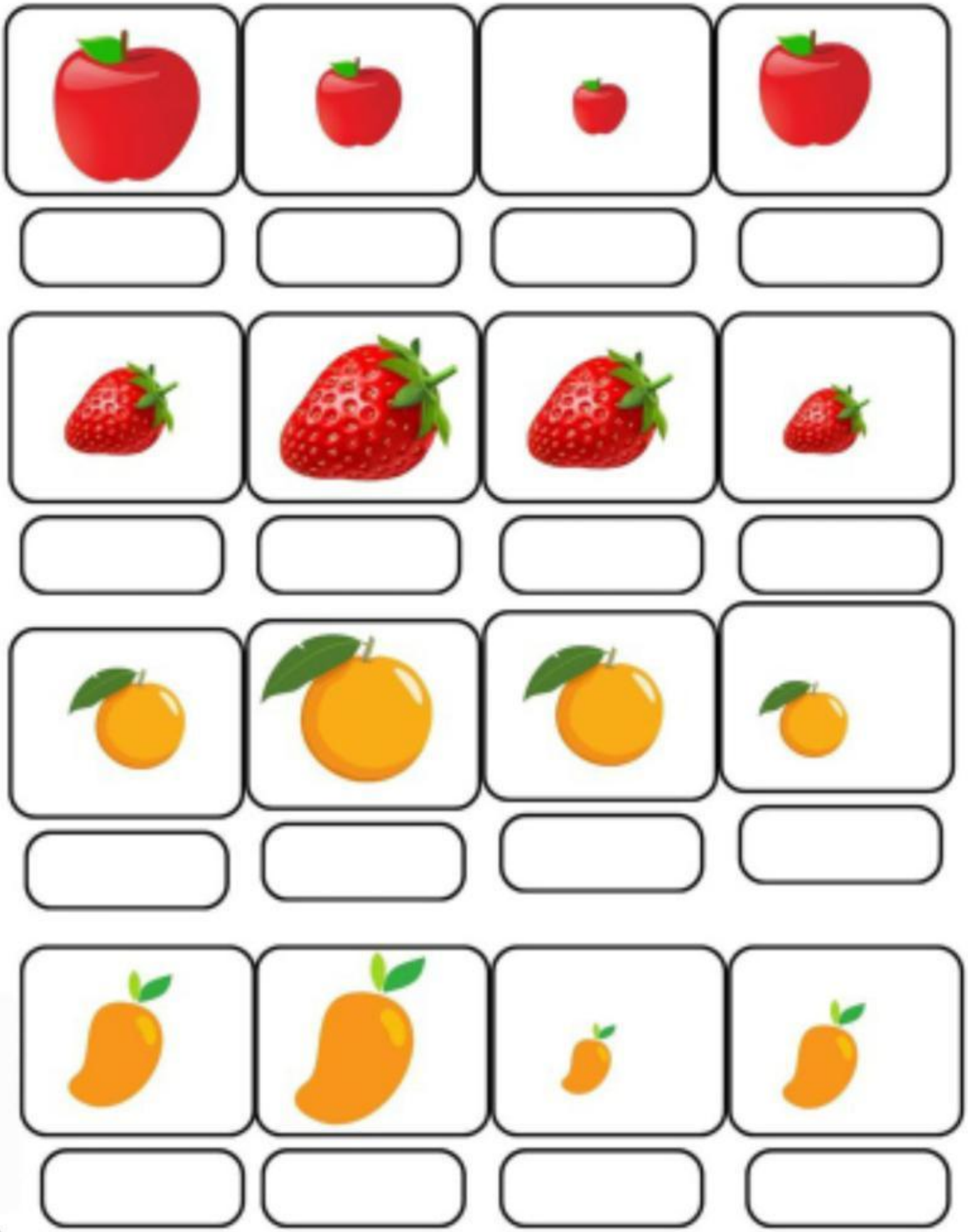

Urutkan dari yang kecil sampai besar
Tuliskan dengan angka I, 2, 3 , 4

LIVEWORKSHEETS

NAMA : _____ KELAS : _____ TANGGAL : __/__/____

Lembar Kerja
MENGHITUNG BUAH

Hitung berapa banyak setiap jenis buah di pohon, lalu tulis hasilnya di kotaknya ya!

1

2

3

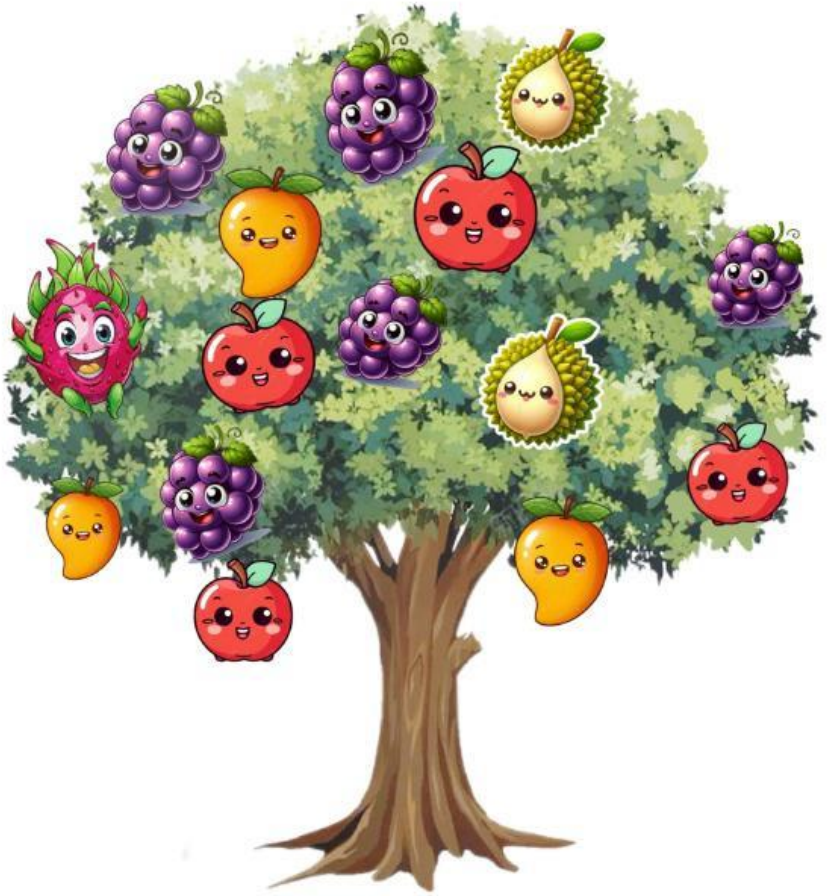

4

5

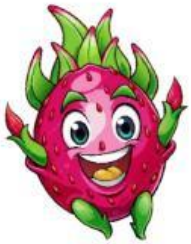

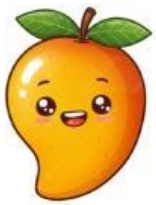

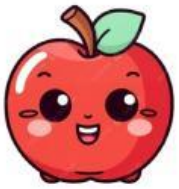

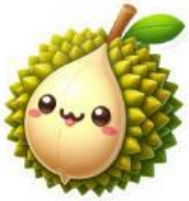

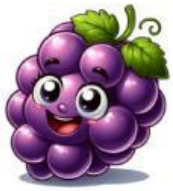

LIVEWORKSHEETS