1. Padankan jenis-jenis peta dengan gambar yang betul di bawah.

Peta topografi	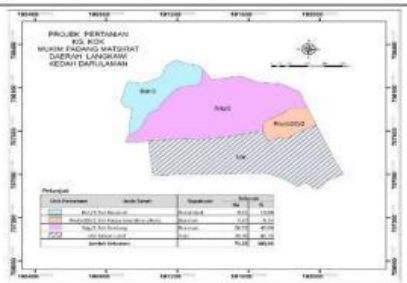
Peta kadestra	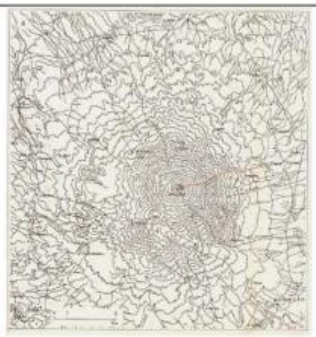
Peta siri tanah	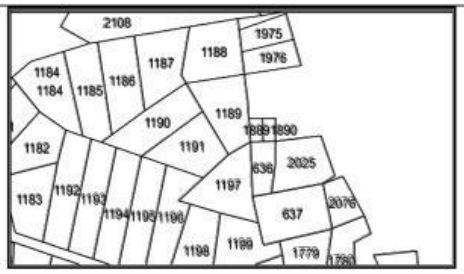

2. Lengkapkan nama jenis-jenis pelan berikut.

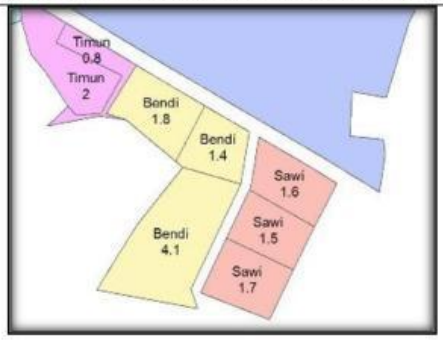	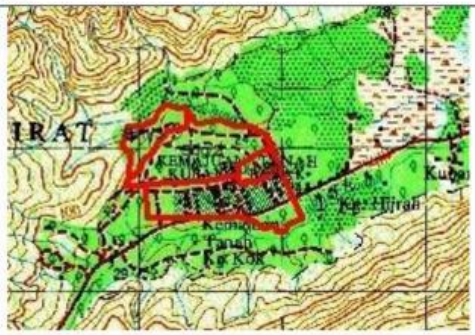
Pelan T__n__ __ __ n	Pelan L __ k __ __ __

LIVEWORKSHEETS