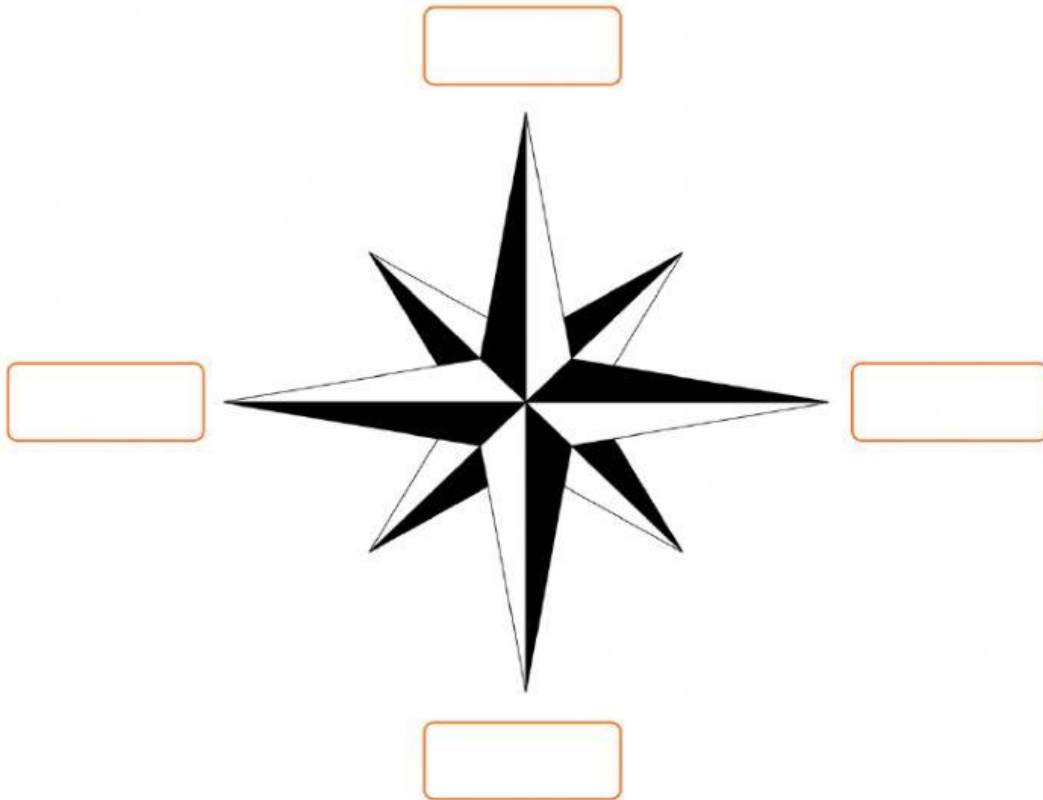


Orientamento e punti cardinali

- Scrivi i punti cardinali al posto giusto.



- Collega con delle linee i nomi che indicano gli stessi punti cardinali.

NORD

MEZZANOTTE

ORIENTE

SUD

LEVANTE

SETTENTRIONE

EST

MEZZOGIORNO

MERIDIONE

OVEST


PONENTE

OCCIDENTE


Orientamento e punti cardinali

- Completa con i punti cardinali mancanti.


NORD



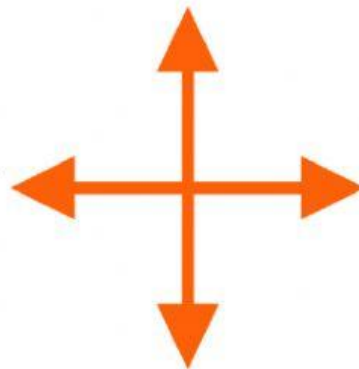
OVEST



SUD



EST



SUD



NORD

