LKPD

Ilmu Pengetahuan Alam

Siklus Makhluk Hidup

Metamorfosis

Nama: _____

Kelas: _____

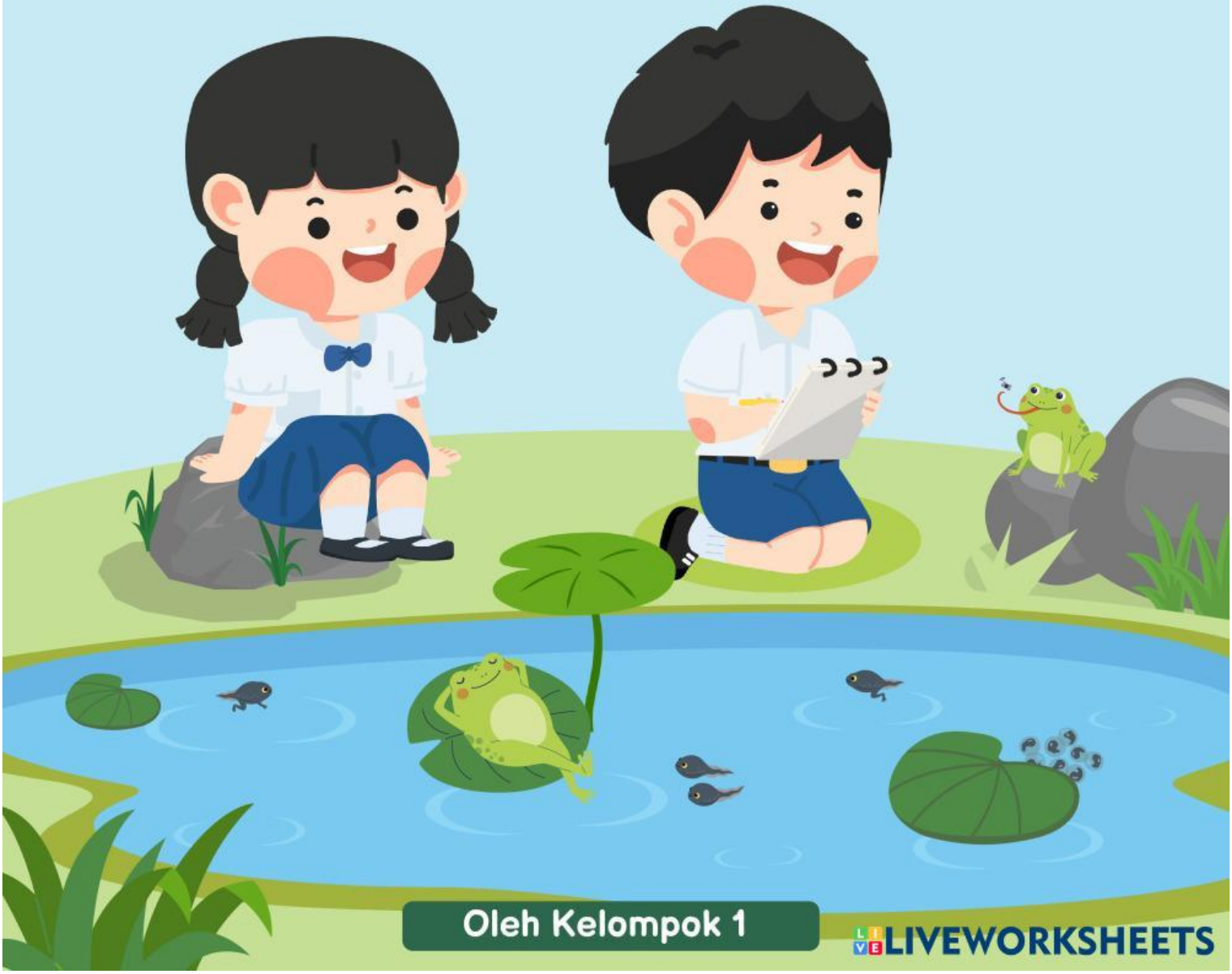

Oleh Kelompok 1

LIVEWORKSHEETS

Metamorfosis

Perubahan bentuk pada siklus hidup makhluk hidup.

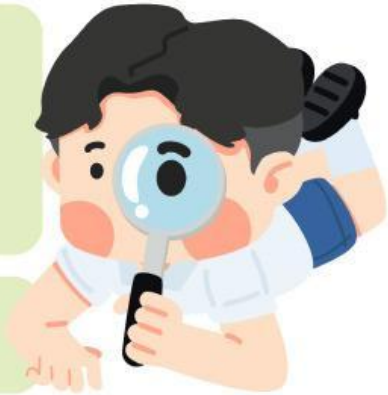

- Perhatikan gambar di bawah ini.
- Isilah titik-titik sesuai gambar.

Metamorfosis Sempurna

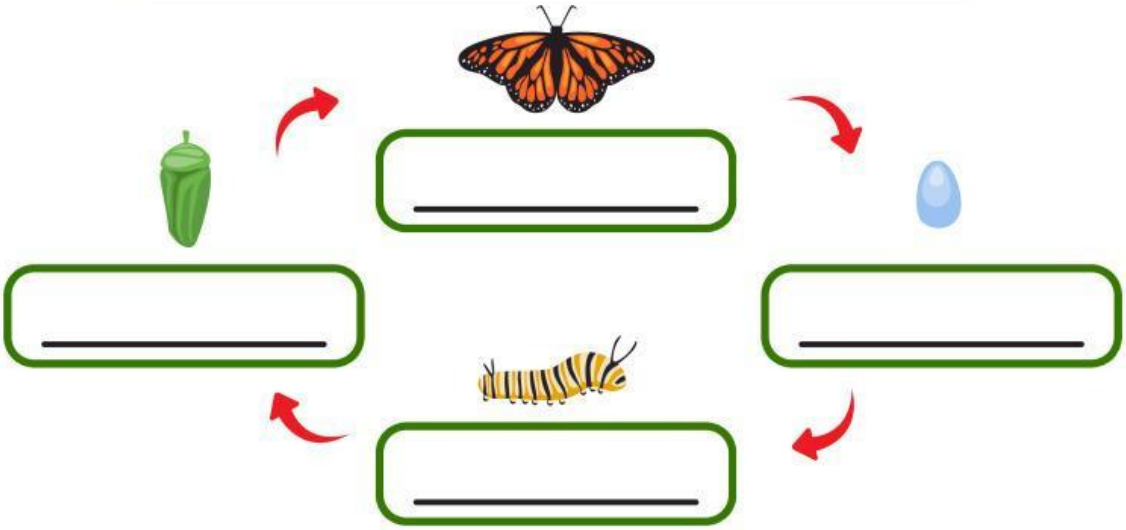

Metamorfosis Tidak Sempurna

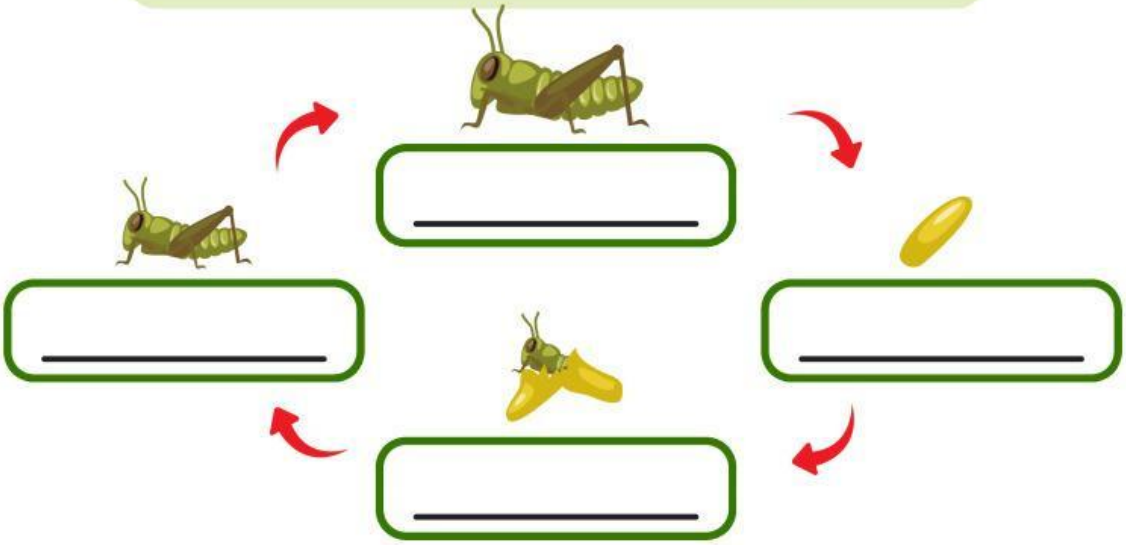

LIVEWORKSHEETS

METAMORFOSIS KUPU-KUPU

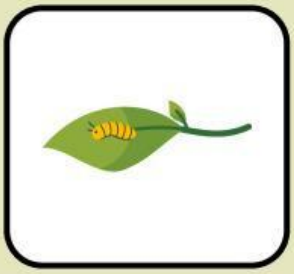

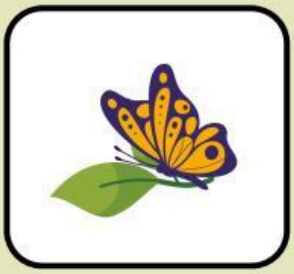

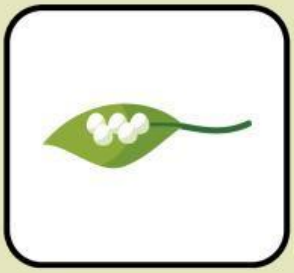

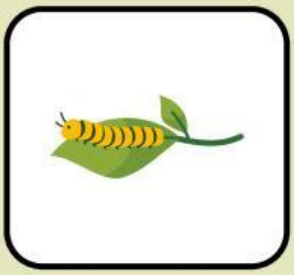

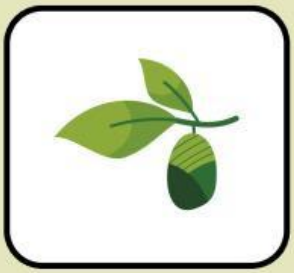

Hubungkan gambar metamorfosis kupu-kupu di bawah sesuai dengan urutannya!

1

2

3

4

5

LIVEWORKSHEETS

Metamorfosis

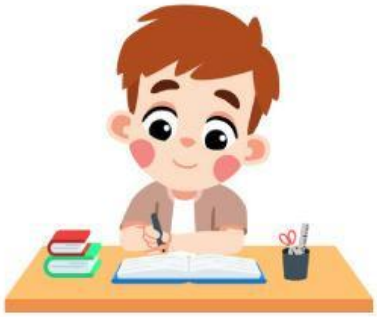

Berilah tanda centang (✓) pada kolom benar sesuai jenis metamorfosisnya!

Jenis Hewan	Metamorfosis Sempurna	Metamorfosis Tidak Sempurna
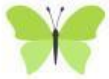		
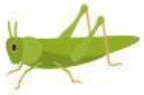		
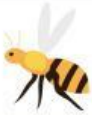		
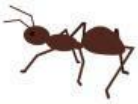		
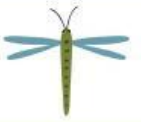		
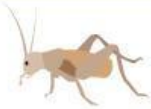		

LIVEWORKSHEETS

Metamorfosis

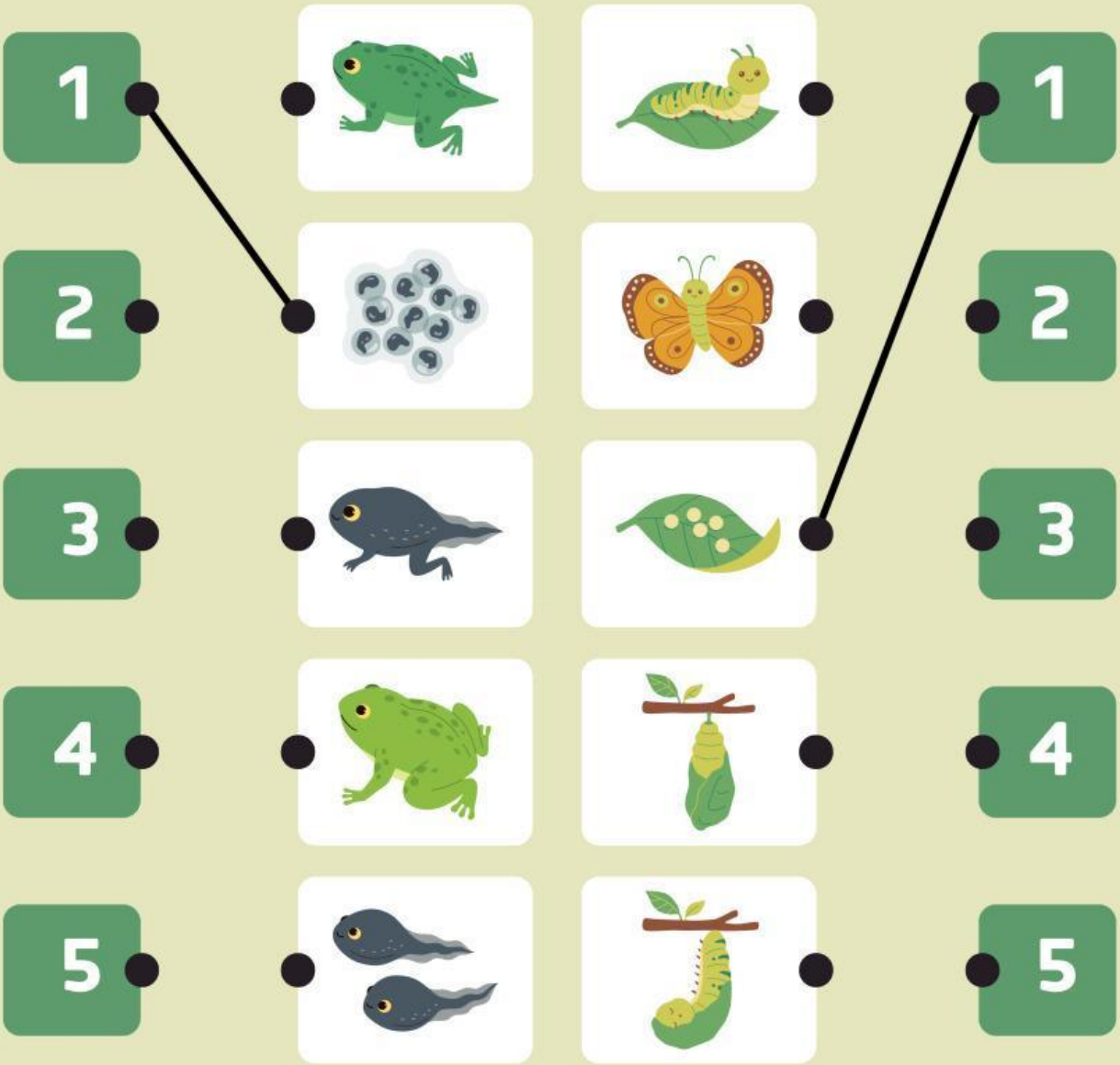

Hubungkan gambar di bawah ini sesuai dengan urutan siklus hidupnya!

LIVEWORKSHEETS