CONTINUAR Y PREDECIR SERIES

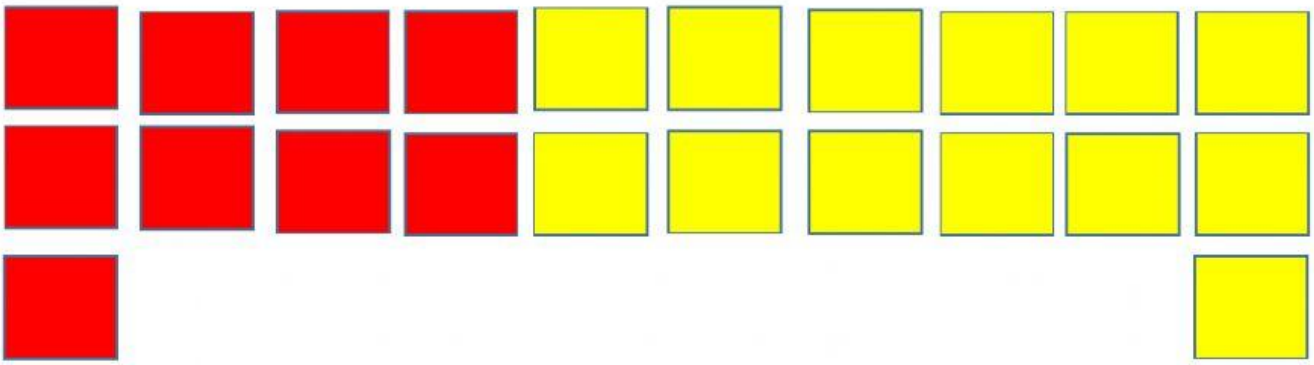

A)

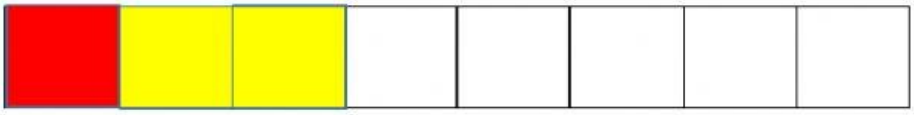

B)

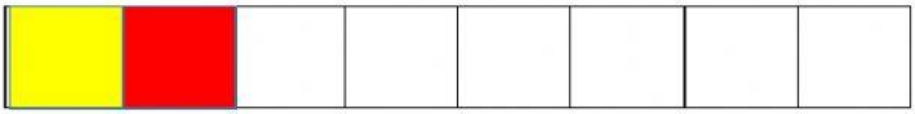

C)

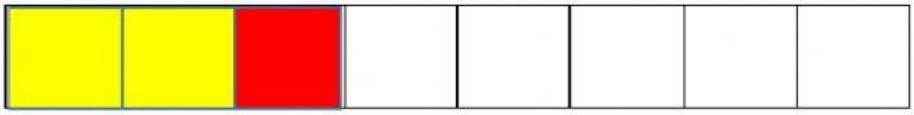

D)

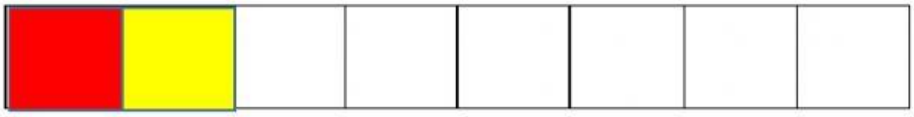

ESCRIBE UNA DIVISIÓN QUE SE CORRESPONDA CON EL DIBUJO

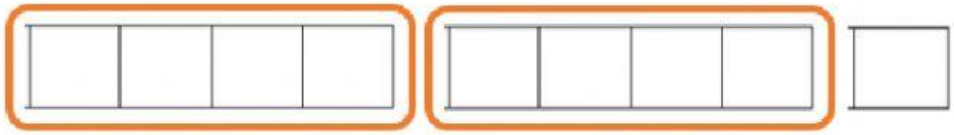

9 | 4

−

LIVEWORKSHEETS

10 | 3

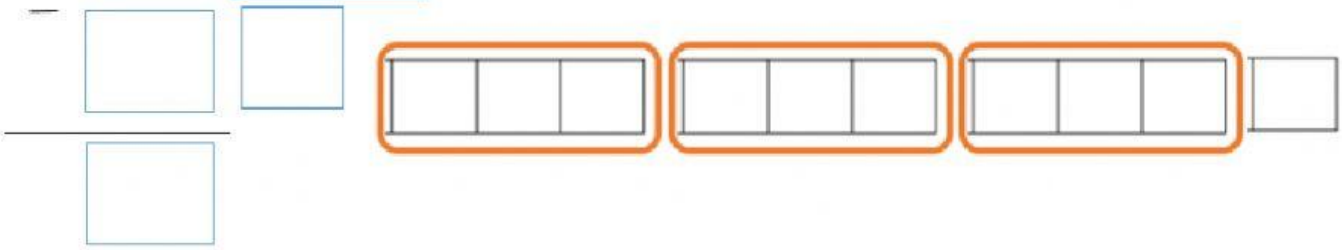

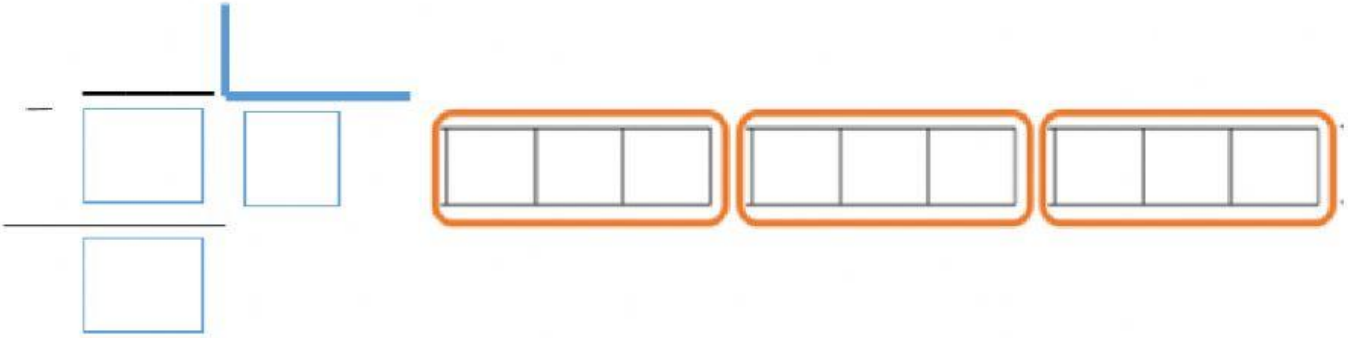

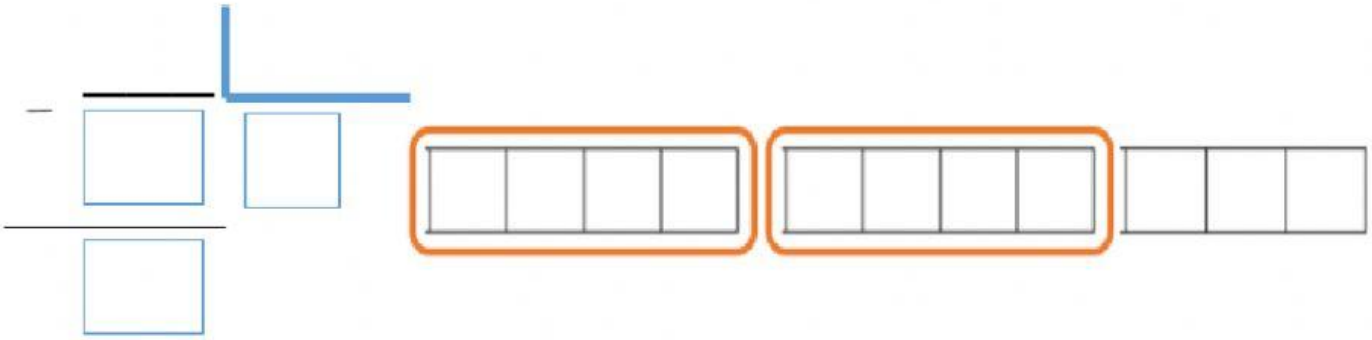

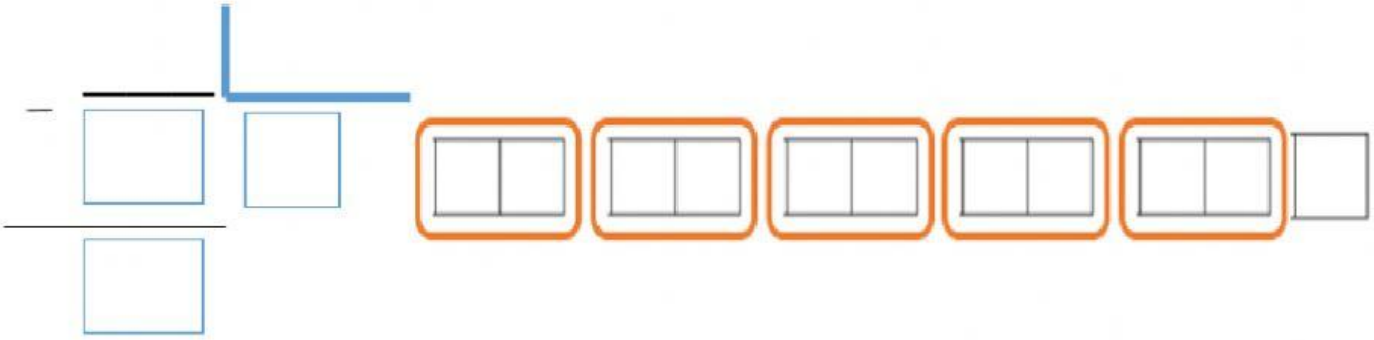

LIVEWORKSHEETS