LEMBAR KERJA PESERTA DIDIK

LKPD

MATEMATIKA

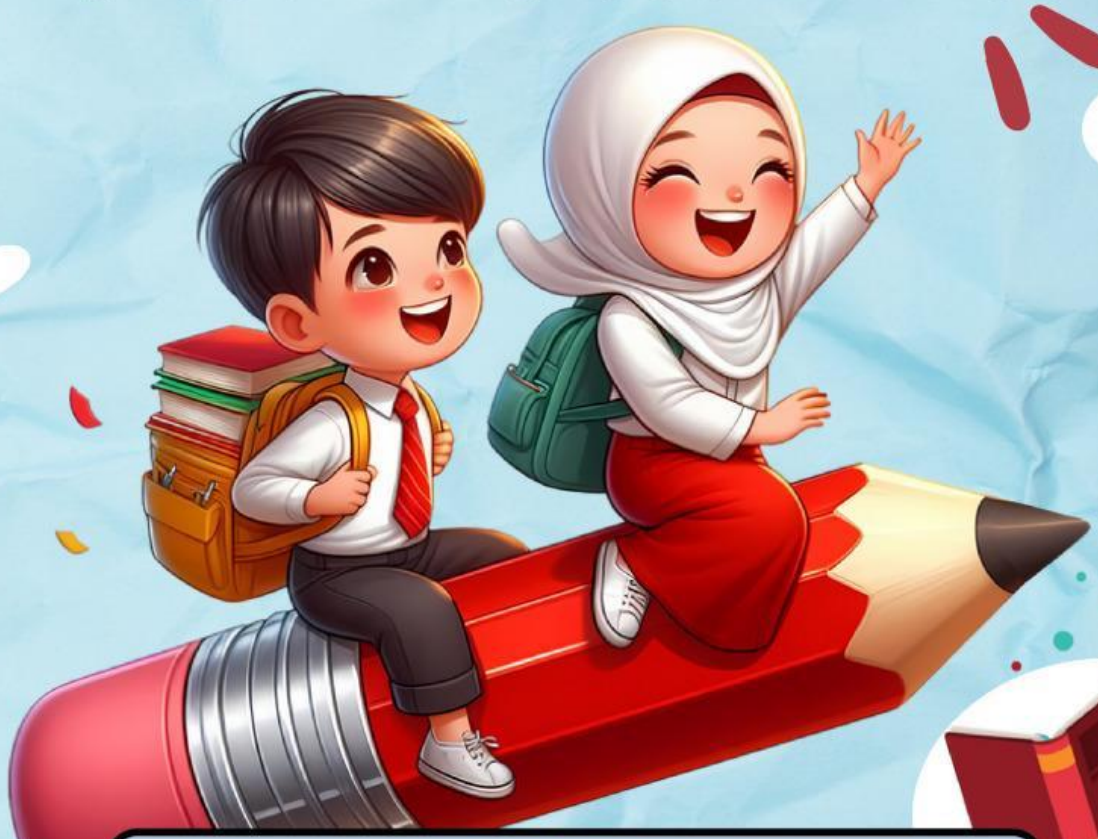

Nama : _____

Kelas : _____

Disusun oleh:

Nadia Putri

LIVEWORKSHEETS

Menghitung Bola

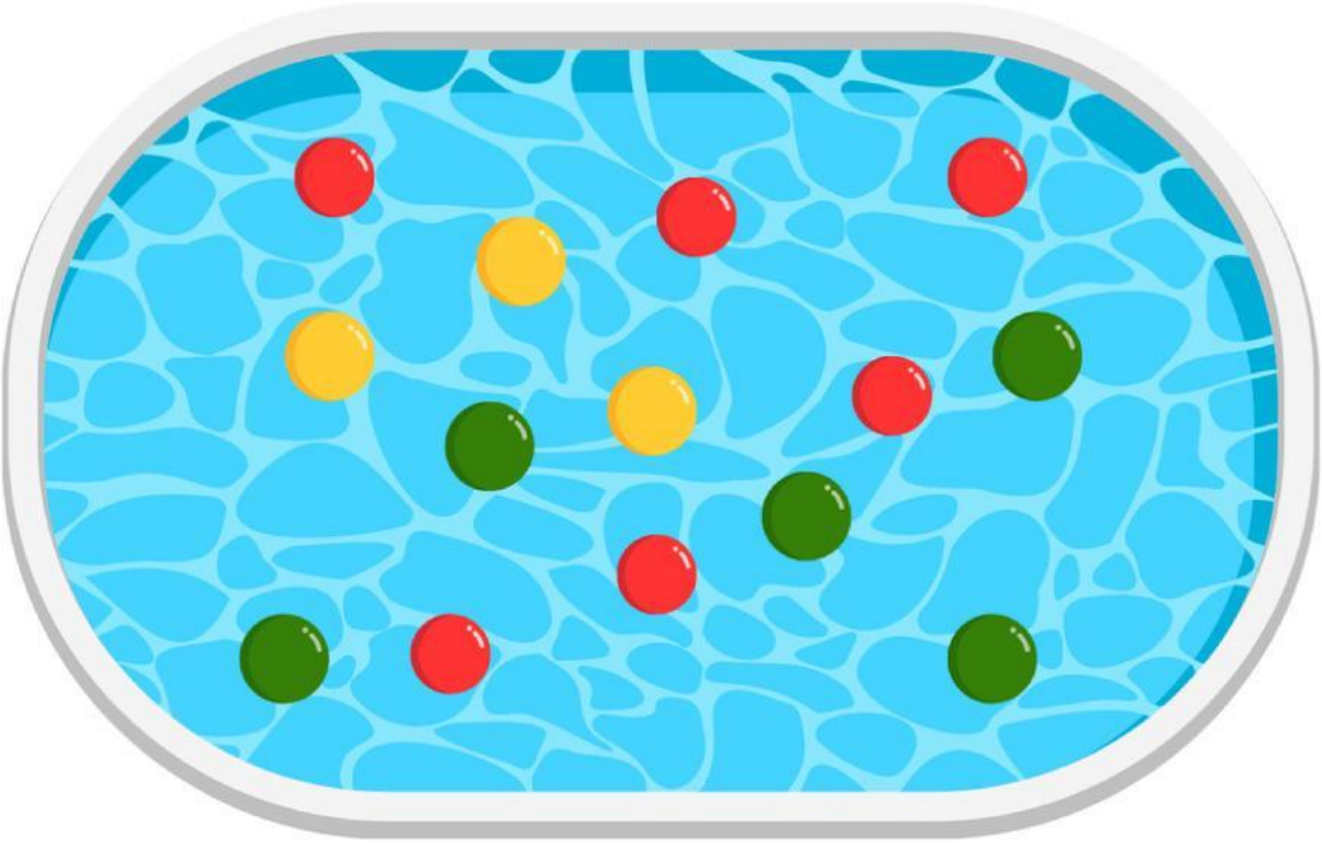

Hitunglah pernyataan sesuai dengan jumlah gambar!

Di rumah Desi ada kolam renang yang besar.
Di dalam kolam ada banyak sekali bola warna-warni.

Banyak bola hijau ada ..... buah.

Banyak bola kuning ada ..... buah.

Banyak bola merah ada ..... buah.

LIVEWORKSHEETS

Menghitung Anggota Tubuh

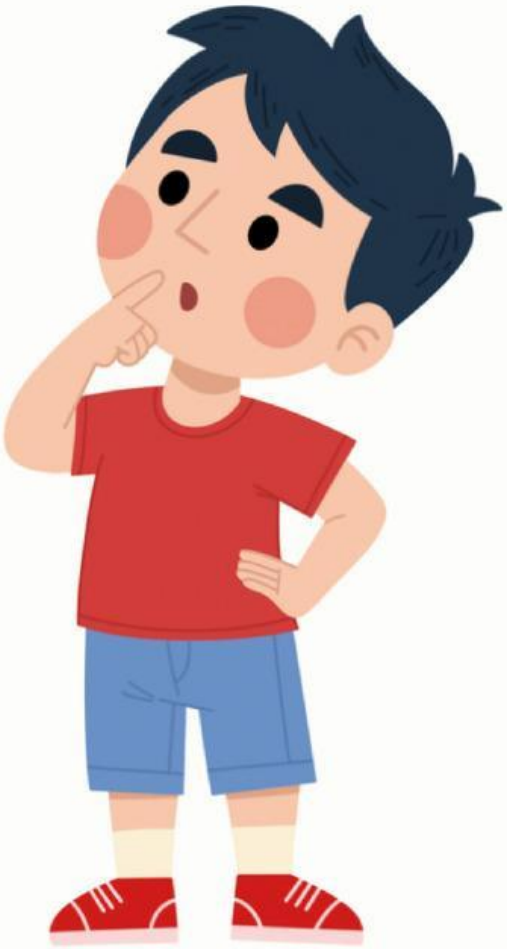

Amati gambar berikut ini dan hitunglah banyaknya anggota tubuh!

Anggota Tubuh	Banyaknya
Kepala	
Mata	
Hidung	
Telinga	
Tangan	
Perut	
Kaki	

LIVEWORKSHEETS

Menulis Angka 1-10

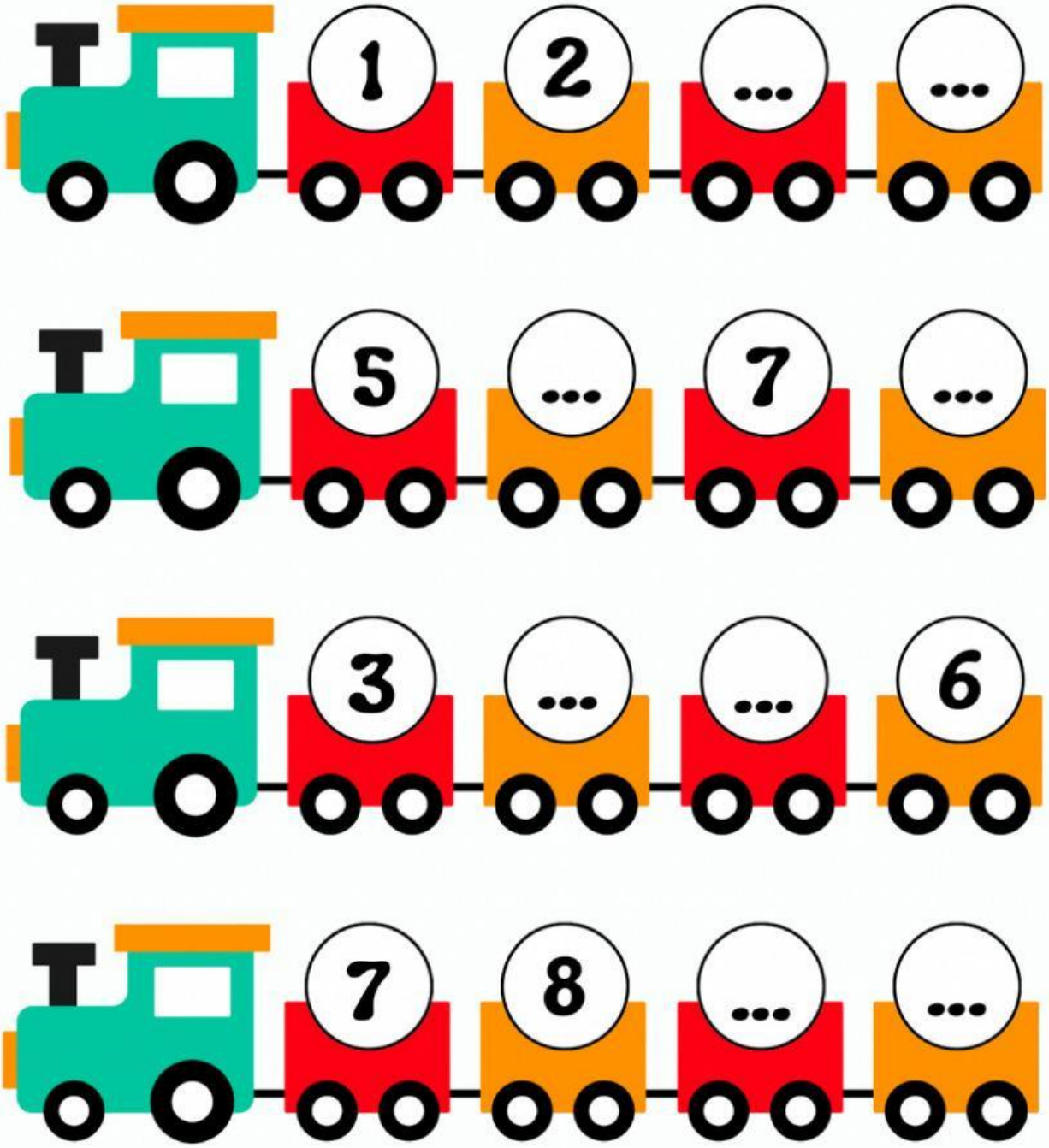

Tulislah urutan angka yang hilang pada tiap kereta!

LIVEWORKSHEETS

Ayo Berhitung!

Hitunglah hasil dari operasi penjumlahan
dan isikan di kotak yang disediakan!

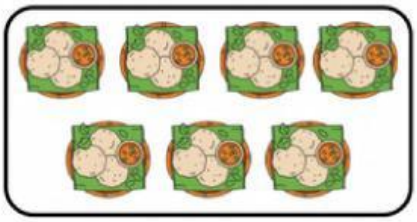 + 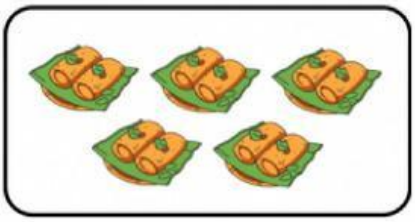 = ----------

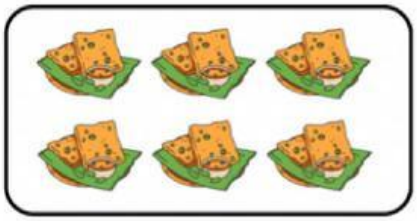 + 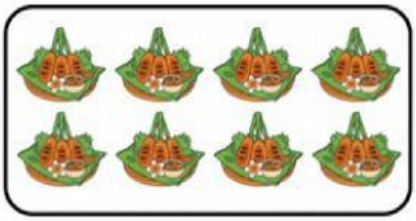 = ----------

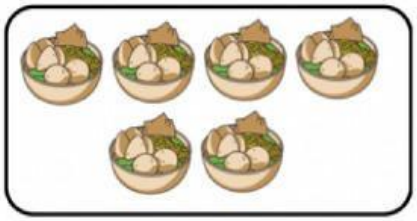 + 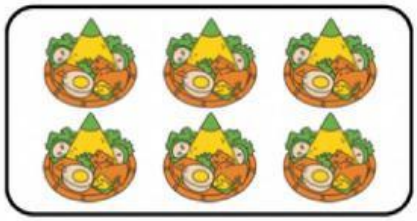 = ----------

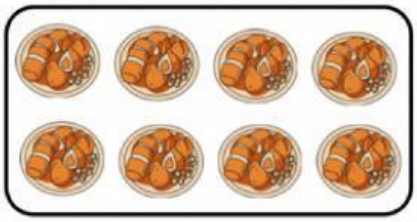 + 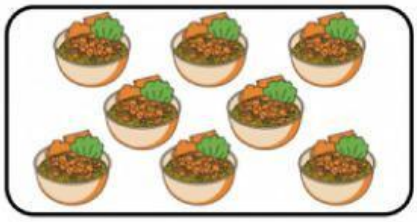 = ----------

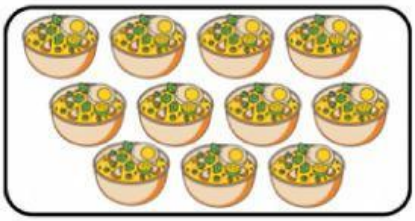 + 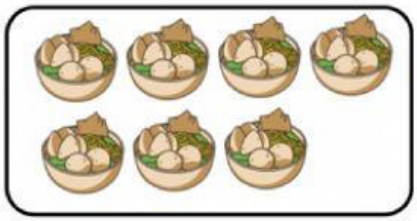 = ----------

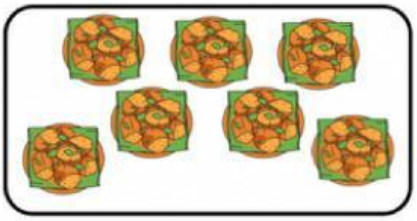 + 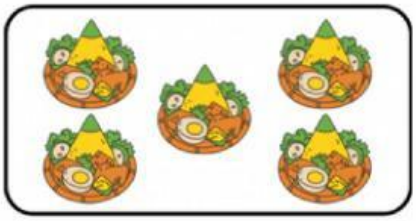 = ----------

LIVEWORKSHEETS