Lembar Kerja Peserta Didik

LKPD

CIRI DAN SIFAT BANGUN DATAR

Nama : ----------

Kelas : ----------

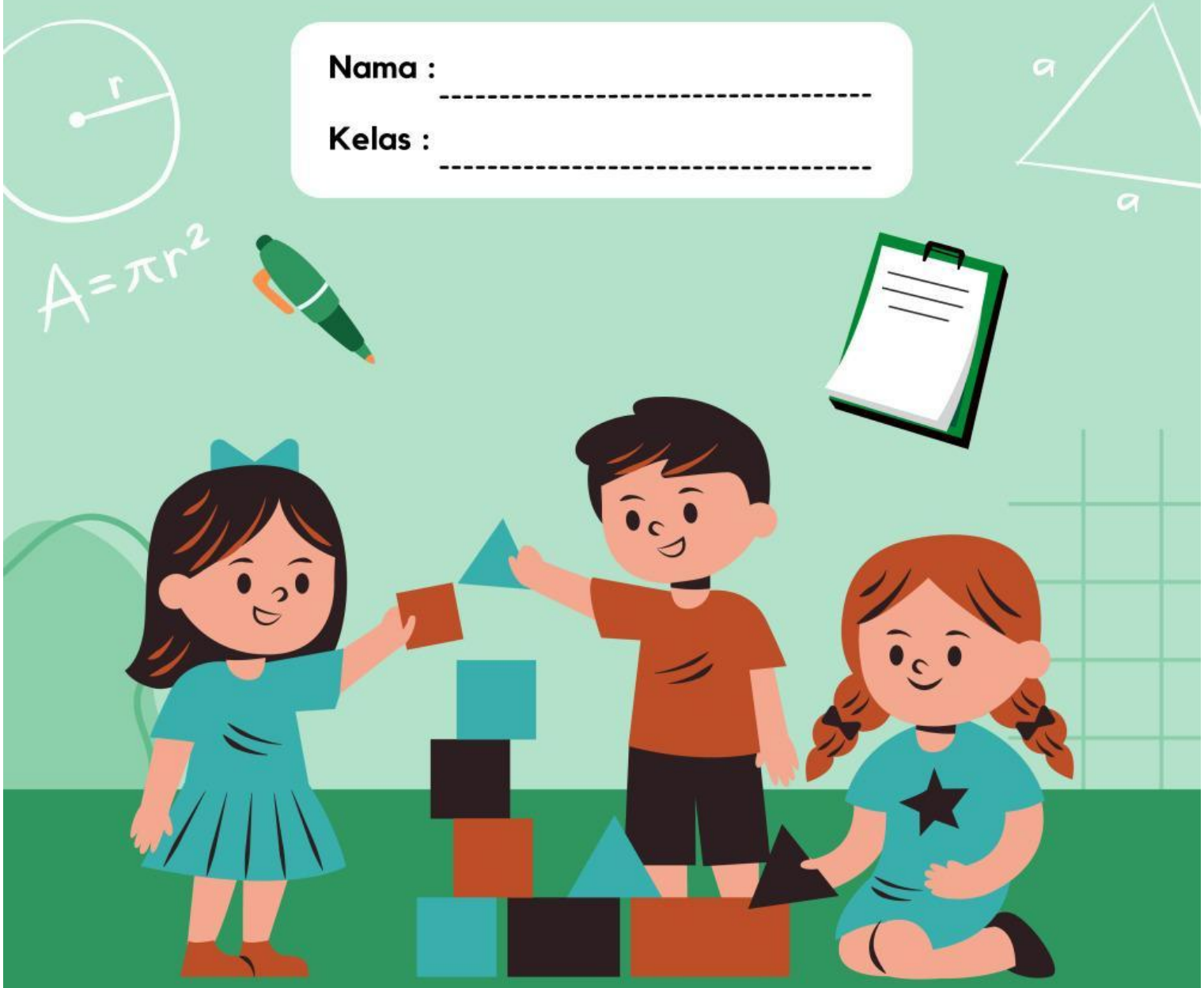

LIVEWORKSHEETS

Mencari Segitiga

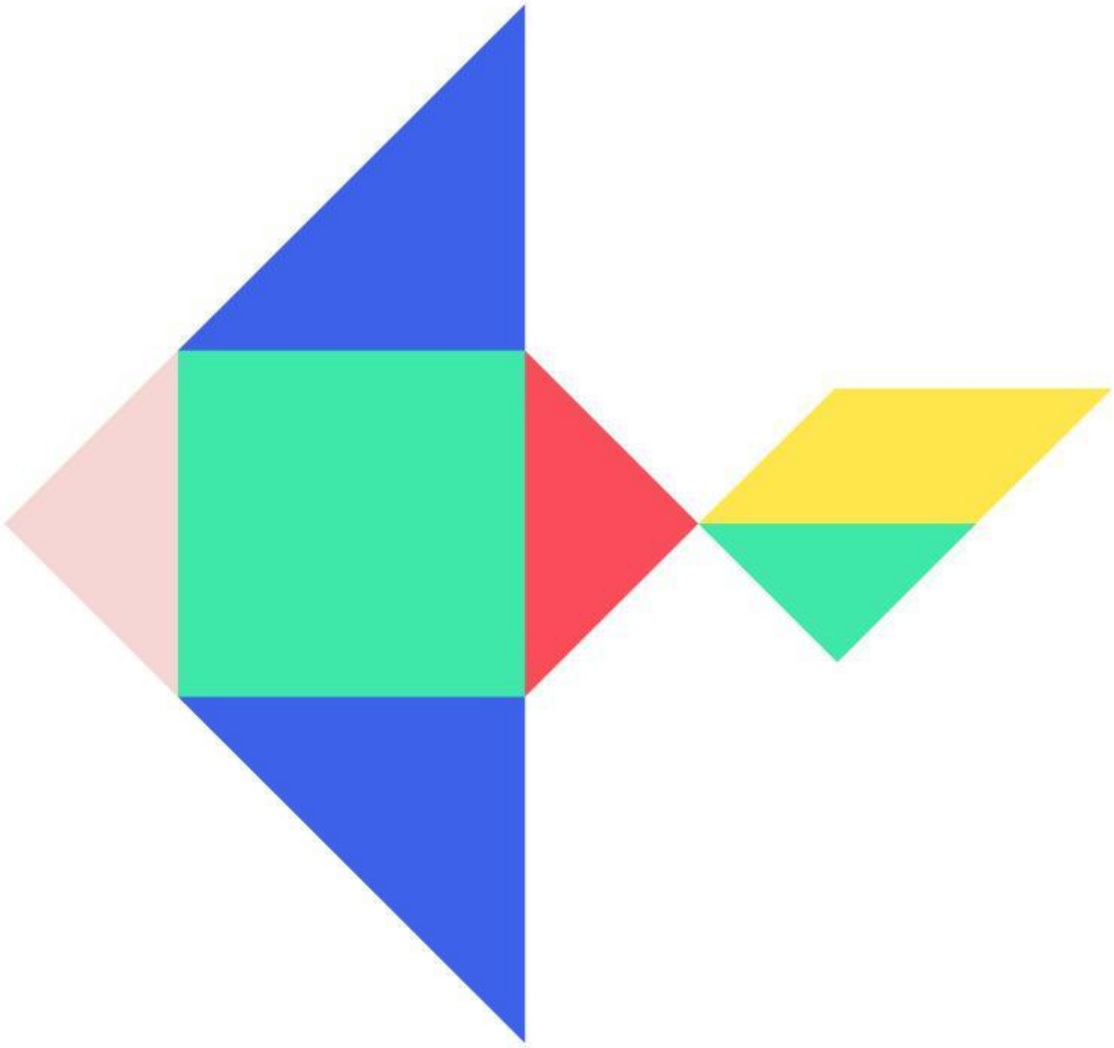

Temukan dan tulis jumlah seluruh segitiga yang ada pada gambar berikut!

Jumlah segitiga adalah _____ buah.

LIVEWORKSHEETS

MENGENAL BANGUN DATAR

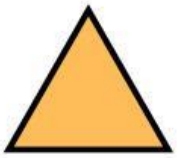

segitiga

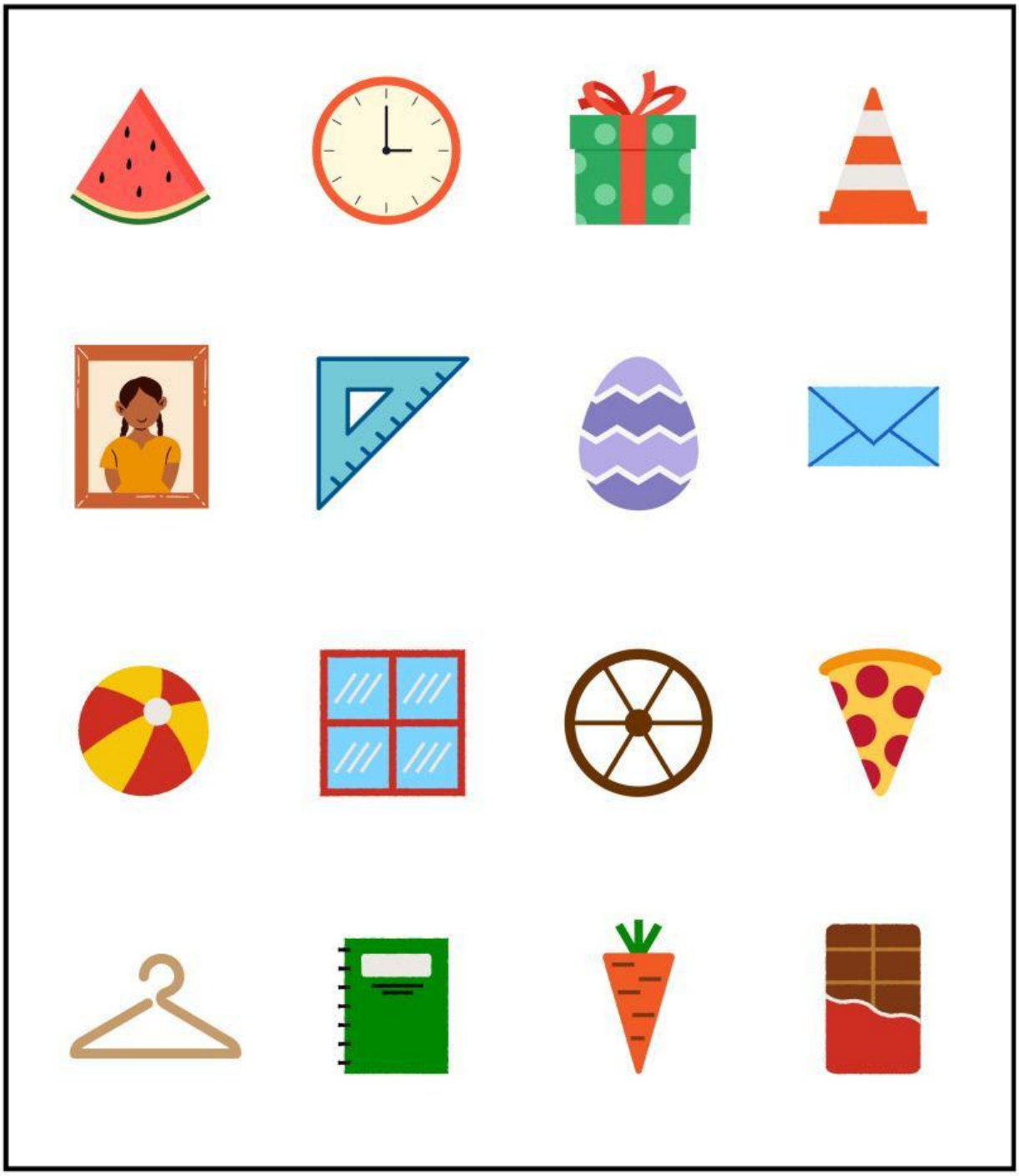

Yuk lingkari gambar yang berbentuk segitiga:

LIVEWORKSHEETS

Pasangkan Sesuai Dengan Bentuk!

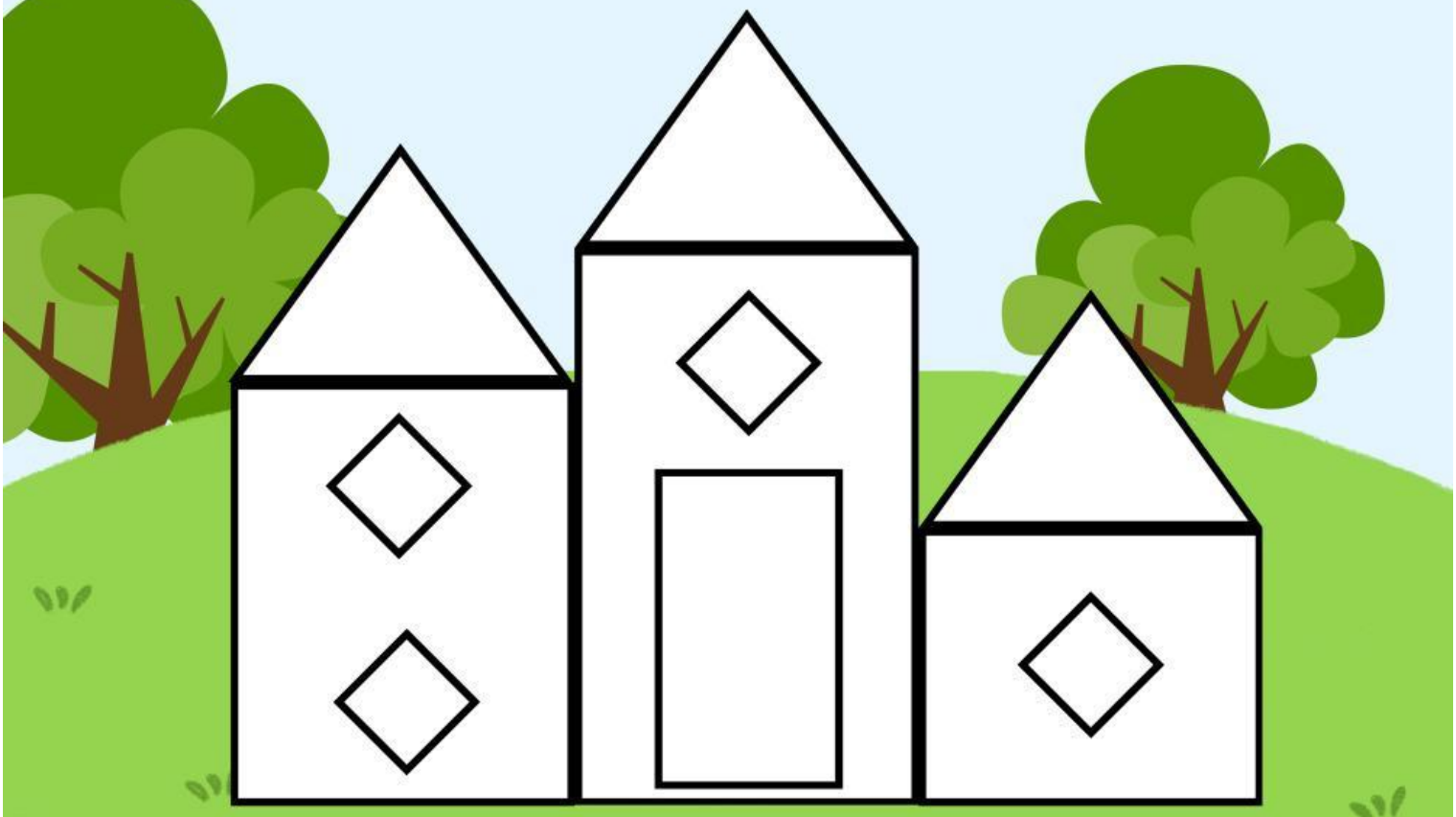

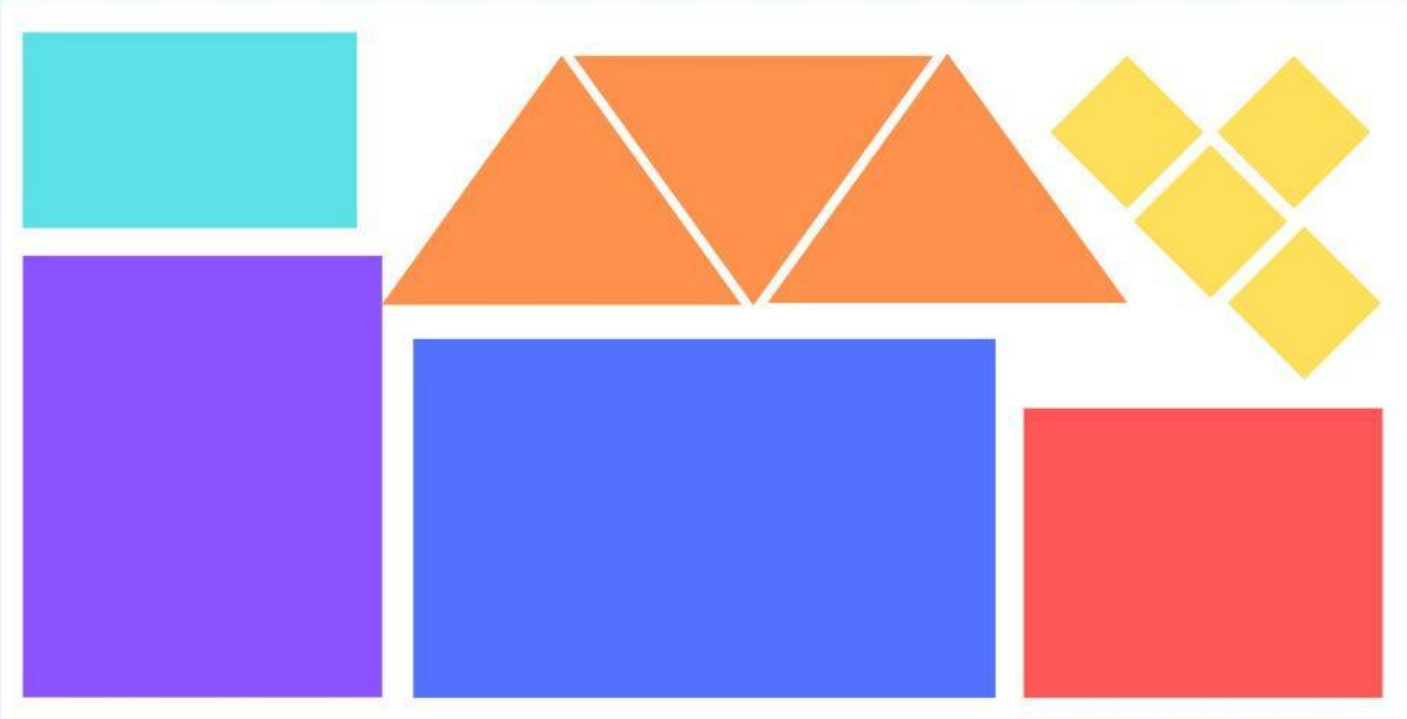

LIVEWORKSHEETS