LKPD

Matematika

Tema:

Pengukuran

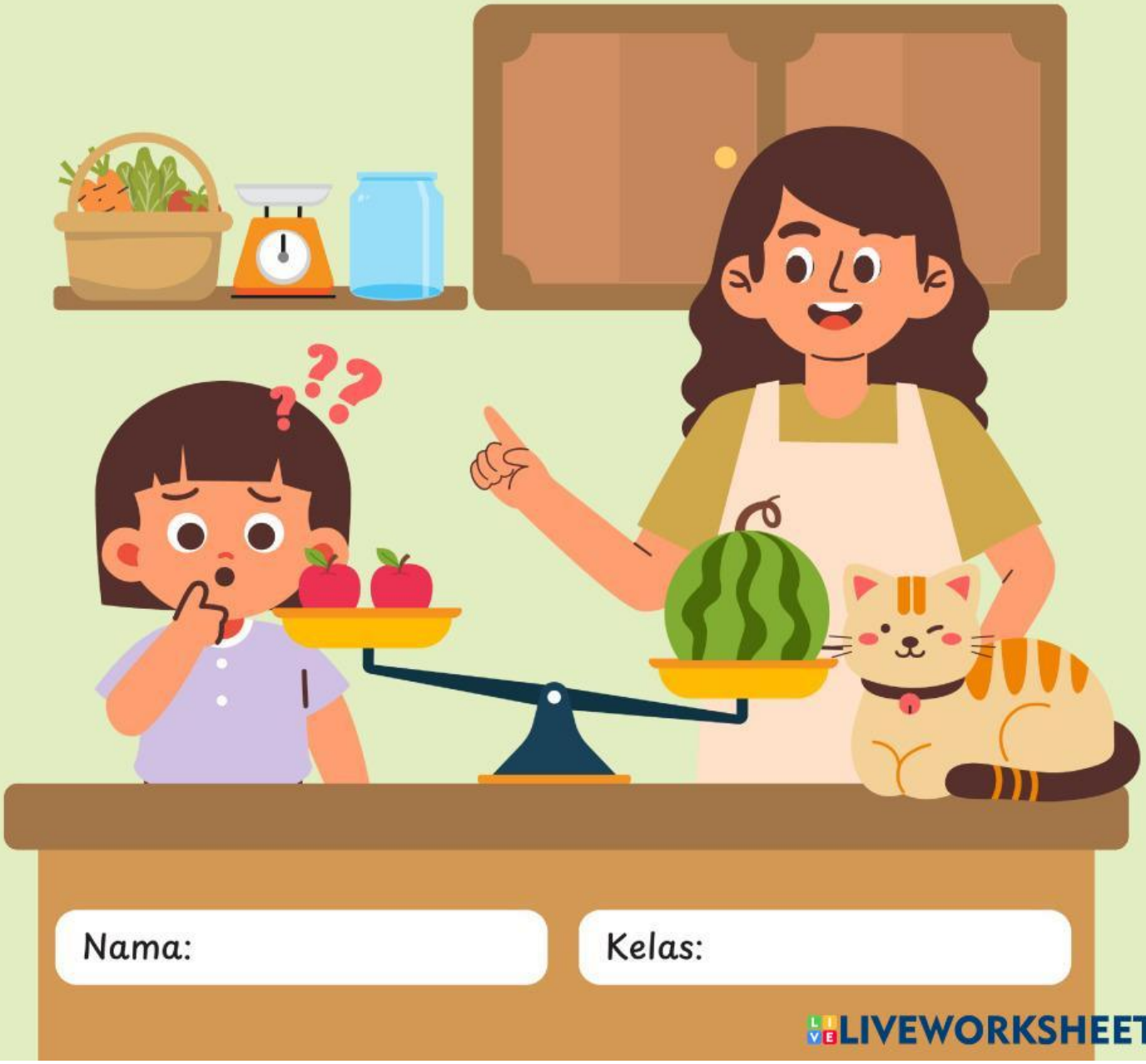

Nama:

Kelas:

LIVEWORKSHEETS

Berat dan Ringan pada Buah

Tulislah buah yang berat dan ringan pada buah di bawah ini.

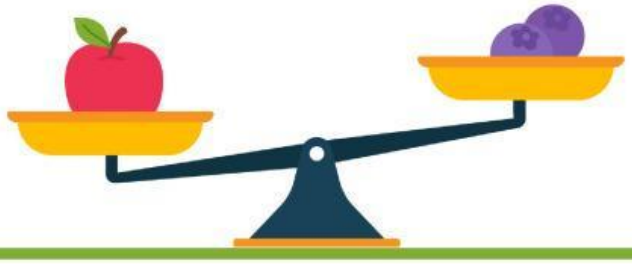

Apel lebih berat dari anggur

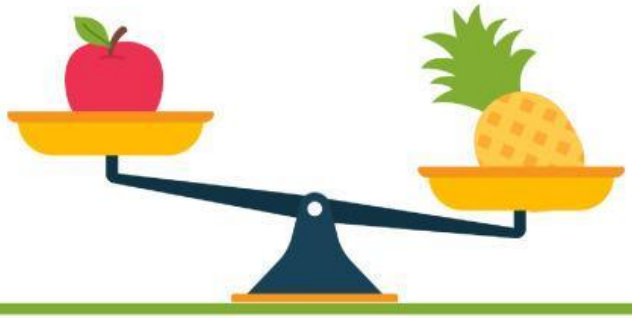

.....

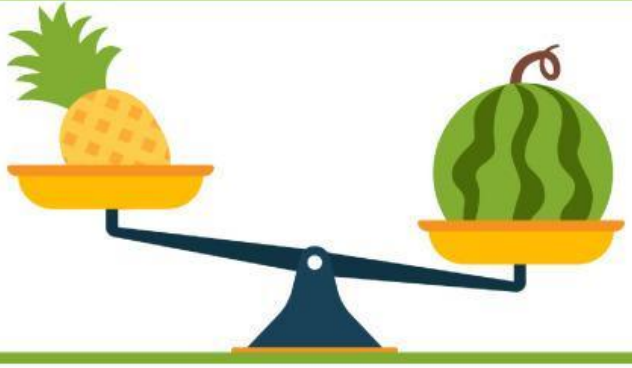

.....

Kesimpulan

Buah paling ringan: ..... Buah paling ringan: .....

LIVEWORKSHEETS

Berat Sayur

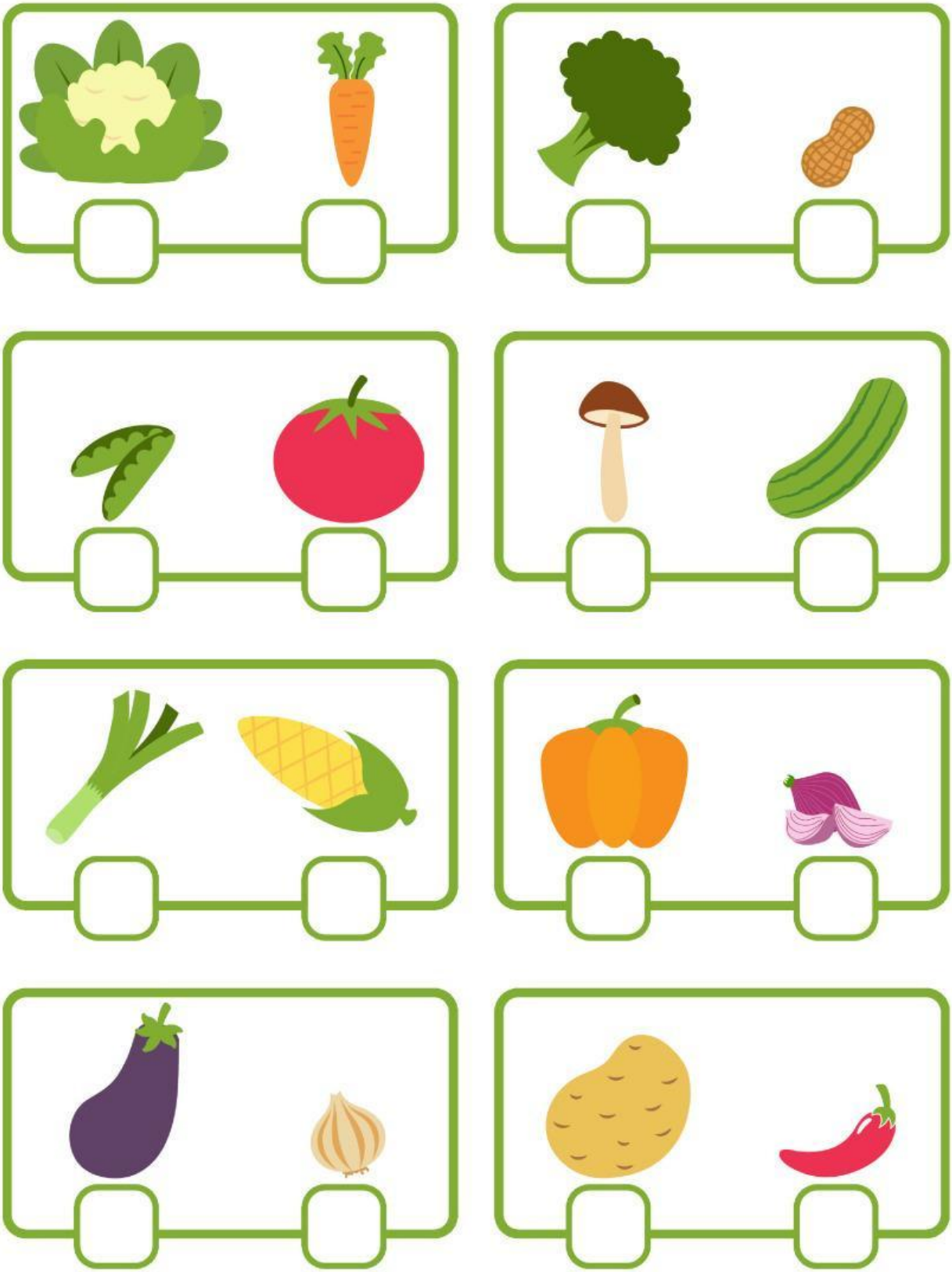

Beri tanda centang pada sayur yang lebih berat.

LIVEWORKSHEETS

Pengukuran

Isilah titik-titik di bawah ini.

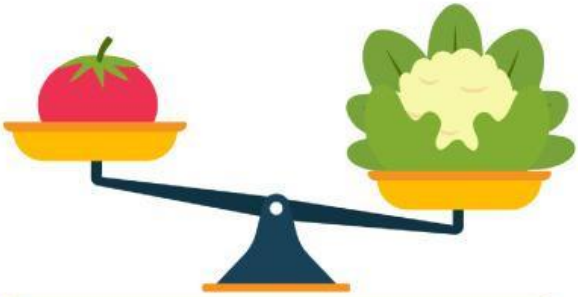

Tomat ..... dari kol.

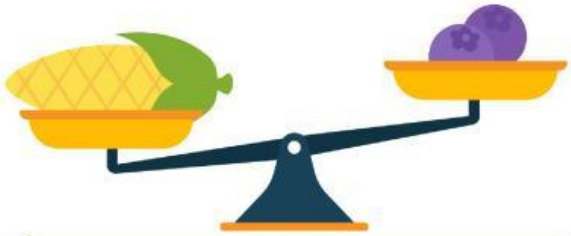

Jagung ..... dari anggur.

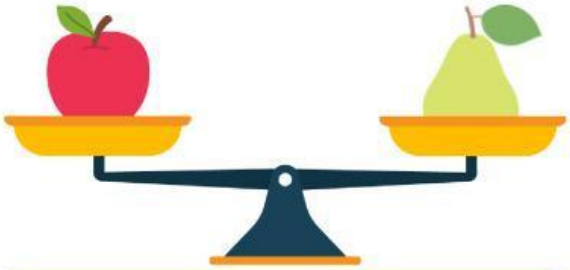

Apel dan pir .....

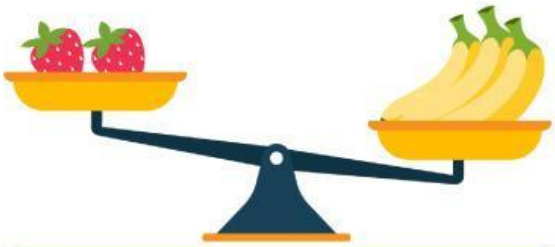

Stroberi ..... dari pisang.

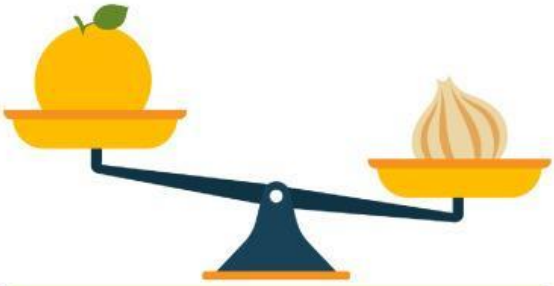

Jeruk ..... dari bawang.

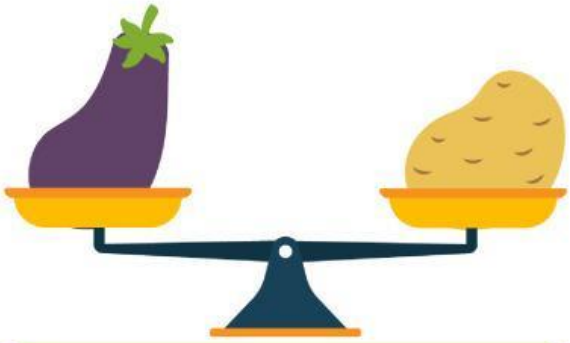

Terong dan kentang .....

LIVEWORKSHEETS