BILANGAN YANG LEBIH BESAR DARI 100

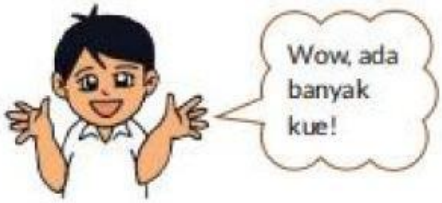

1.

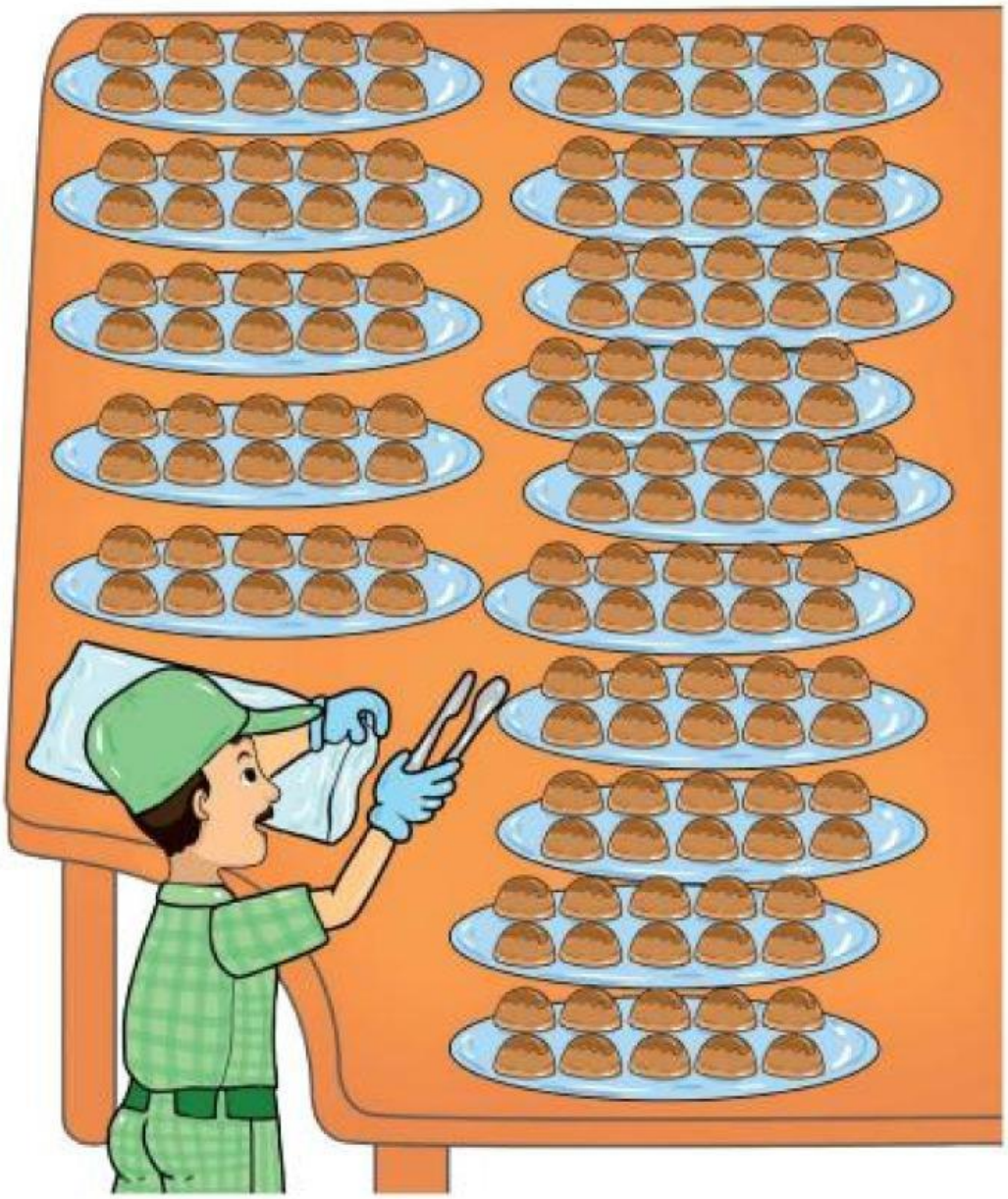

Ada berapa banyak kue seluruhnya? . . .

LIVEWORKSHEETS

2.

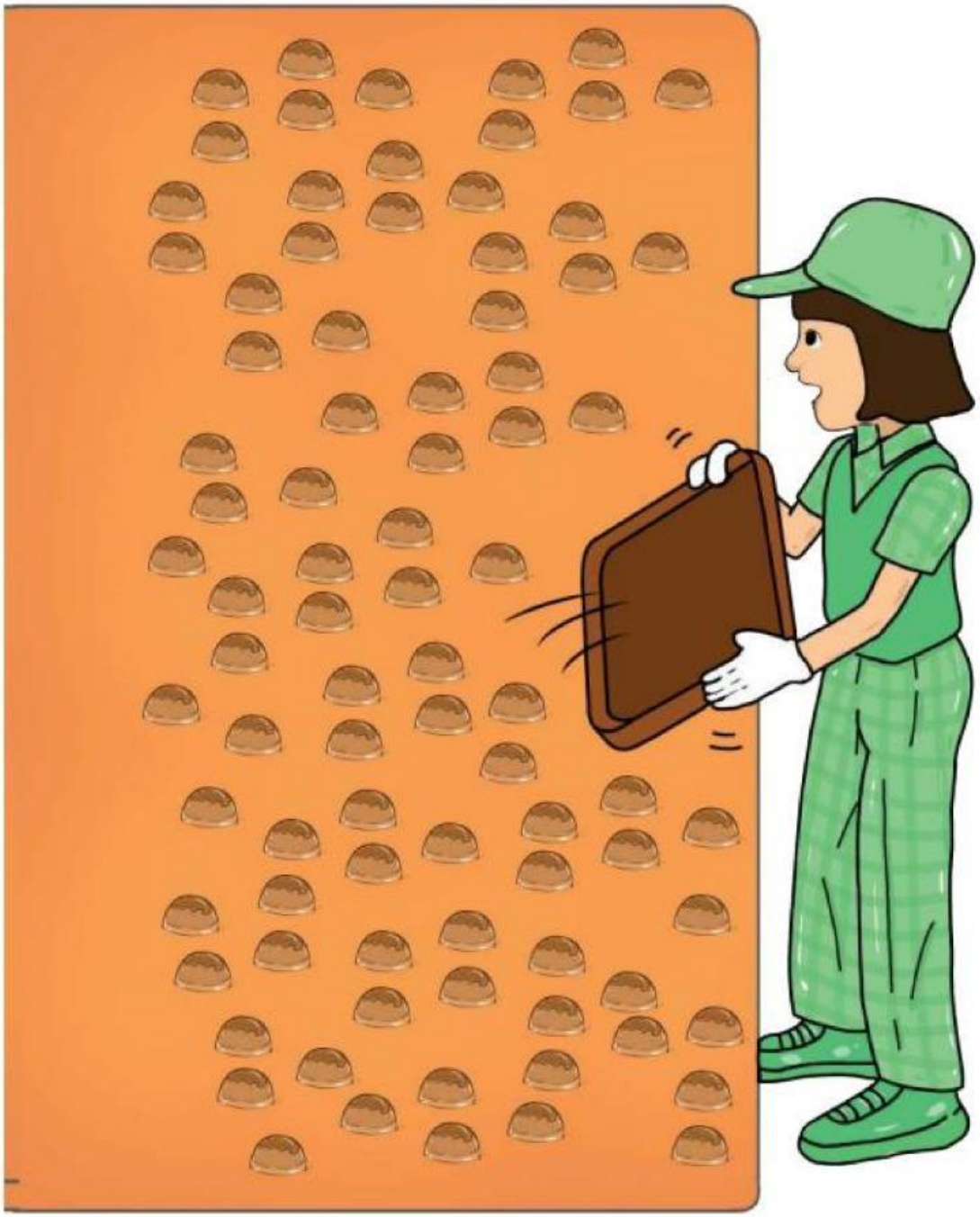

Ada berapa banyak kue di atas meja berikut? . . .

Ayoo, temukan cara mudah untuk membilangnya!

Kumpulkan 10 buah sekaligus!

LIVEWORKSHEETS

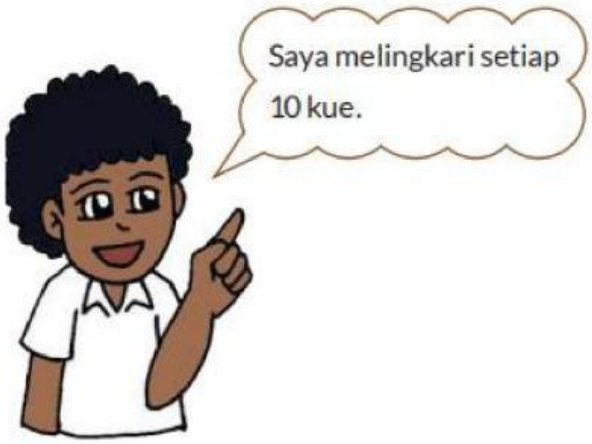

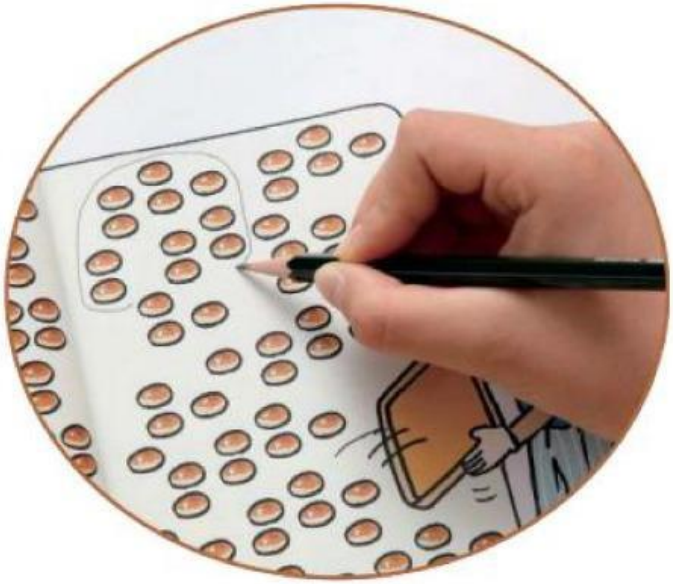

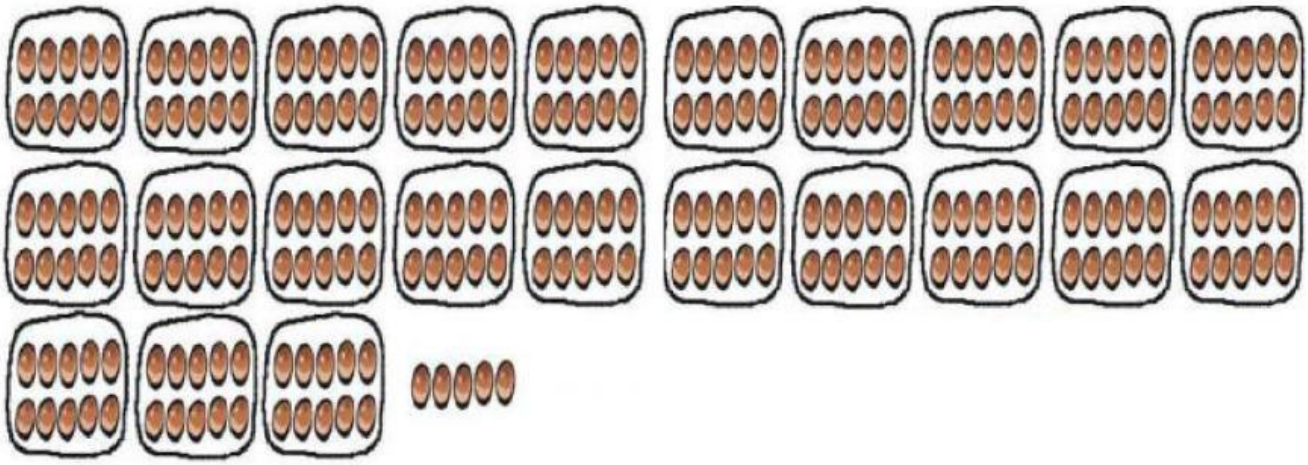

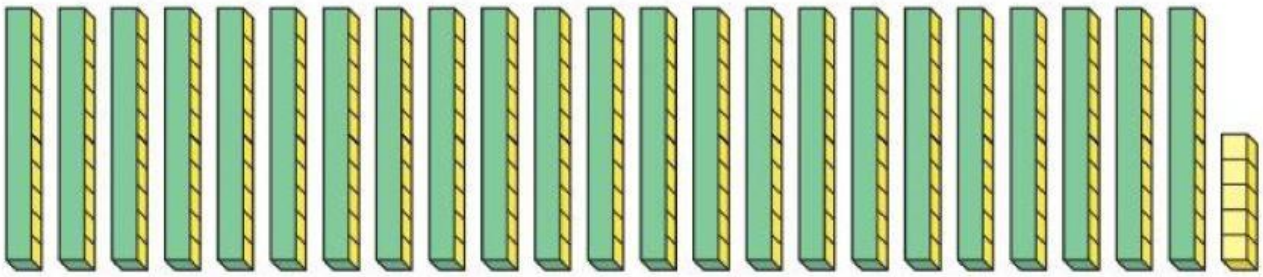

3. Ada ☐ balok puluhan dan ☐ balok satuan.

LIVEWORKSHEETS

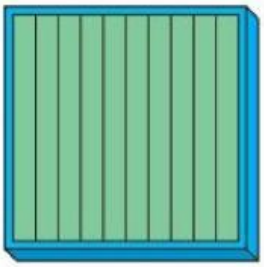

Setiap **10 balok puluhan** membentuk **balok ratusan**.
Ini berarti setiap **balok ratusan** berisi **100 balok satuan**.

4.

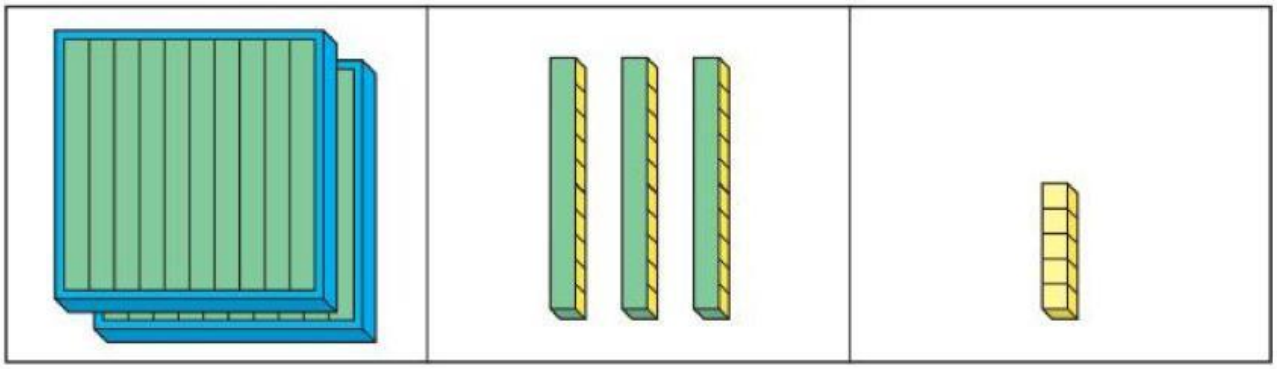

Maka, ada [ ] balok ratusan

Bagaimana menyatakan bilangan tersebut?

Dua balok ratusan disebut **dua ratus.**
Jadi banyaknya balok satuan diatas adalah dua ratus, tiga puluh, dan lima.

Di sebut: **dua ratus tiga puluh lima** ditulis 235

Ratusan	Puluhan	Satuan
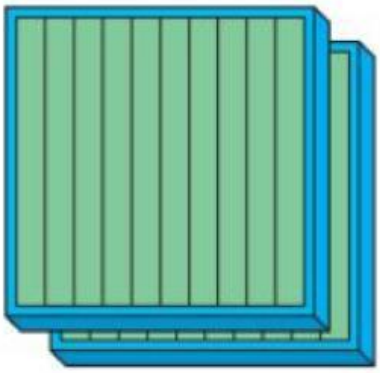	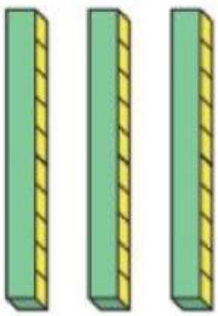	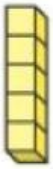
dua ratus	tiga puluh	Lima
2	3	5

LIVEWORKSHEETS