SEKOLAH MENENGAH ATAS NEGERI 86 JAKARTA

K3 DI LABORATORIUM

ALAT LABORATORIUM DAN LAMBANG BAHAYA BAHAN

KELAS X

Nama :

Kelas :

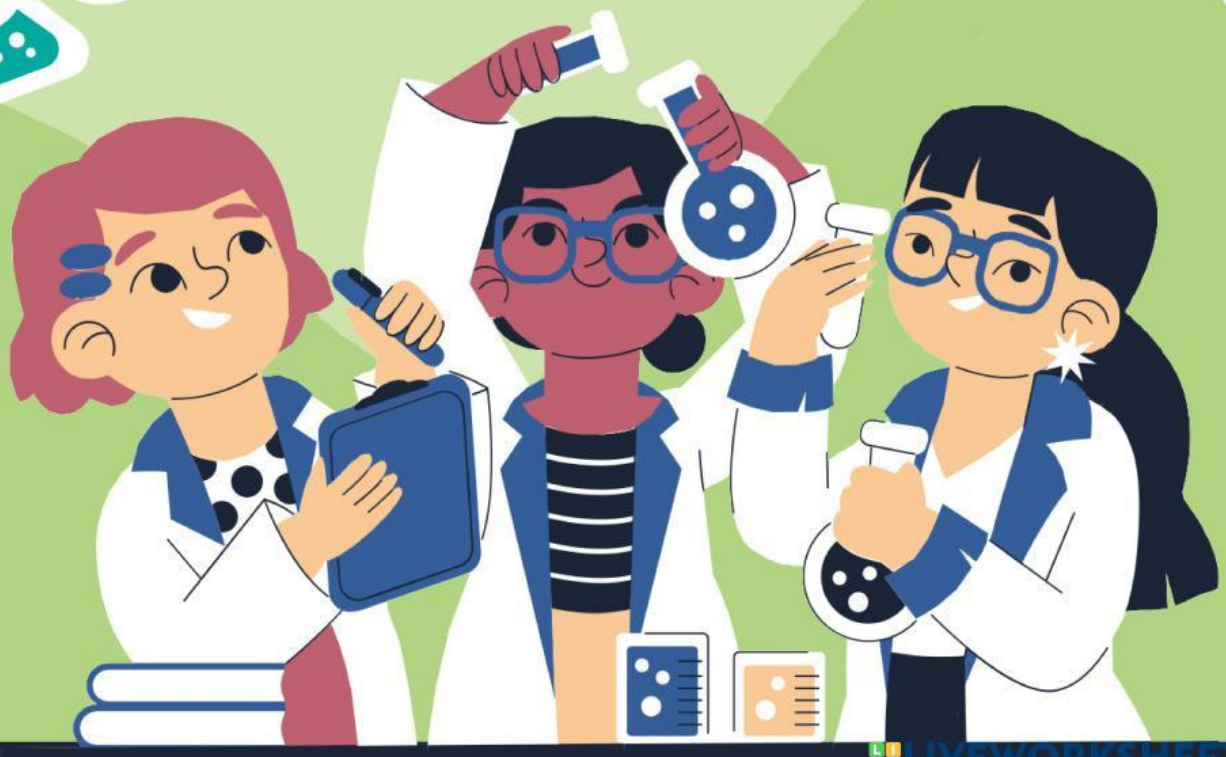

LIVEWORKSHEETS

LENGKAPI NAMA DAN FUNGSI DARI ALAT LABORATORIUM BERIKUT

No	Gambar	Nama	Fungsi
1.	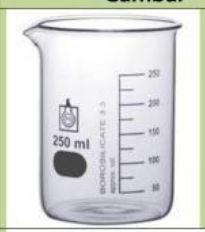		
2.	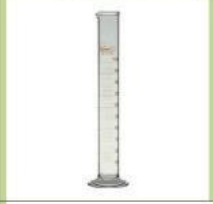		
3.	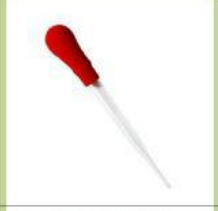		
4.	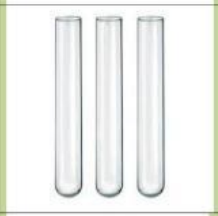		
5.	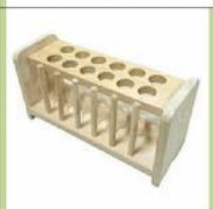		
6.	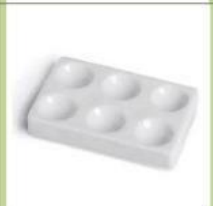		
7.	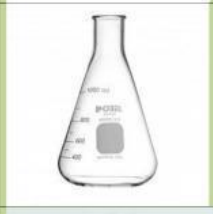		
8.	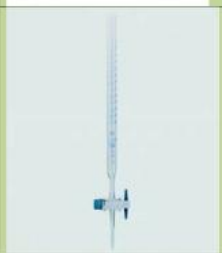		

LIVEWORKSHEETS

No	Gambar	Nama	Fungsi
9.	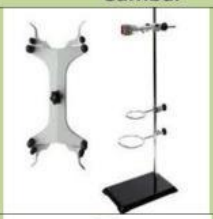		
10.	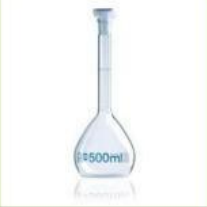		
11.	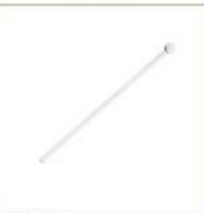		
12.	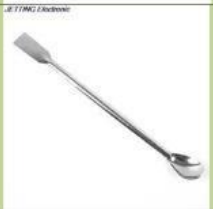		
13.	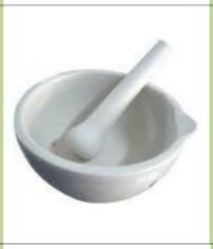		
14.	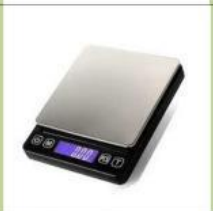		
15.	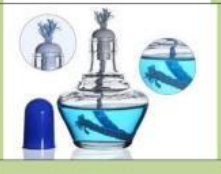		

LIVEWORKSHEETS

LENGKAPI ARTI LAMBANG BAHAYA BAHAN BERIKUT SERTA PENANGAN BAHAN YANG DIPERLUKAN

No	Lambang/Simbol	Arti	Penanganan Bahan
1.	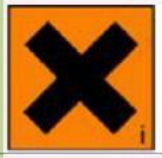		
2.	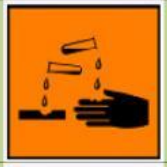		
3.	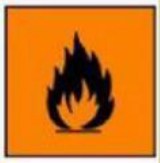		
4.	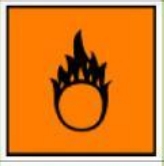		
5.	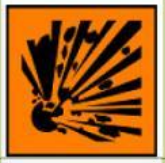		
6.	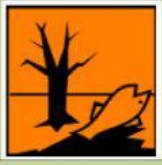		

LIVEWORKSHEETS