KURIKULUM MERDEKA

SOAL EVALUASI

KELAS : _____

NAMA : _____

LIVEWORKSHEETS

1. **Apa saja yang kamu ketahui tentang ruas garis**

2.

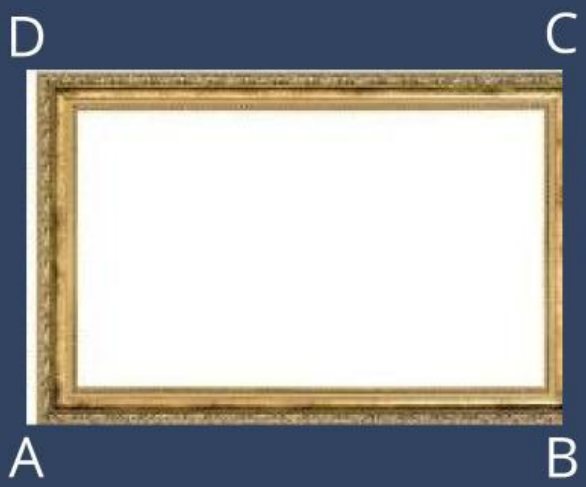

Perhatikan gambar dibawah ini

Sebutkan bentuk bangun datar bingkai foto dengan menunjukan ruas garis pada gambar

LIVEWORKSHEETS

3.

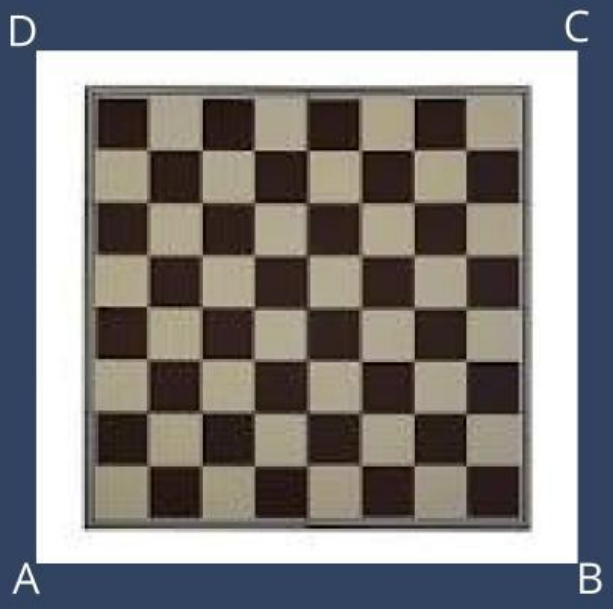

Perhatikan gambar dibawah ini

Sebutkan bentuk bangun datar dari papan catur di samping.Dengan menunjukan ruas garis pada gambar

LIVEWORKSHEETS

4.Gambarlah benda-benda disekitarmu yang menyerupai bangun datar dan dan tujukan ruas garis pada pada gambar tersebut

Thank You

LIVEWORKSHEETS