Kurikulum Merdeka

LKPD

RUAS GARIS PADA BANGUN DATAR

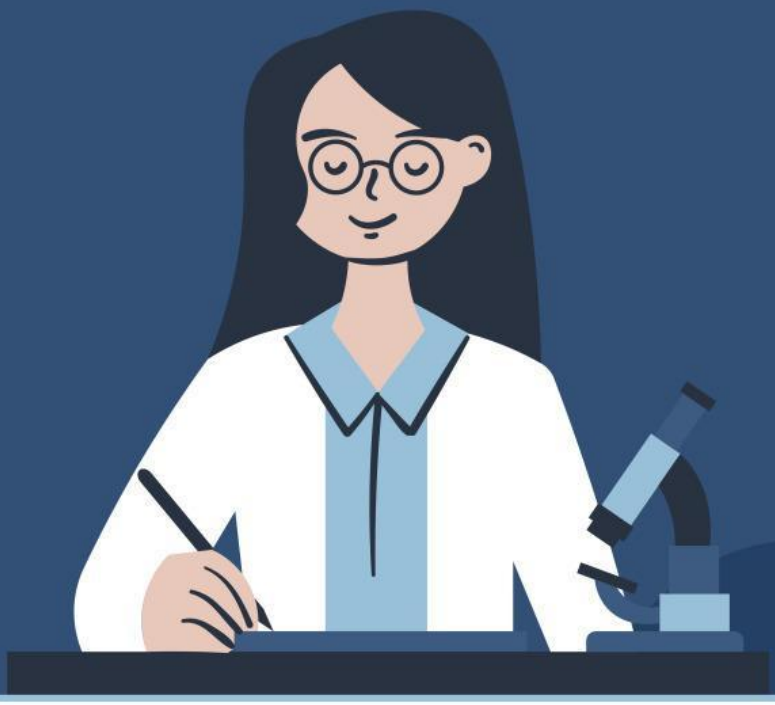

Nama :

Kelas :

Nomor :

Disusun oleh : Maria Pascalia

LIVEWORKSHEETS

Perhatikan Gambar Berikut

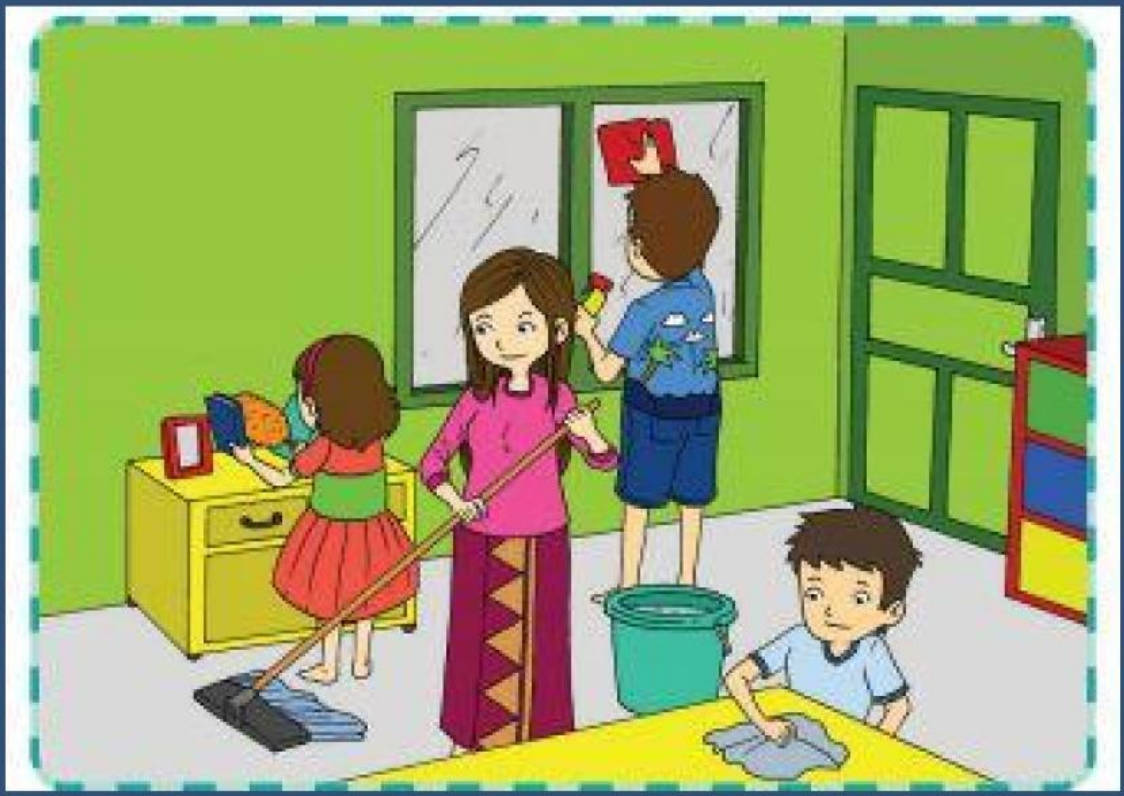

LIVEWORKSHEETS

Sebutkan benda benda yang ada pada gambar tersebut

“

”

Dari gambar yang kamu amati temukan benda yaang berbentuk bangun datar

“

”

LIVEWORKSHEETS