ΜΑΘΑΙΝΩ ΠΡΟΣΘΕΣΗ

Μπορείς να βρεις το αποτέλεσμα;

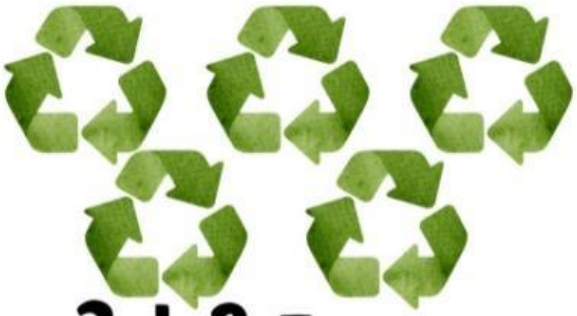

3 + 2 = _____

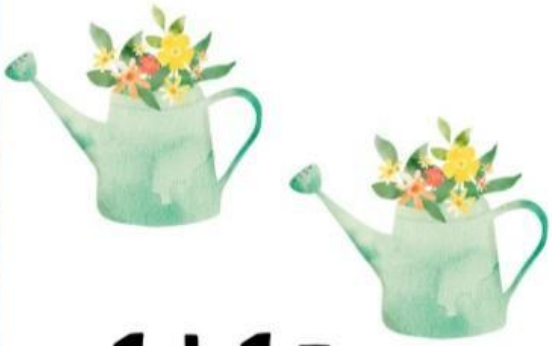

1 + 1 = _____

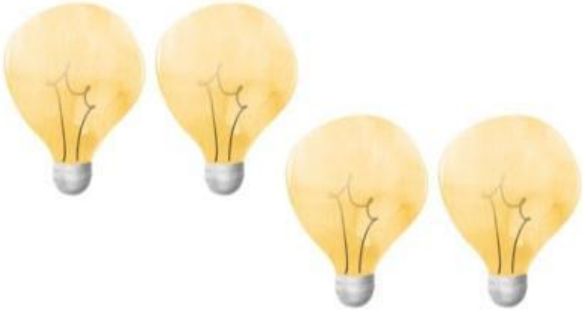

2 + 2 = _____

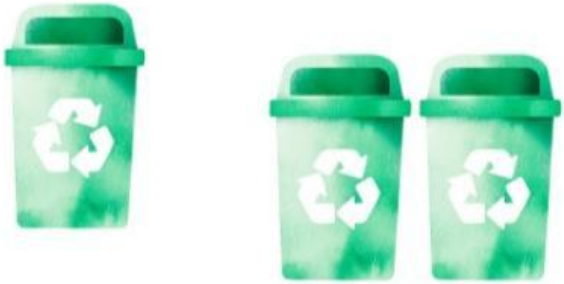

1 + 2 = _____

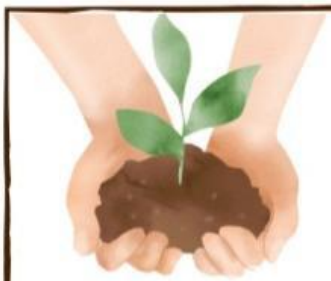

1 + 0 = _____

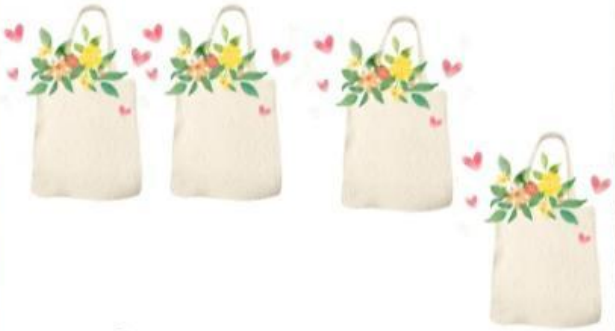

3 + 1 = _____

LIVEWORKSHEETS