E LKPD

Jaring-jaring makanan dan Piramida ekologi

NAMA :

KELAS :

1.

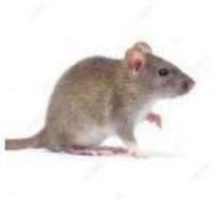

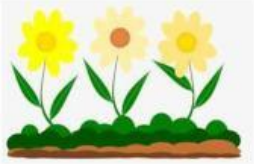

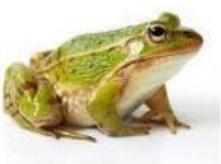

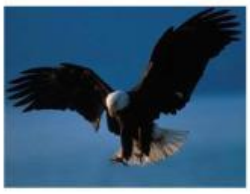

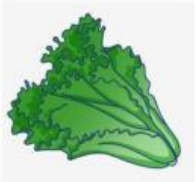

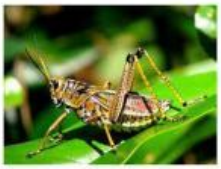

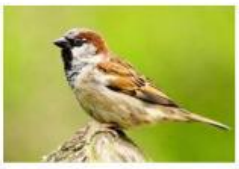

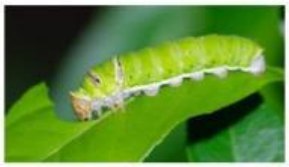

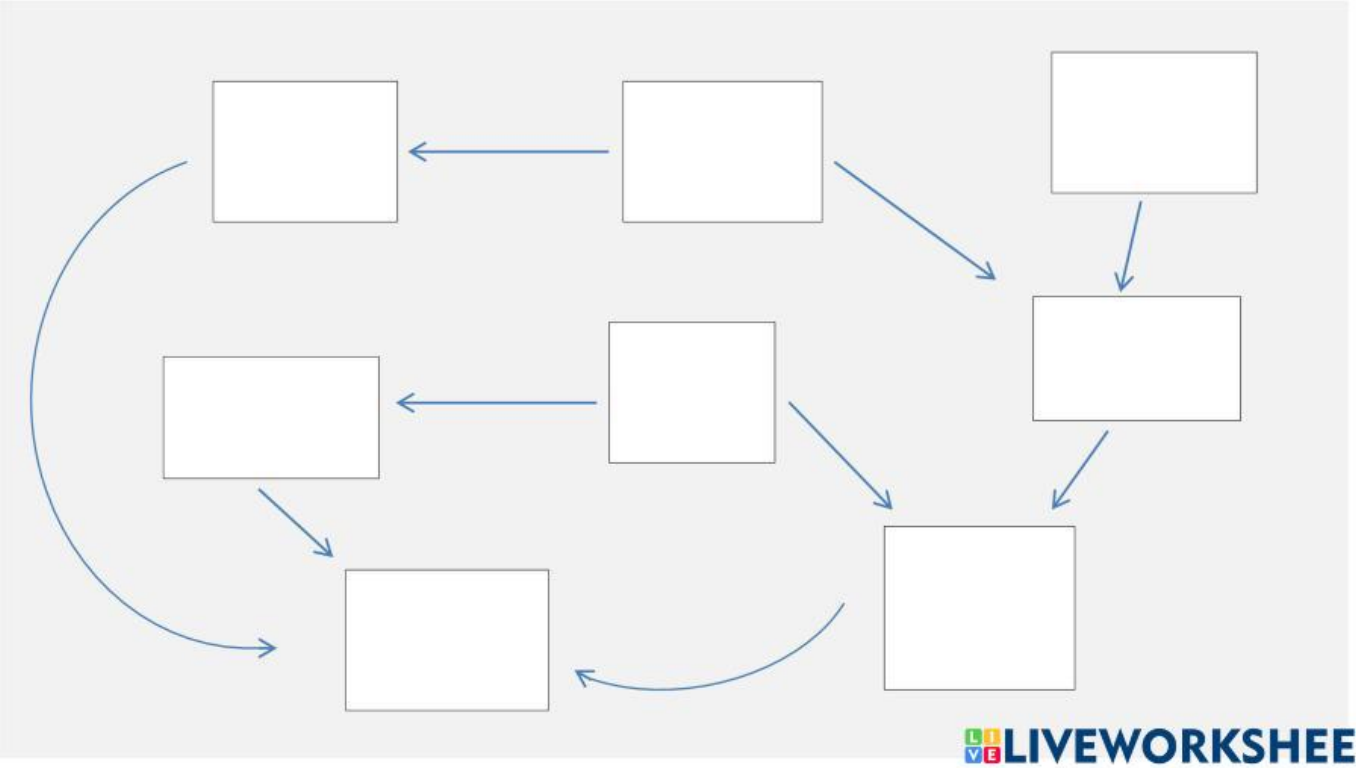

Susunlah jaring-jaring makanan berikut ini dengan menggeser gambar di bawah ini menuju ke posisi yang tepat!

LIVEWORKSHEETS

2. Perhatikan gambar dan peranan makhluk hidup di bawah ini!

Silahkan drag dan drop ke Piramida ekologi sesuai tingkatan trofiknya serta memasangkan antara organisme dan peranannya.

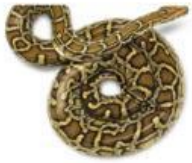
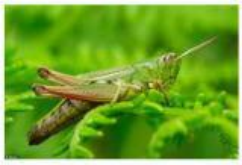
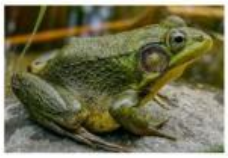
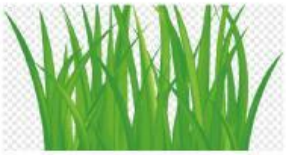

Produsen	Konsumen 1	Konsumen 2	Konsumen 3

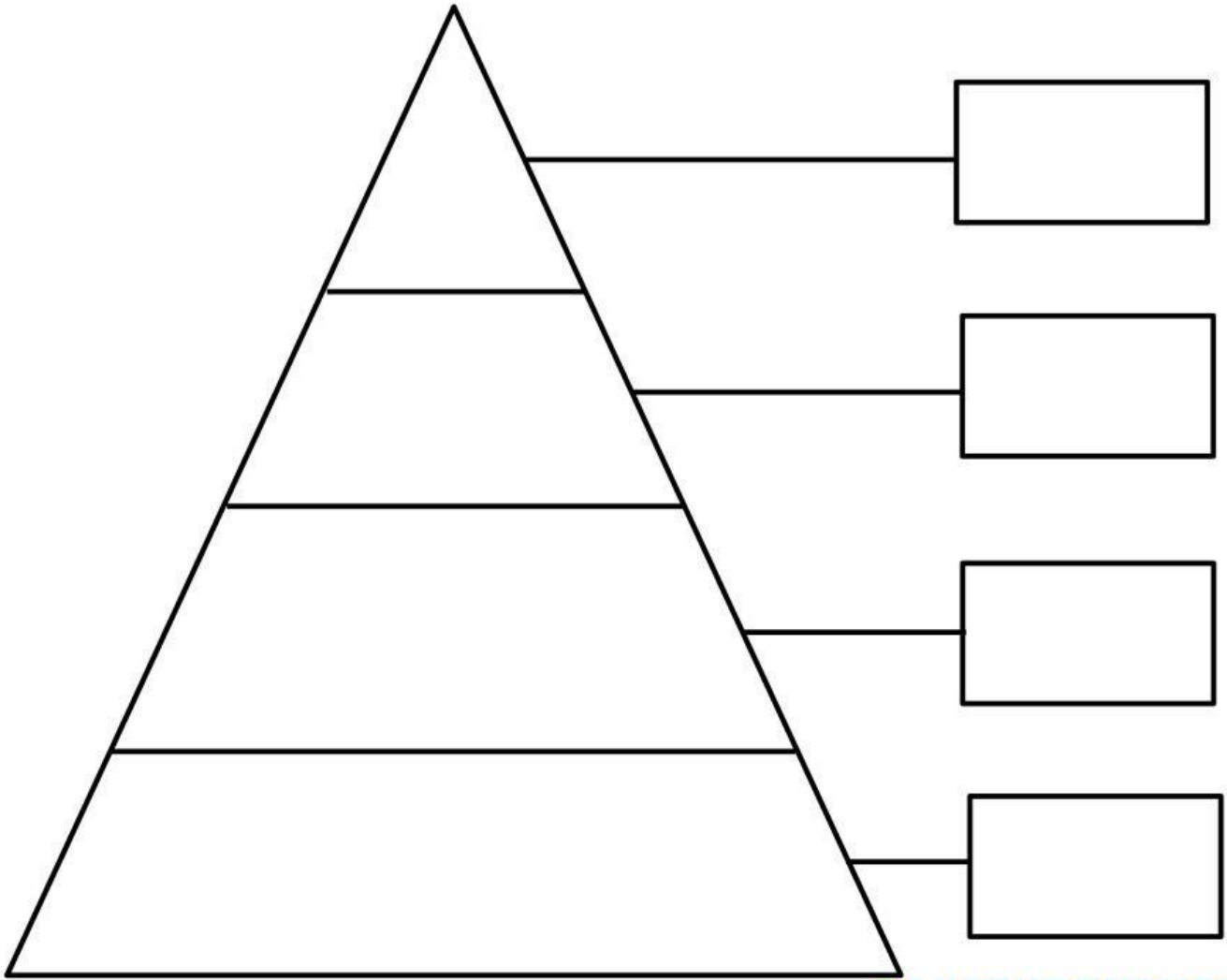

LIVEWORKSHEETS

3.

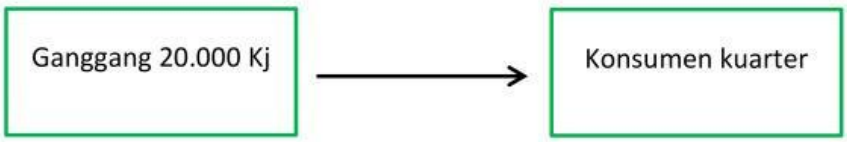

Perhatikan gambar berikut

Jika 90% energy hilang saat berlangsung perpindahan energy dari tingkat trofik satu ke trofik selanjutnya, berapa energi yang diterima oleh konsumen primer sampai konsumen kuartener?
Silahkan jodohkan antara konsumen dan energy yang diterimanya.

a. Konsumen primer	20 KJ
b. Konsumen sekunder	2 KJ
c. Konsumen tersier	200 KJ
d. Konsumen kuartener	2.000 KJ

LIVEWORKSHEETS