Trường Mầm Non Thuần Mỹ

Họ và tên: Lớp:

Bé hãy đếm và chọn số đúng tương ứng

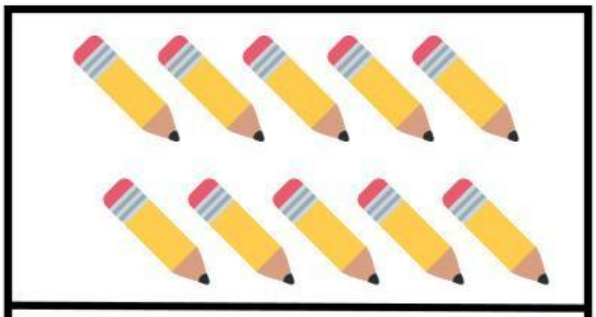

4 7 10

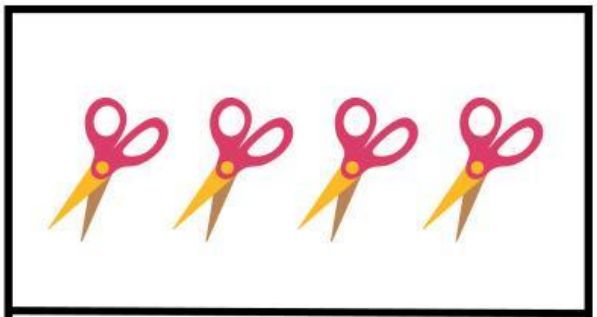

4 6 8

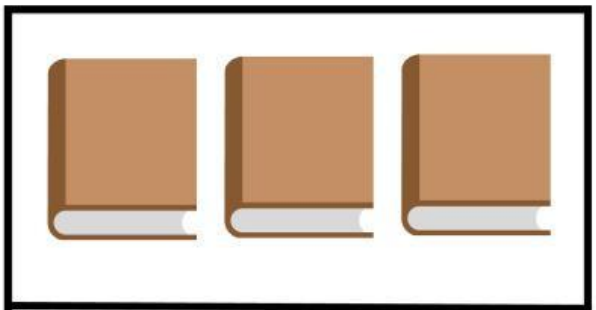

5 3 9

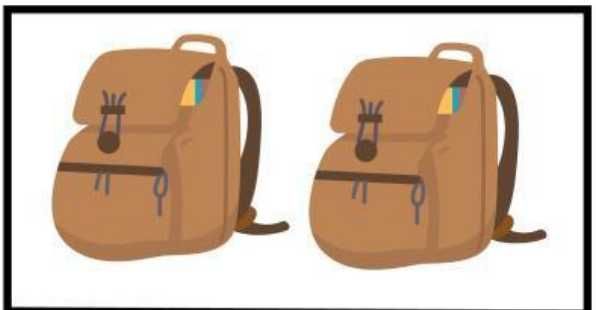

0 1 2

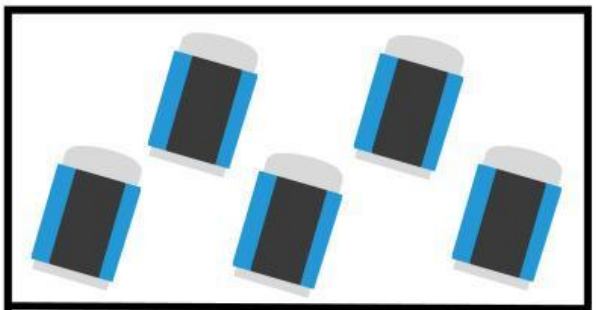

2 9 5

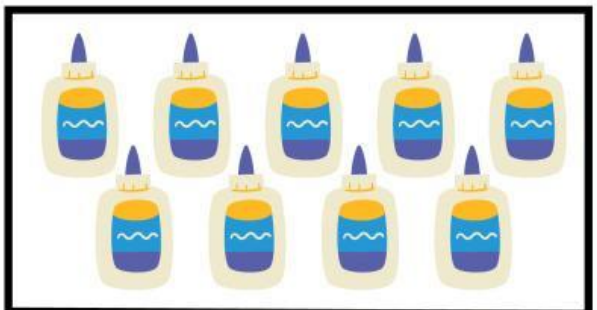

9 5 8

LIVEWORKSHEETS