Figura	Nombre	Duración

1.

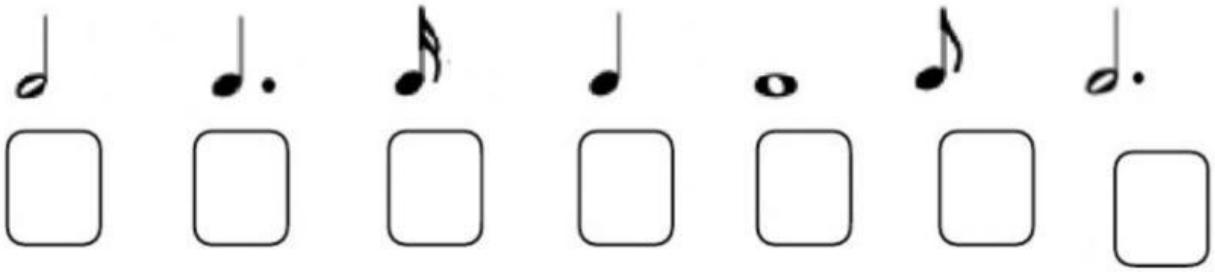

Ordena las siguientes figuras musicales de menor a mayor valor:

3.

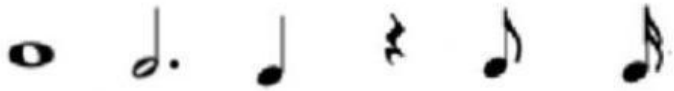

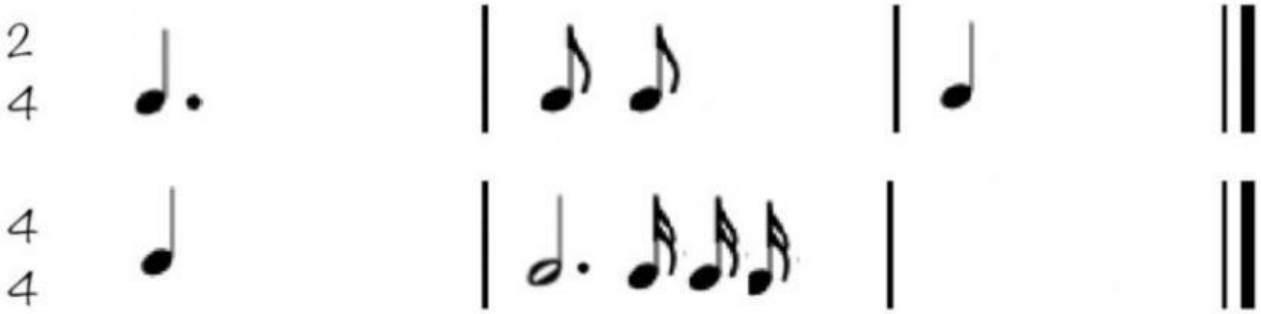

Completa los siguientes compases con una de las siguientes figuras:

LIVEWORKSHEETS

LIVEWORKSHEETS