Nama :
Kelas :

Latihan Perkumuhan dan Penyahtinjaan

1. Lengkapkan maksud perkumuhan dan penyahtinjaan dengan pilihan jawapan dibawah.

tinja	buangan	dubur	bahan

a. **Perkumuhan :** Proses penyingkiran_____dari badan.

b. **Penyahtinjaan :** Proses penyingkiran_____melalui_____.

2. Namakan organ perkumuhan berikut. Kemudian, senaraikan hasil perkumuhan bagi setiap organ itu.

Gambar Organ	Nama Organ	Hasil Perkumuhan
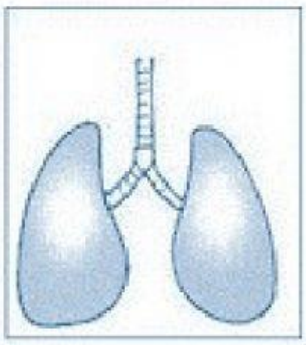	_____	Membebaskan _____ air dan gas _____.
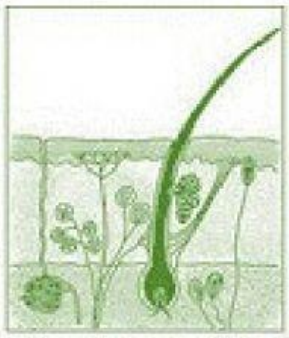	_____	Merembeskan_____.
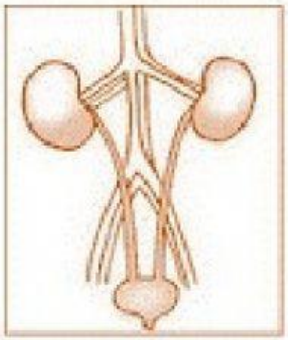	_____	Menyingkirkan _____.

LIVEWORKSHEETS
LIVEWORKSHEETS

3.

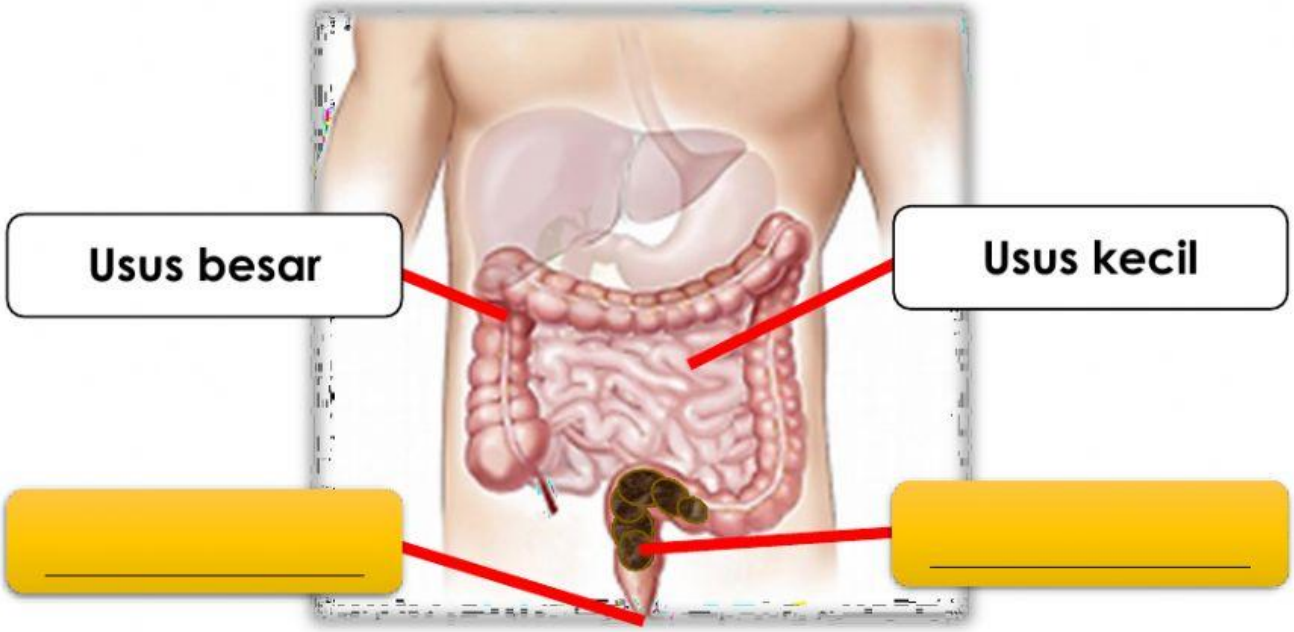

Rajah berikut menunjukkan organ yang terlibat proses penyahtinjaan. Labelkan ruangan yang kosong.

4. Padankan organ dengan hasilnya yang betul.

Organ	Hasil
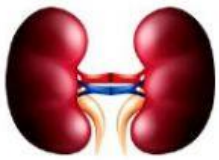	Peluh
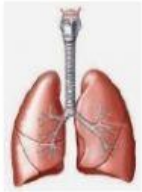	Air kencing
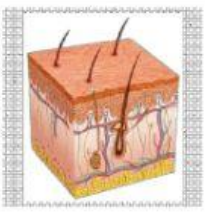	Wap air dan karbon dioksida

By: Suriana Saham

LIVEWORKSHEETS
LIVEWORKSHEETS