RIPASSIAMO!

1. **Osserva le due immagini e scrivi di quale tipo di foce si tratta. Poi scegli la foce che è più simile a quella sulla carta geografica e collegale.**

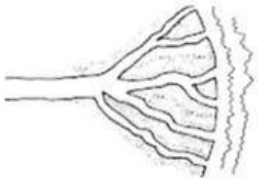

Foce a .....

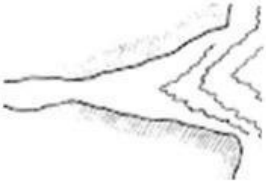

Foce a .....

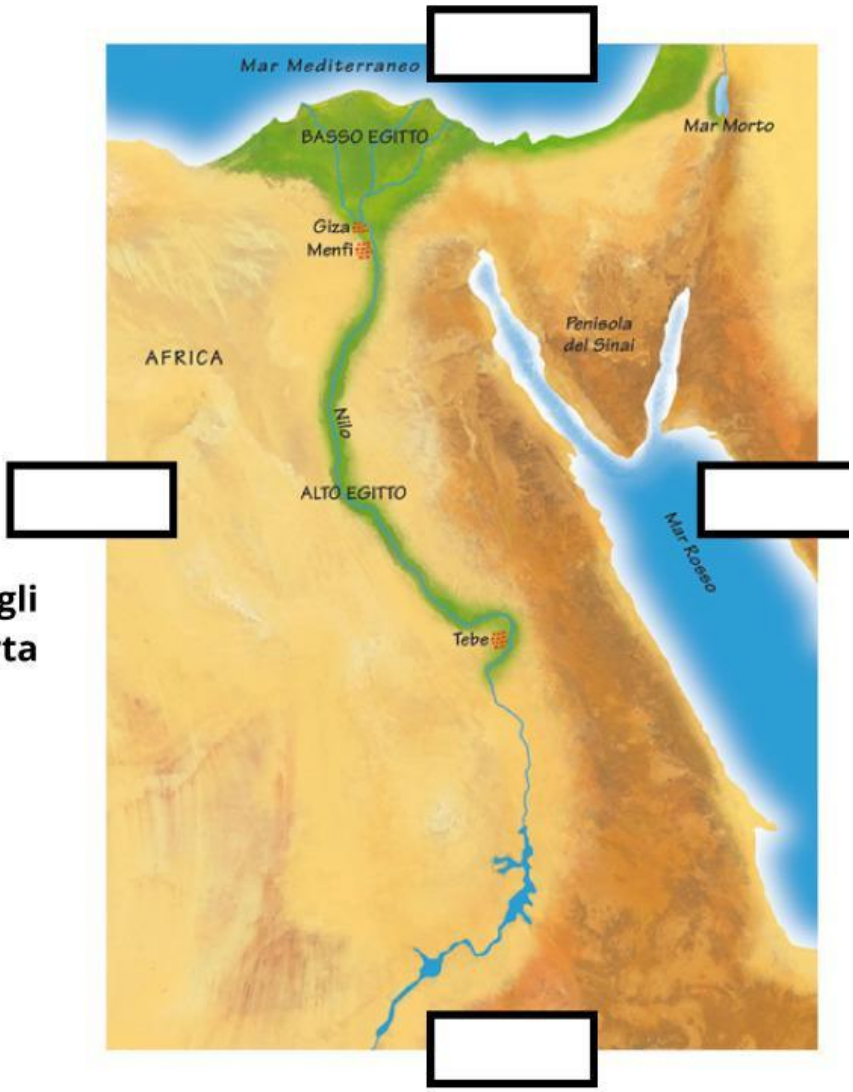

2. Inserisci i punti cardinali negli appositi riquadri che trovi sulla carta geografica.

NORD	**SUD**
EST	**OVEST**

3. Osserva la carta geografica fisica e inserisci di fianco ad ogni quadratino colorato quale elemento naturale rappresenta.

= .....

= .....

= .....

= .....

LIVEWORKSHEETS