Nama:_____ Tarikh:_____

Latihan Pengukuhan

Kira dan tuliskan jawapan yang betul

1. 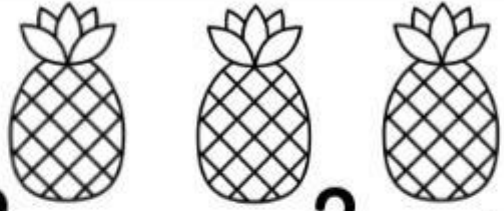

3 - 3 = ☐

2. 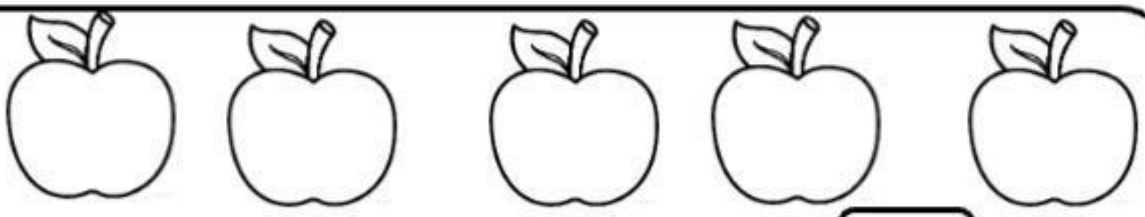

5 - 1 = ☐

3. 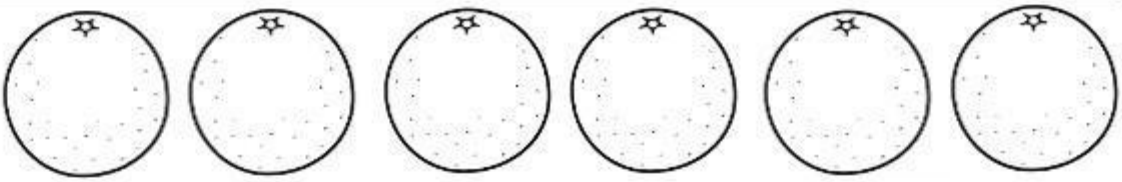

6 - 3 = ☐

4. 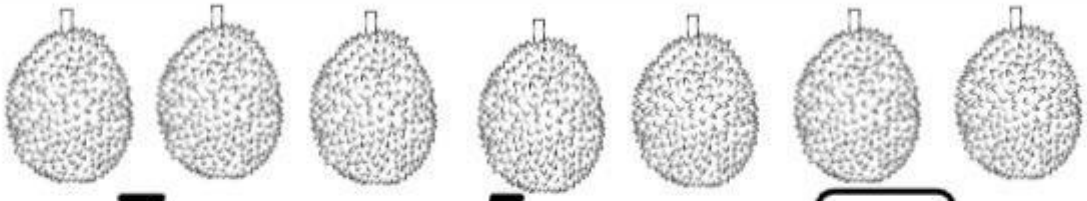

7 - 5 = ☐

5. 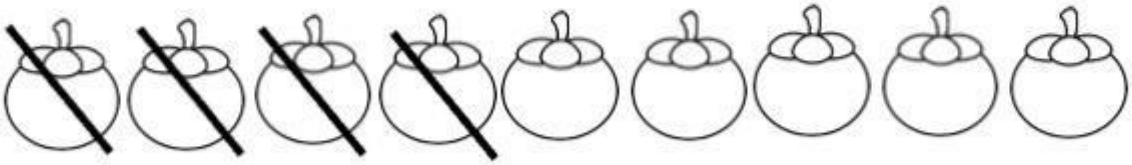

9 - 4 = ☐

MA 3.2.4 Menulis dan menyatakan ayat matematik dengan menggunakan simbol tolak (-) dan sama dengan (=)

LIVEWORKSHEETS