ชื่อ-นามสกุล..... ชั้น ม.2/1 เลขที่.....

ใบงานที่ 8

เรขาคณิตสร้างสรรค์

---

1. จงเติมตัวเลขลงในช่องว่าง เพื่อทำให้สคริปต์สมบูรณ์

ข้อ	รูปเรขาคณิต	สคริปต์ปกติ	สคริปต์ที่ใช้คำสั่งวนซ้ำ
1.	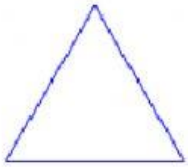	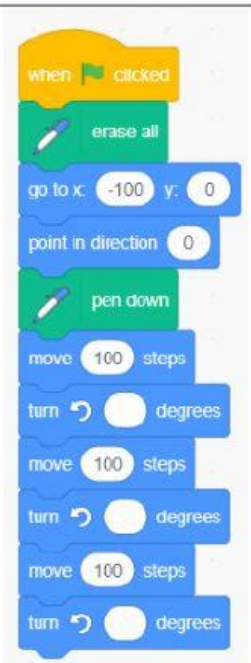	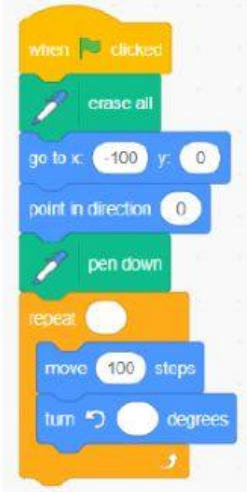
2.	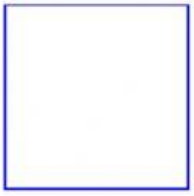	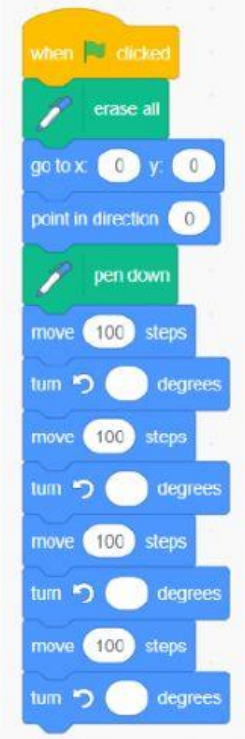	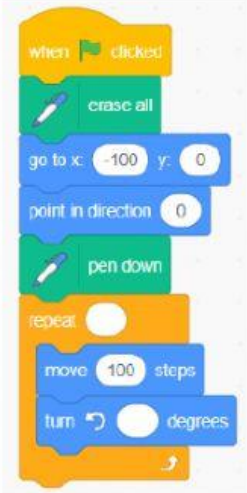

LIVEWORKSHEETS

2. จงเติมช่องว่างเพื่อให้สคริปต์มีผลลัพธ์ตามที่กำหนดให้

ข้อ	รูปเรขาคณิต	สคริปต์
1.	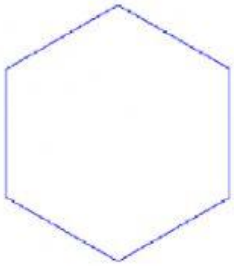	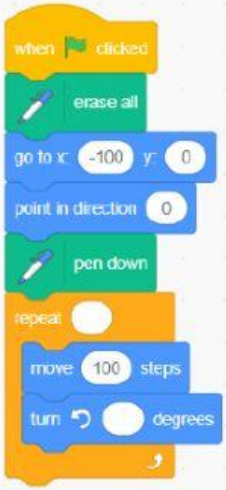
2.	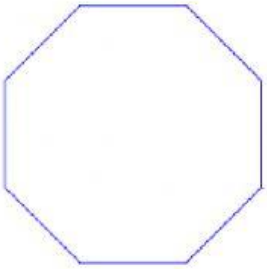	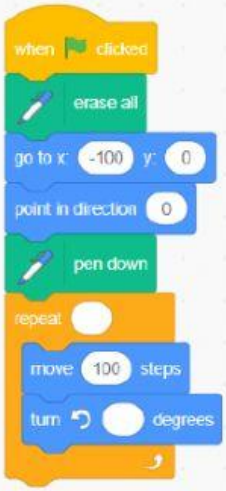
3.	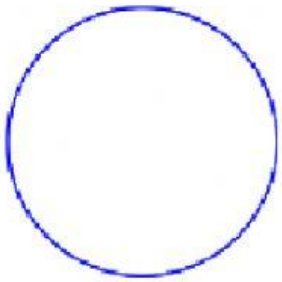	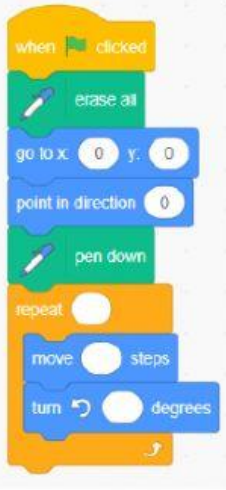

LIVEWORKSHEETS