




# ورقة عمل

اكتب تمرين جمع وتمرين ضرب لكل رسمة :

  
 $\square + \square + \square + \square + \square = \square$  تمرين جمع  
 $\square \times \square = \square$  تمرين ضرب

  
 $\square + \square + \square + \square = \square$  تمرين جمع  
 $\square \times \square = \square$  تمرين ضرب

  
 $\square + \square = \square$  تمرين جمع  
 $\square \times \square = \square$  تمرين ضرب

