RELACIONES LÓGICO MATEMÁTICAS

DESTREZA: **Identificar figuras geométricas básicas: círculo, cuadrado, y triángulo en objetos del entorno y en representaciones gráficas**

Clasifiquemos

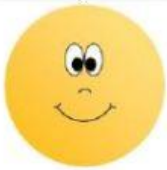	
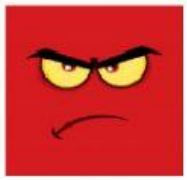	
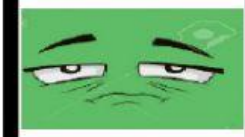	
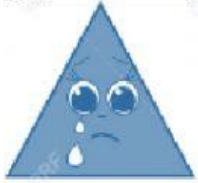	

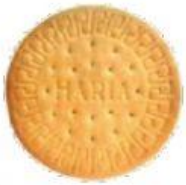

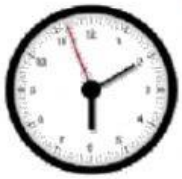

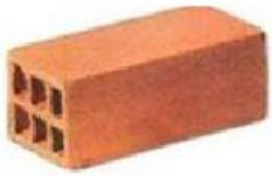

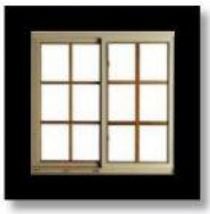

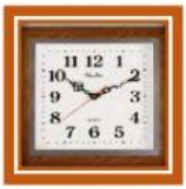

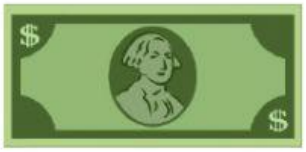

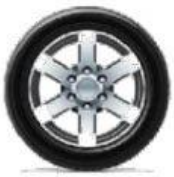

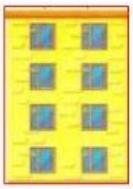

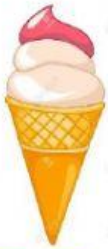

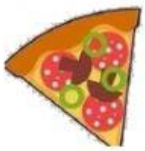

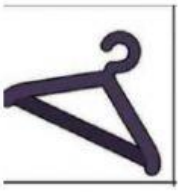

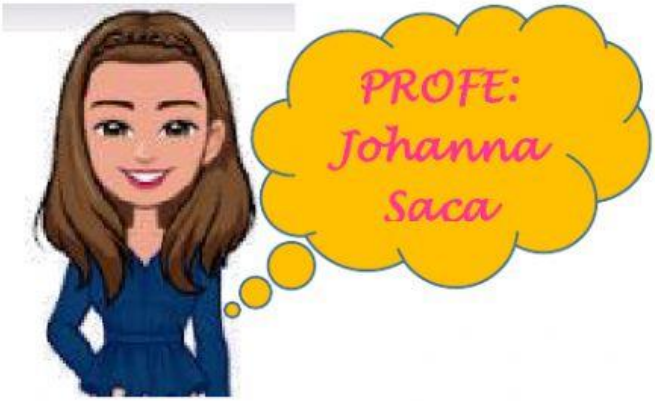

RELACIONES LÓGICO MATEMÁTICAS

DÓNDE CORRESPONDE CADA FIGURA

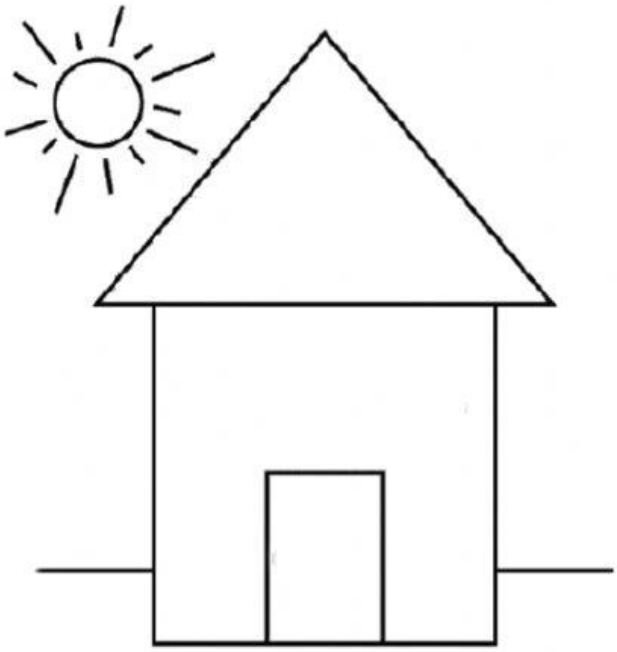

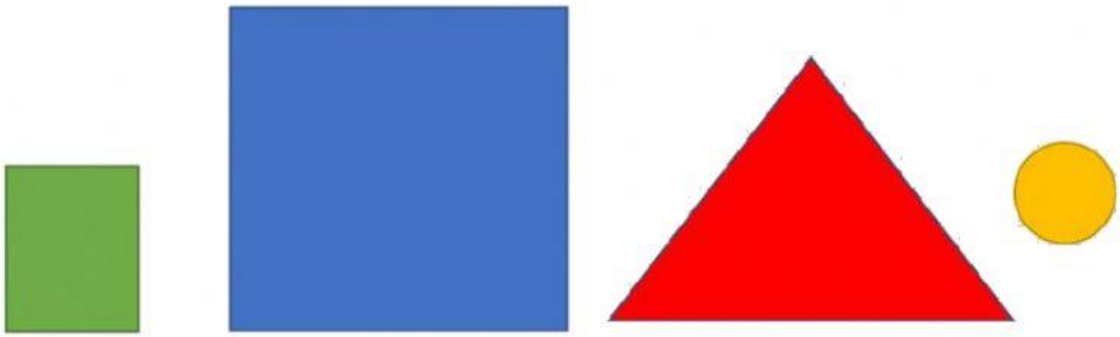

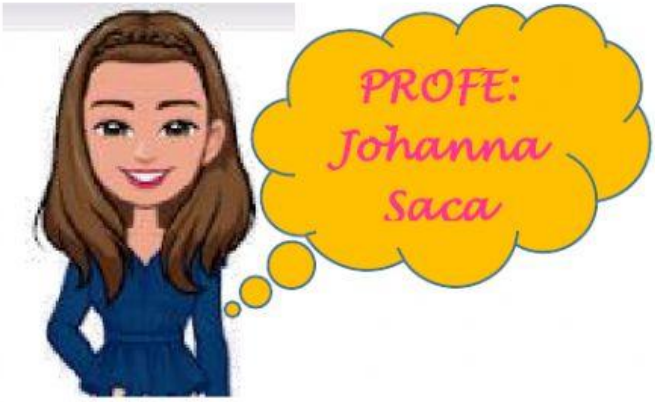