BESTARI EDUKID CENTRE

TUGASAN DI RUMAH

PERINTAH KAWALAN PERGERAKAN BERSYARAT 2020

6 TAHUN

NAMA MURID:_____

HARI	**SUBJEK**	**PROGRESS** **(Tandakan (/) bagi yang telah siap)**
KHAMIS	SAINS	

Hari: Khamis
Tarikh: 03 Disember 2020
Subjek: Sains

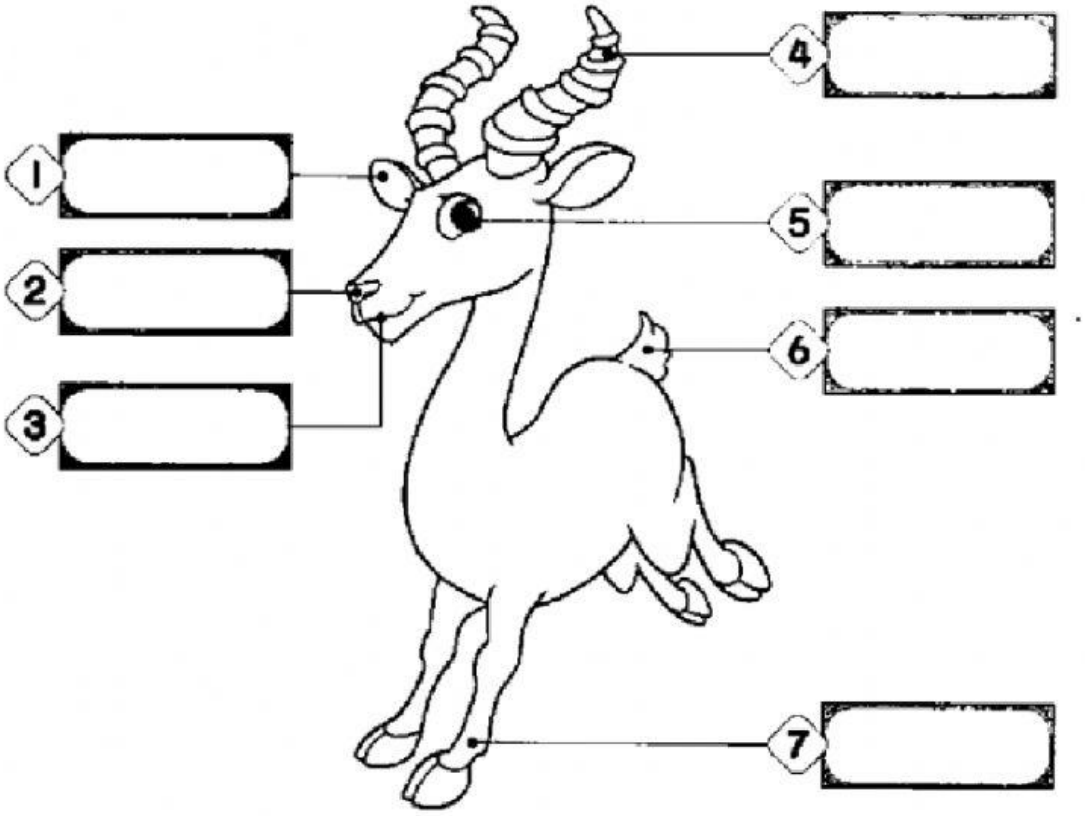

Arahan: Labelkan anggota badan haiwan di bawah. . Tulis jawapan yang tepat di dalam kotak yang betul

mulut	mata
telinga	
tanduk	
ekor	
hidung	kaki

Hari: Khamis
Tarikh: 03 Disember 2020
Subjek: Sains

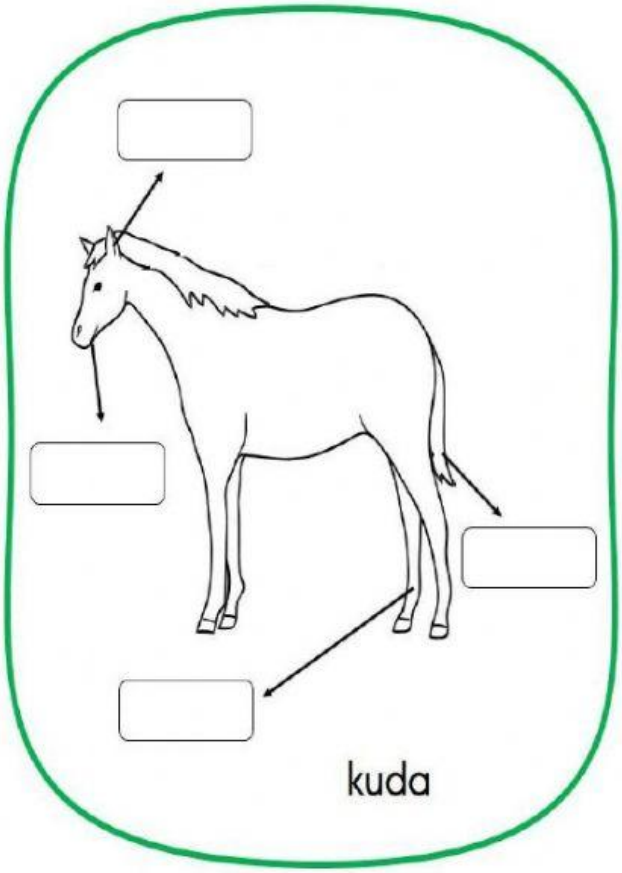

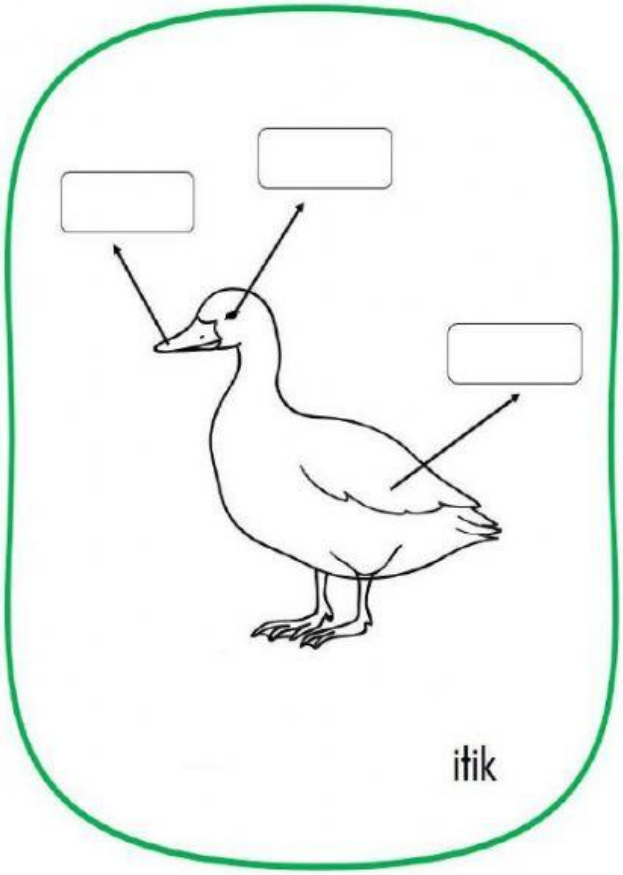

Arahan: Labelkan anggota badan haiwan di bawah. Tulis jawapan yang tepat di dalam kotak yang betul

kaki | mulut | paruh | mata | kepak | ekor | telinga

Hari: Khamis
Tarikh: 03 Disember 2020
Subjek: Sains

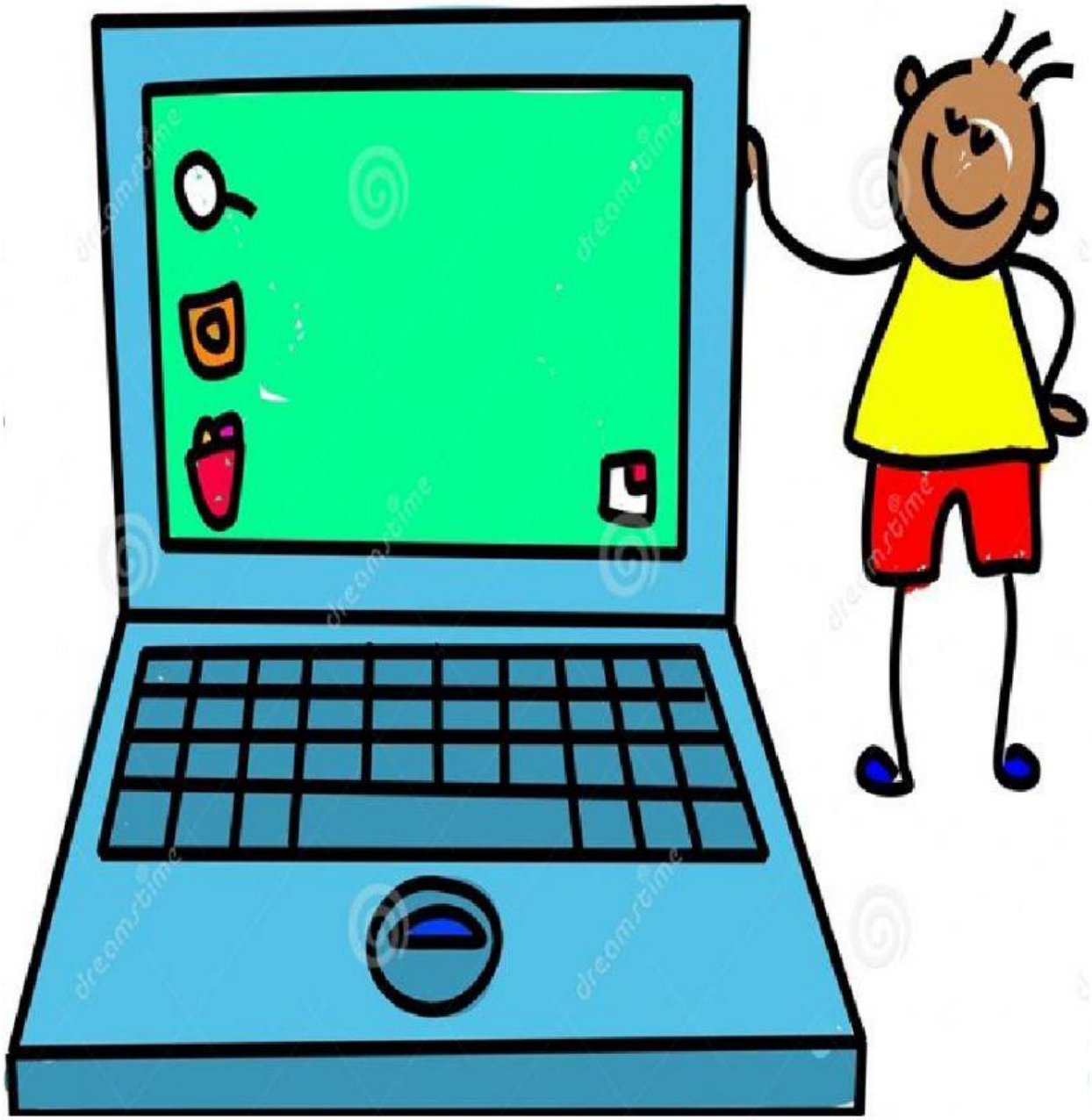

Arahan: Tonton video

Hari: Khamis
Tarikh: 03 Disember 2020
Subjek: Sains

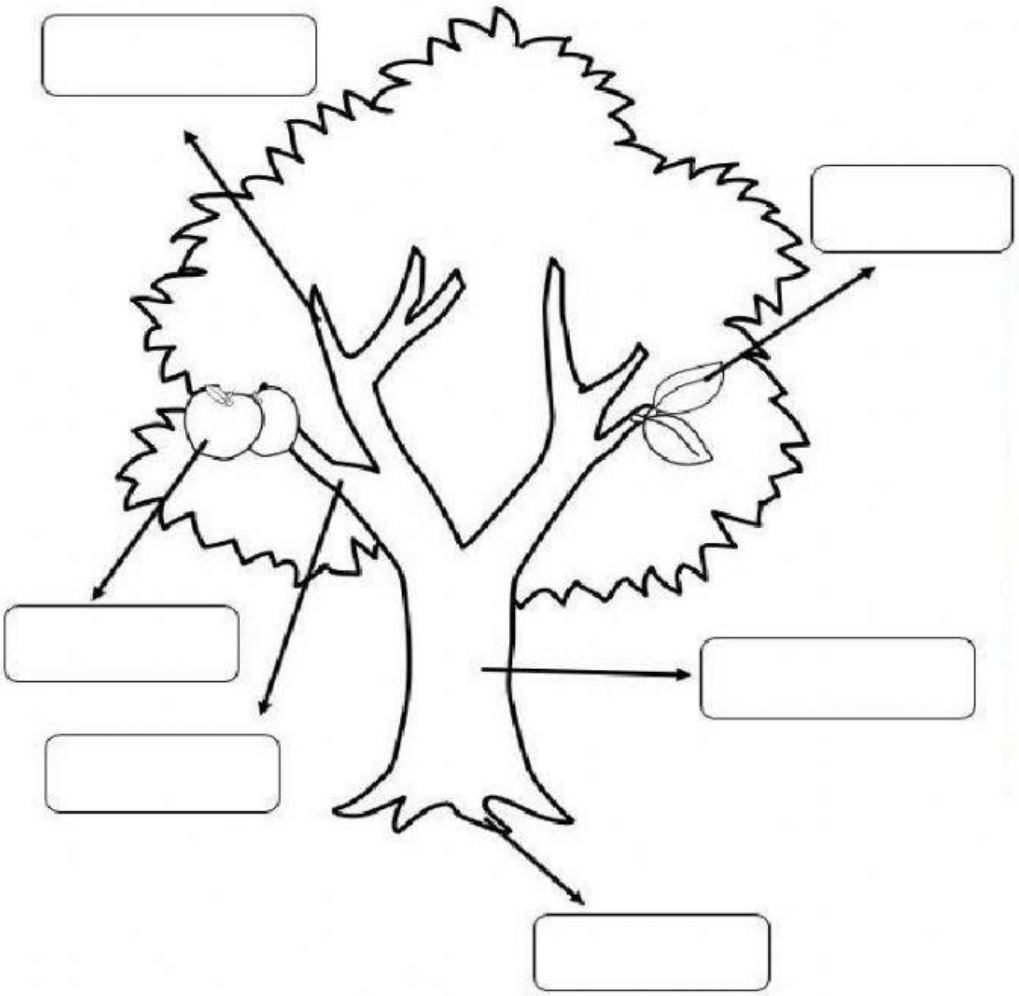

Arahan: Labelkan bahagian tumbuh – tumbuhan di bawah. Tulis jawapan yang tepat di dalam kotak yang betul.

daun | buah | dahan | batang

ranting | akar