Quanti soldi hai?

Compila la tabella per contare gli euro.

EURO	CENTESIMI
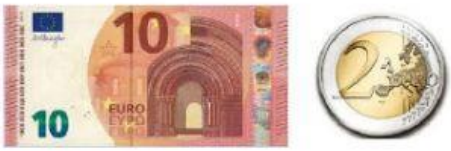	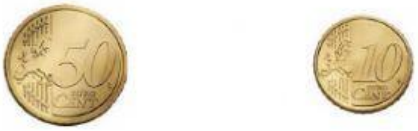
Sommo gli euro ___ +___ =_____	Sommo i centesimi _____+_____=_____
Scrivo gli euro e i centesimi divisi dalla virgola €__,____	

EURO	CENTESIMI
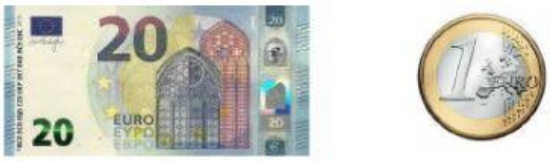	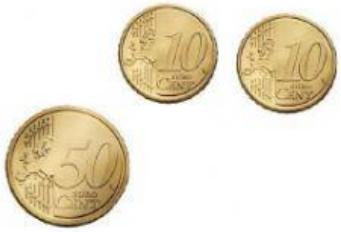
Sommo gli euro _____+____+____=____	Sommo i centesimi ___+__+__=____
Scrivo gli euro e i centesimi divisi dalla virgola €__,____	

LIVEWORKSHEETS

EURO	CENTESIMI
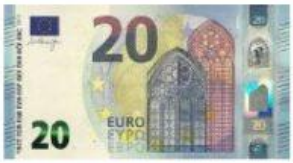 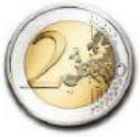 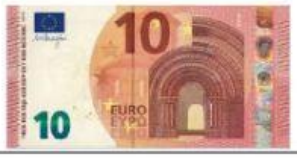	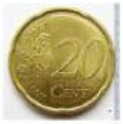 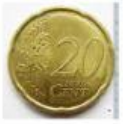 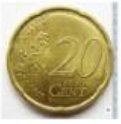
Sommo gli euro ___+___+___=___	Sommo i centesimi ___+___ +___=___
Scrivo gli euro e i centesimi divisi dalla virgola €__,____	

EURO	CENTESIMI
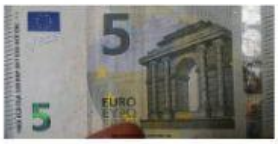 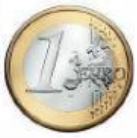	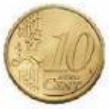 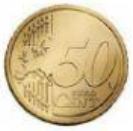
Sommo gli euro ___+___=___	Sommo i centesimi ____+___=___
Scrivo gli euro e i centesimi divisi dalla virgola €__,____	

LIVEWORKSHEETS