Latihan Matematik 6 Tahun

Disediakan oleh : Teacher Mira

What can they buy with the money they have? Choose the correct answer.

Apakah benda yang boleh dibeli oleh mereka dengan wang yang mereka ada? Pilih jawapan yang betul.

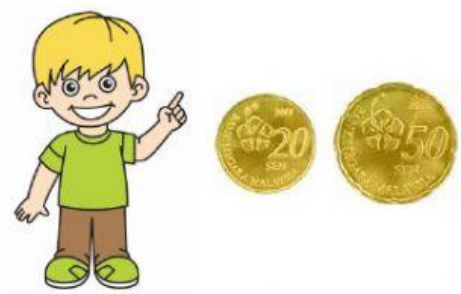	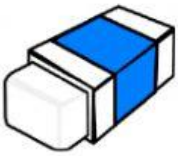 50 sen	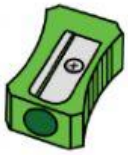 70 sen
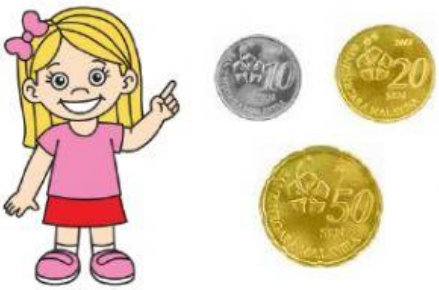	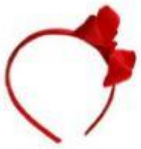 90 sen	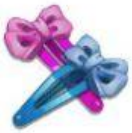 80 sen
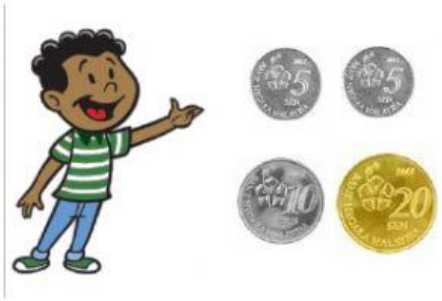	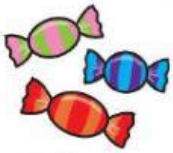 40 sen	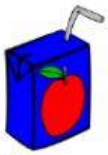 90 sen
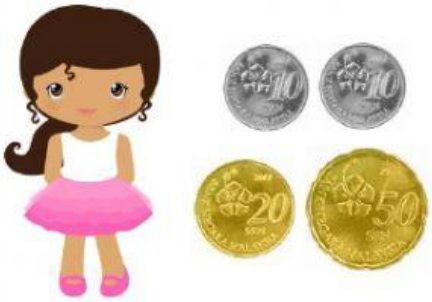	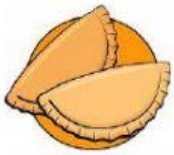 90 sen	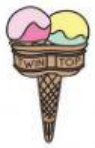 70 sen

Latihan Matematik 6 Tahun

Disediakan oleh : Teacher Mira

How much money do you need to buy each thing? Choose the correct amount.

Berapakah jumlah wang yang kamu perlukan untuk membeli setiap benda? Pilih jawapan yang menunjukkan jumlah yang betul.

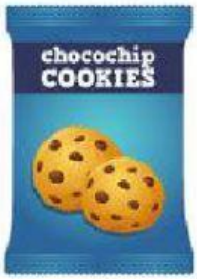 **RM 2.00**	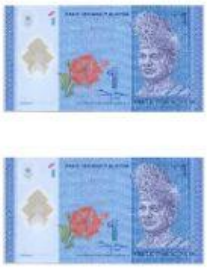	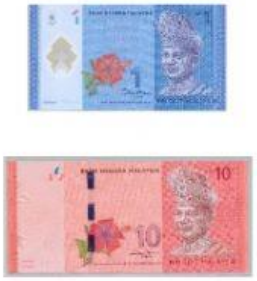	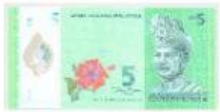
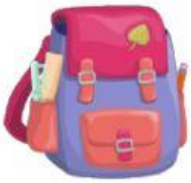 **RM 16**	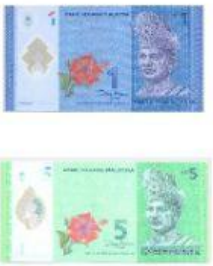	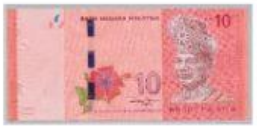	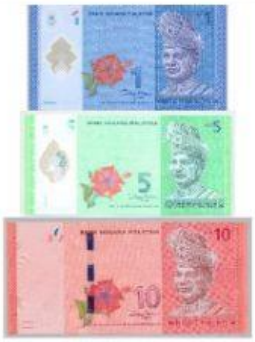
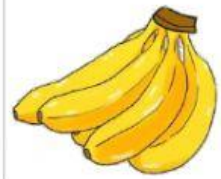 **RM 6**	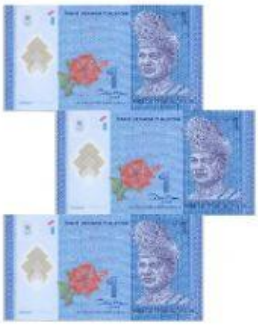	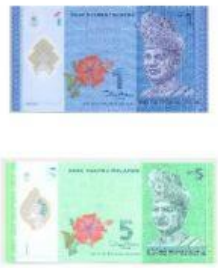	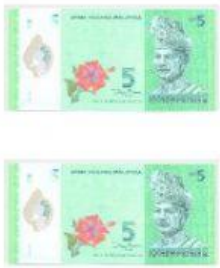
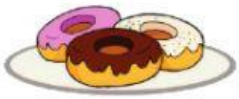 **RM 3**	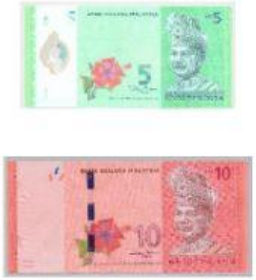	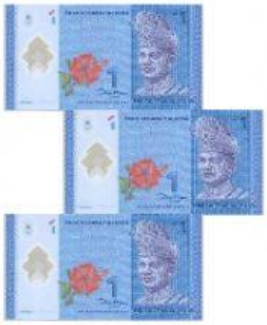	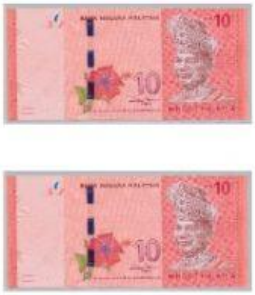