Littératie Financière 1

1- Combien il y a-t-il ?

Combien y en a-t-il dans un dollar et dans deux dollars?	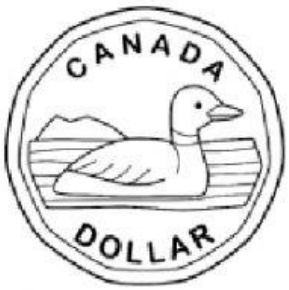	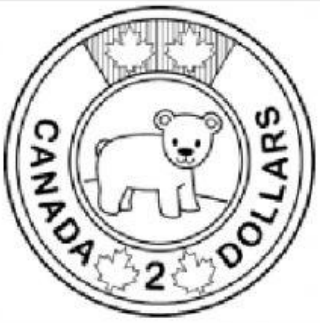
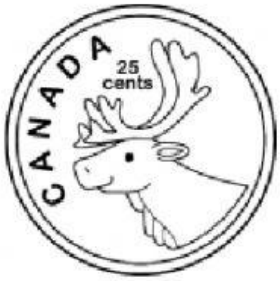		
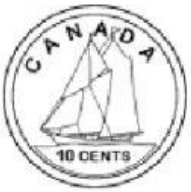		
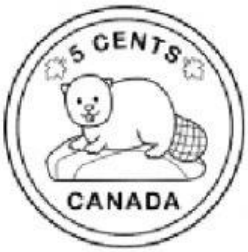		

Littératie Financière 1

2-

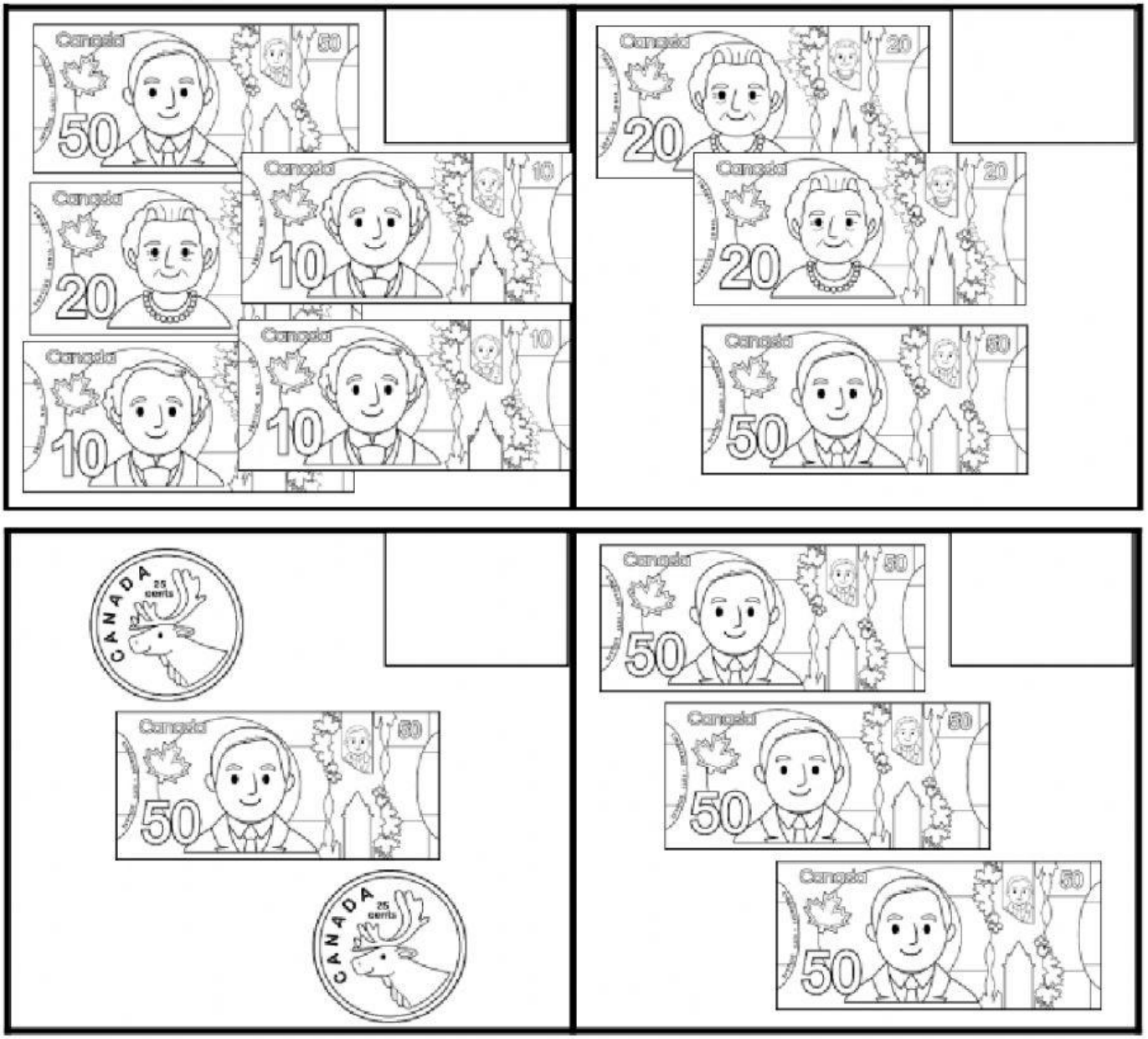

Observe bien chaque somme d'argent représentée ci-dessous et indique sa valeur dans le petit rectangle.