MAPEL PAI DAN BUDI PEKERTI

KELAS : 2

Buatlah garis penguhung sesuai dengan pasangan yang tepat

ك	●		Lam
ل	●		kaf
ج	●		ghain
غ	●		sin
س	●		Jim