FICHA INTERACTIVA DE MATEMÁTICA.

¡CONTEO DE UNO EN UNO!

1-

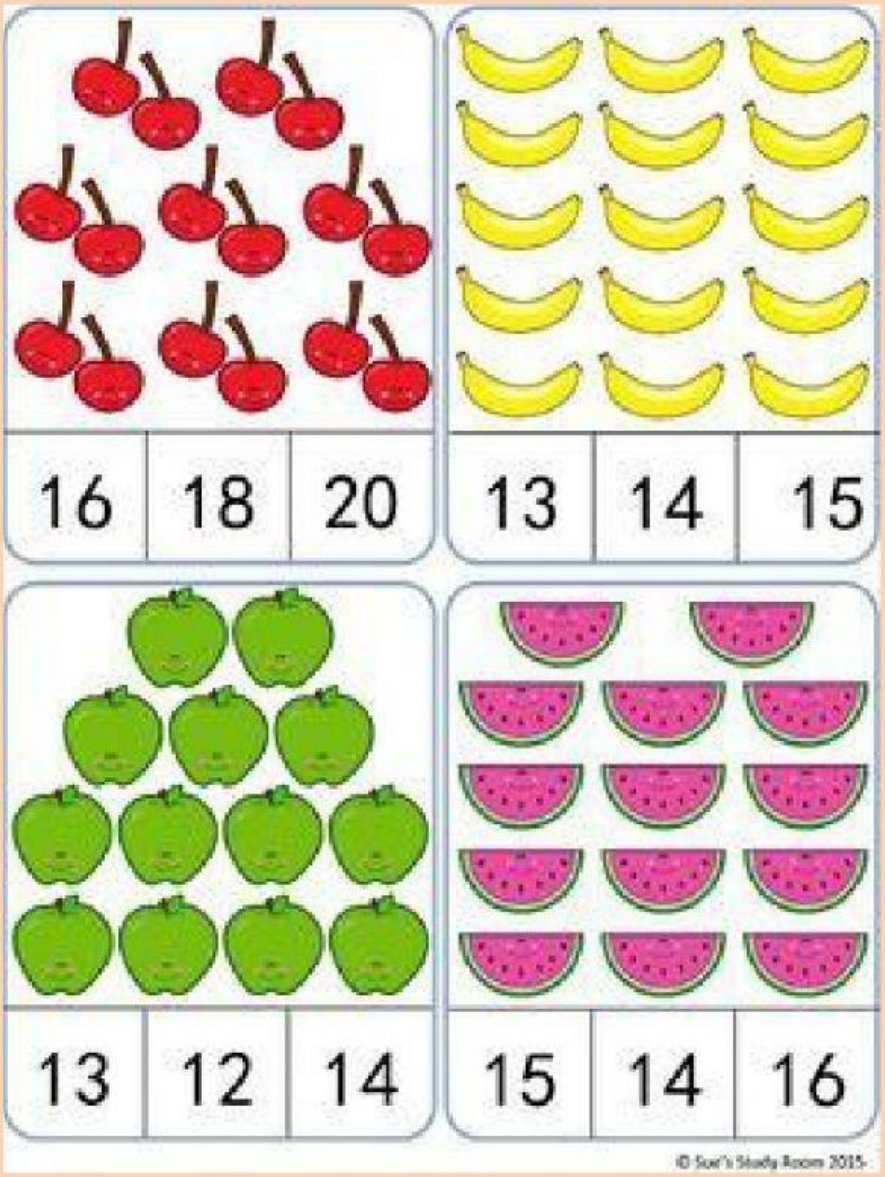

CUENTA DE UNO EN UNO. **ELIGE** EL NÚMERO QUE CORRESPONDE EN CADA CASO. ¿CUÁNTAS FRUTAS HAY?