姓名：_____ 班级：_____

# 植物

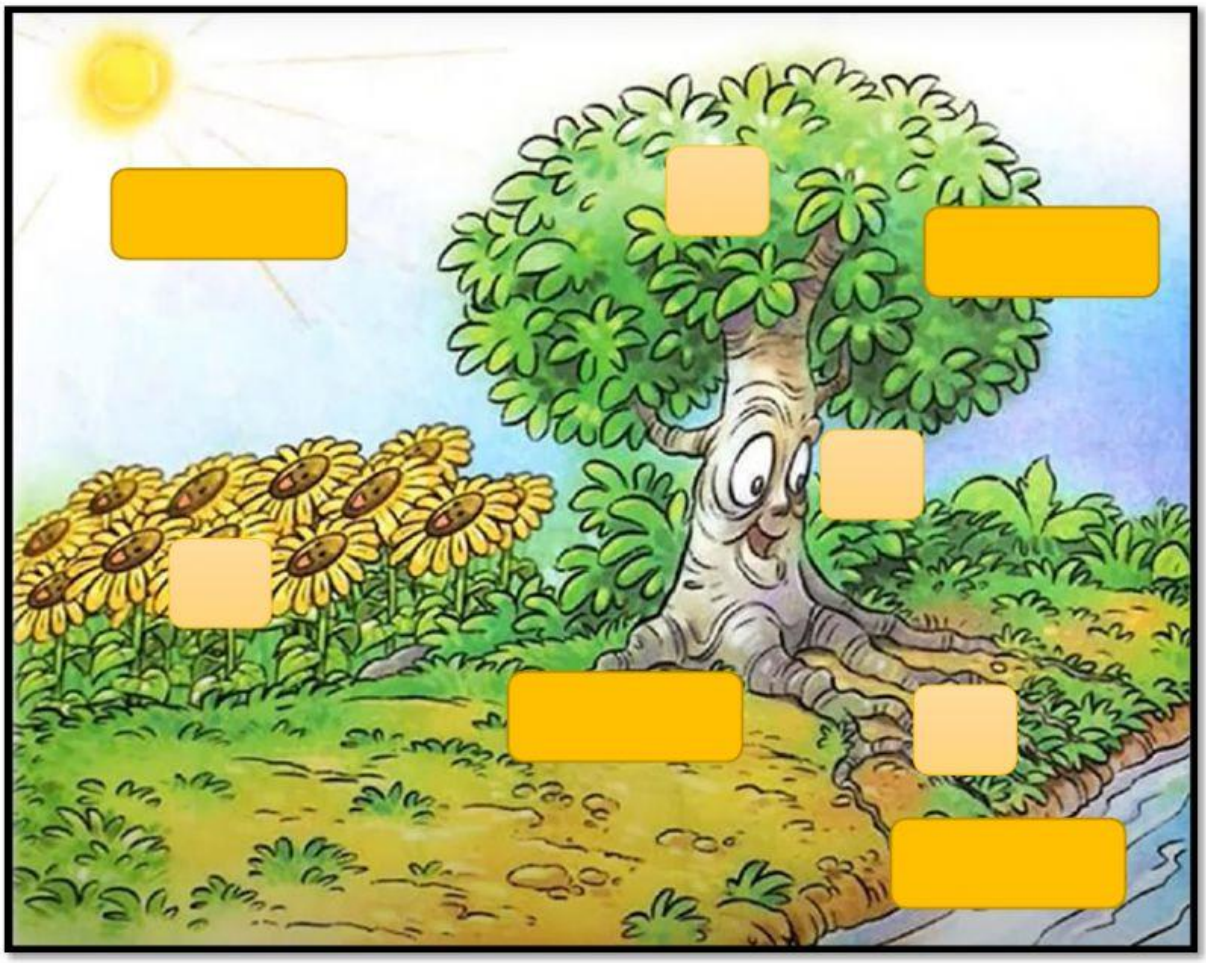

配一配植物的部位和其基本需求。

阳光　水分　养分　空气

根　叶　茎　花

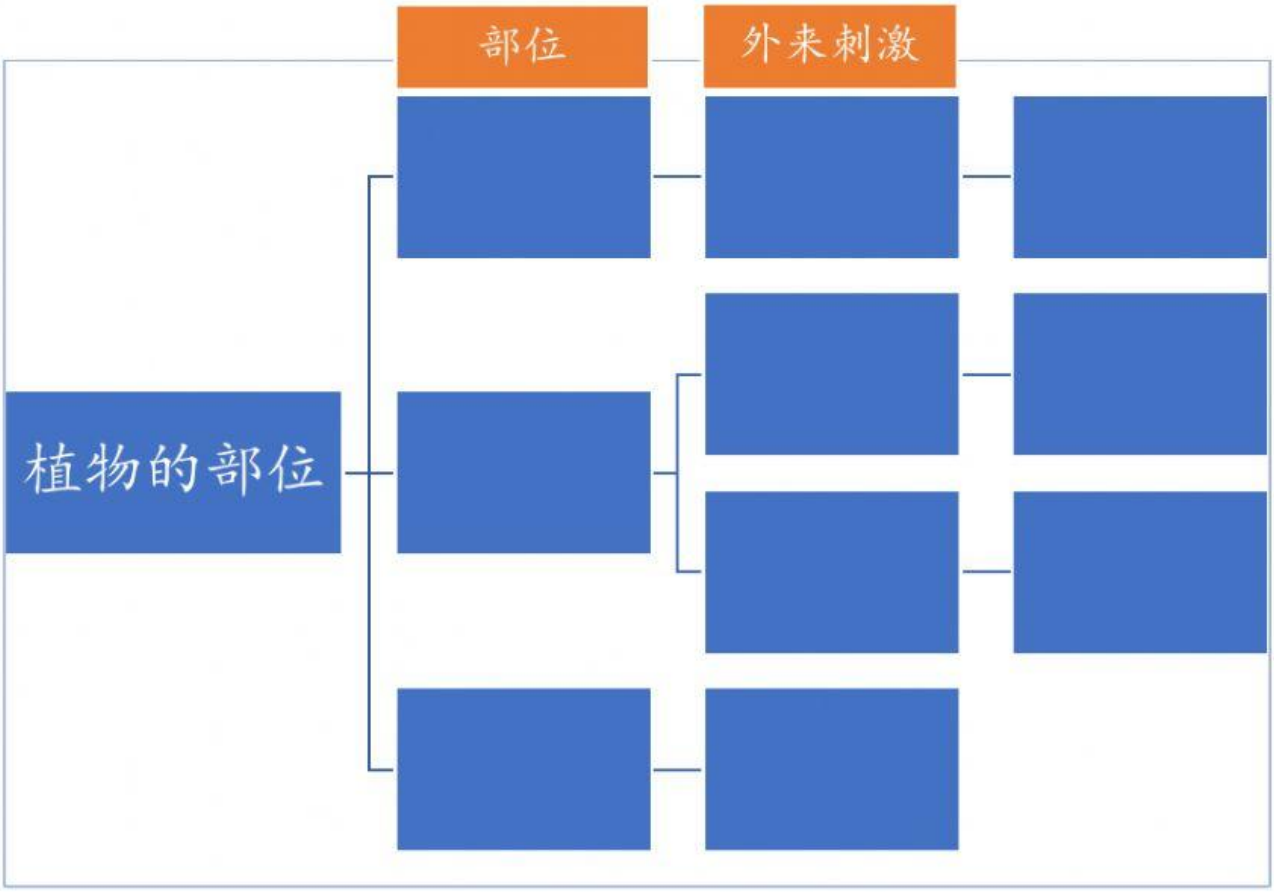

植物会对哪些外来刺激产生反应？完成下表。

| | | | |
|---|---|---|---|
| 阳光 | 根 | 叶子 | 向地性 |
| 地心引力 | 水 | 向光性 | 向水性 |
| | 触动 | 嫩芽，茎，叶子，花 | |

# 光合作用

配一配。

水　糖　叶绿素　阳光　二氧化碳　氧气

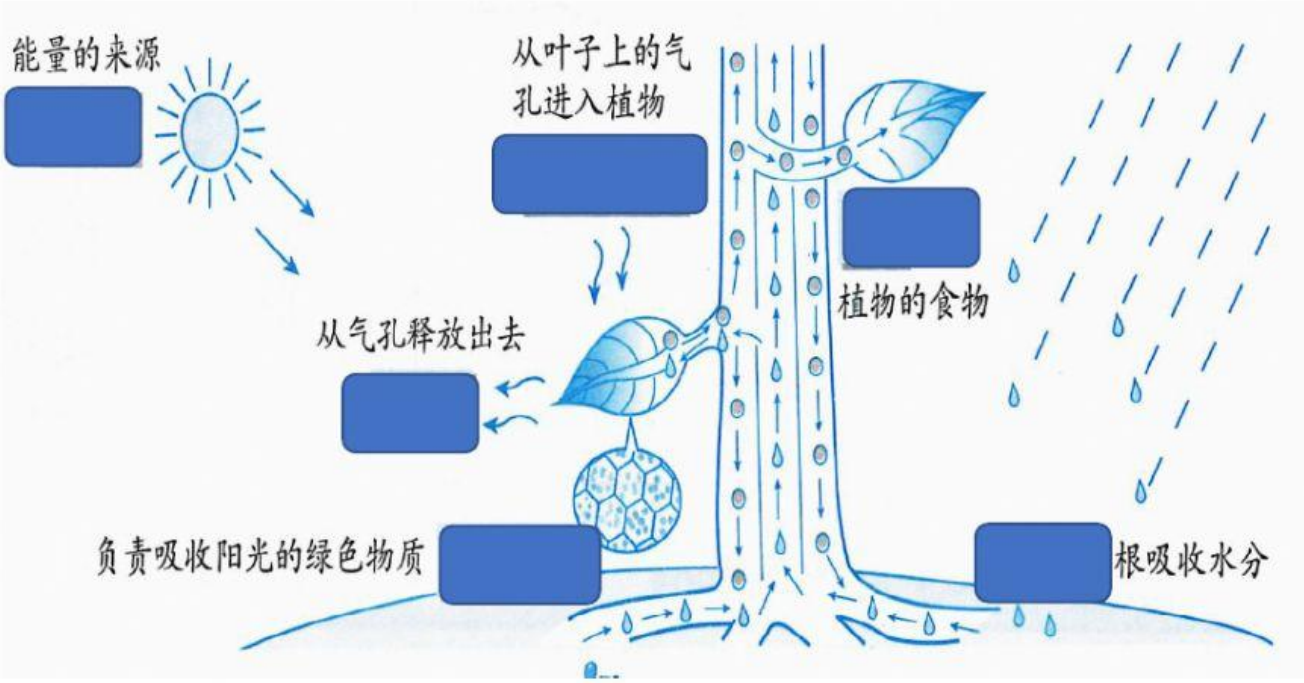


完成光合作用的化学方程式。

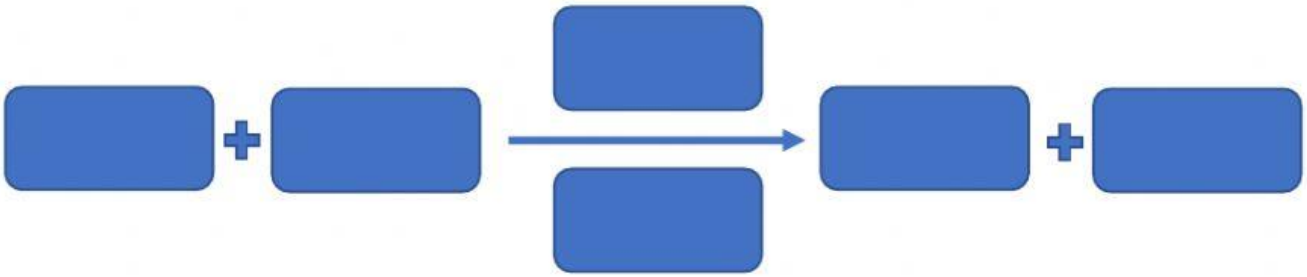

糖是植物的_____。植物会把多余的糖转换成_____，

并储存在_____、_____、茎或种子里。