CLASIFICACIÓN DE POLÍGONOS

1. Completa la tabla indicando el nombre del polígono, el número de lados, vértices y ángulos y si es regular o irregular.

DIBUJO DEL POLÍGONO	NOMBRE DEL POLÍGONO	Nº DE LADOS	Nº DE VÉRTICES	Nº DE ÁNGULOS	REGULAR/ IRREGULAR
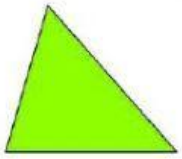					
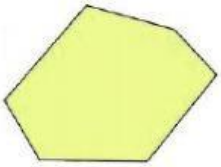					
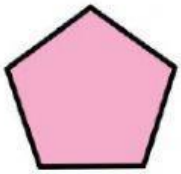					
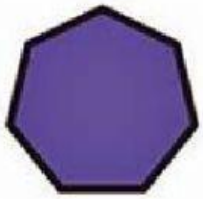					
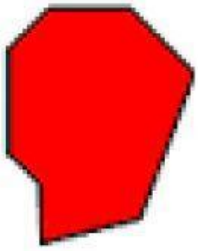					

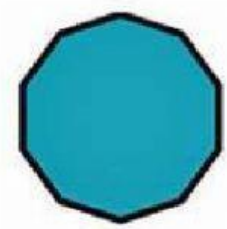					
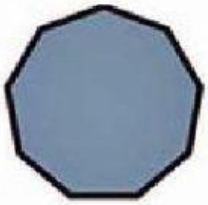					
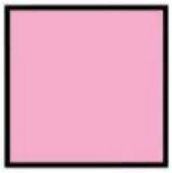					

2. Calcula el perímetro de estas figuras y únelo con la respuesta correcta.

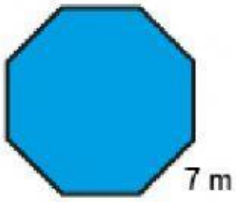

P = 45 m

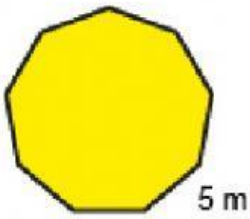

P = 60 m

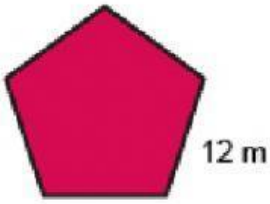

P = 56 m