Escribe el número que está antes.

a) 225

b) 110

c) 301

d) 500

e) 790

f) 400

Escribe el número que está después.

a) 104

b) 269

c) 200

d) 399

e) 409

f) 599

LIVEWORKSHEETS