LEMBAR KERJA SISWA 1

# PENGENALAN PERANGKAT KOMPUTER

| | |
|---|---|
| **Nama Siswa** | |
| **Kelas** | |
| **Hari / Tanggal** | |

Dari bentuk dan ciri benda berikut, kategorikan perangkat keras tersebut dalam kelompok input, prosesor, output, atau storage.

| No | Gambar | Nama perangkat | Input device | Proses device | Output device | Storage device |
|---|---|---|---|---|---|---|
| 1 | 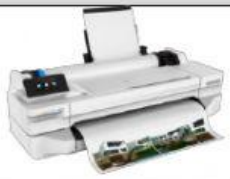 | | | | | |
| 2 | 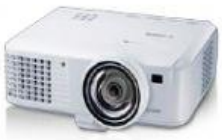 | | | | | |
| 3 | 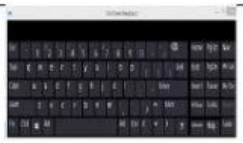 | | | | | |
| 4 | 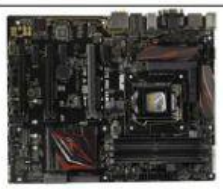 | | | | | |
| 5 | 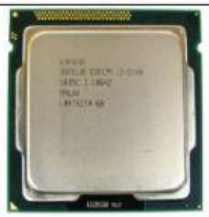 | | | | | |
| 6 | 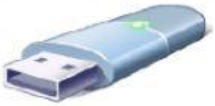 | | | | | |
| 7 | 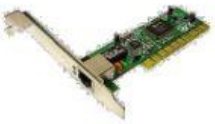 | | | | | |

LIVEWORKSHEETS

| No | Gambar | Nama Aplikasi | System Operasi | Program Aplikasi | Program Pelengkap | Bahasa Pemrograman |
|---|---|---|---|---|---|---|
| 8 | | | | | | |
| 9 | | | | | | |
| 10 | | | | | | |
| 11 | | | | | | |
| 12 | | | | | | |
| 13 | | | | | | |
| 14 | | | | | | |

LIVEWORKSHEETS