Αριστερά – Δεξιά

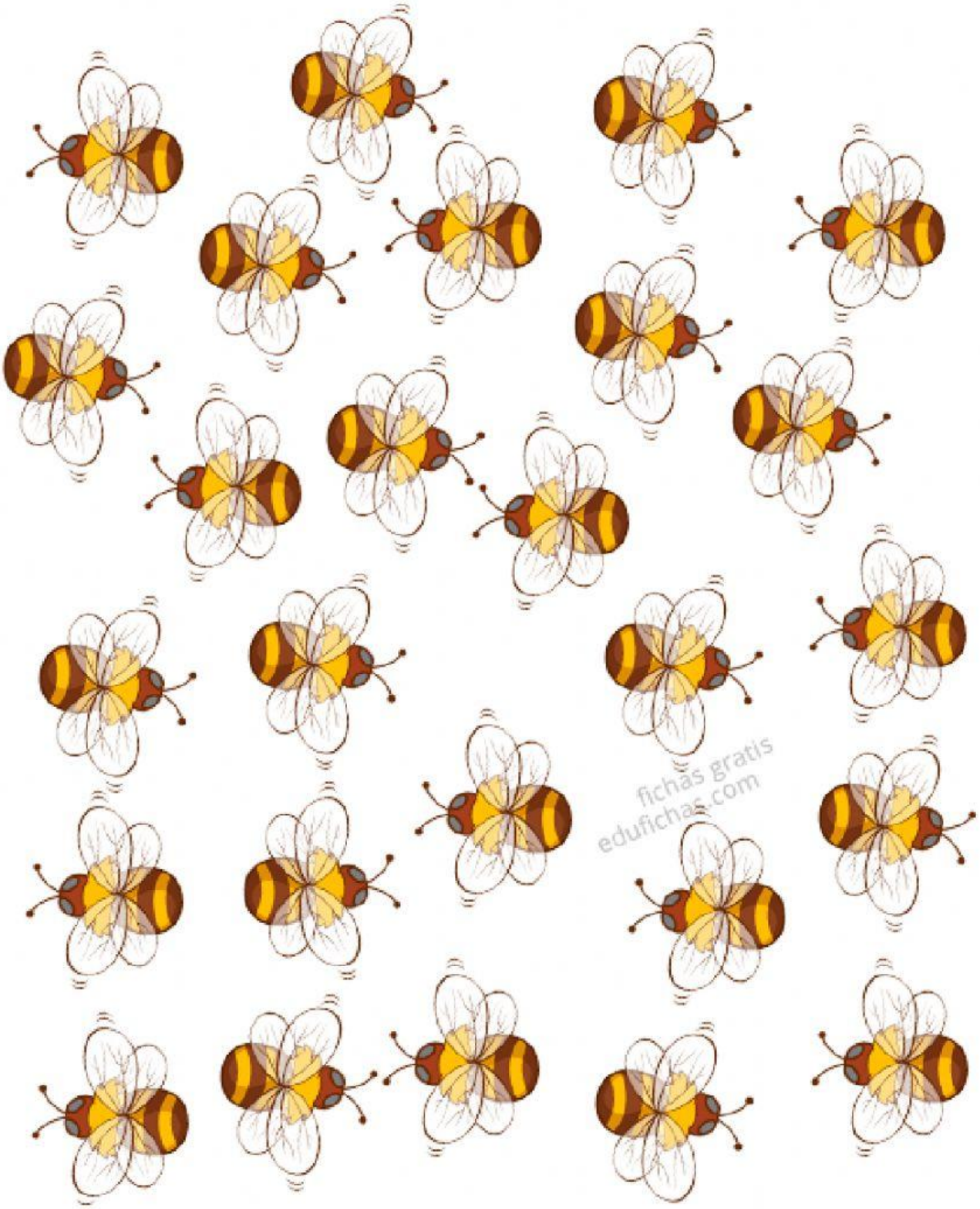

Βρες τις μέλισσες που κινούνται προς τα δεξιά.

LIVEWORKSHEETS

Αριστερά – Δεξιά

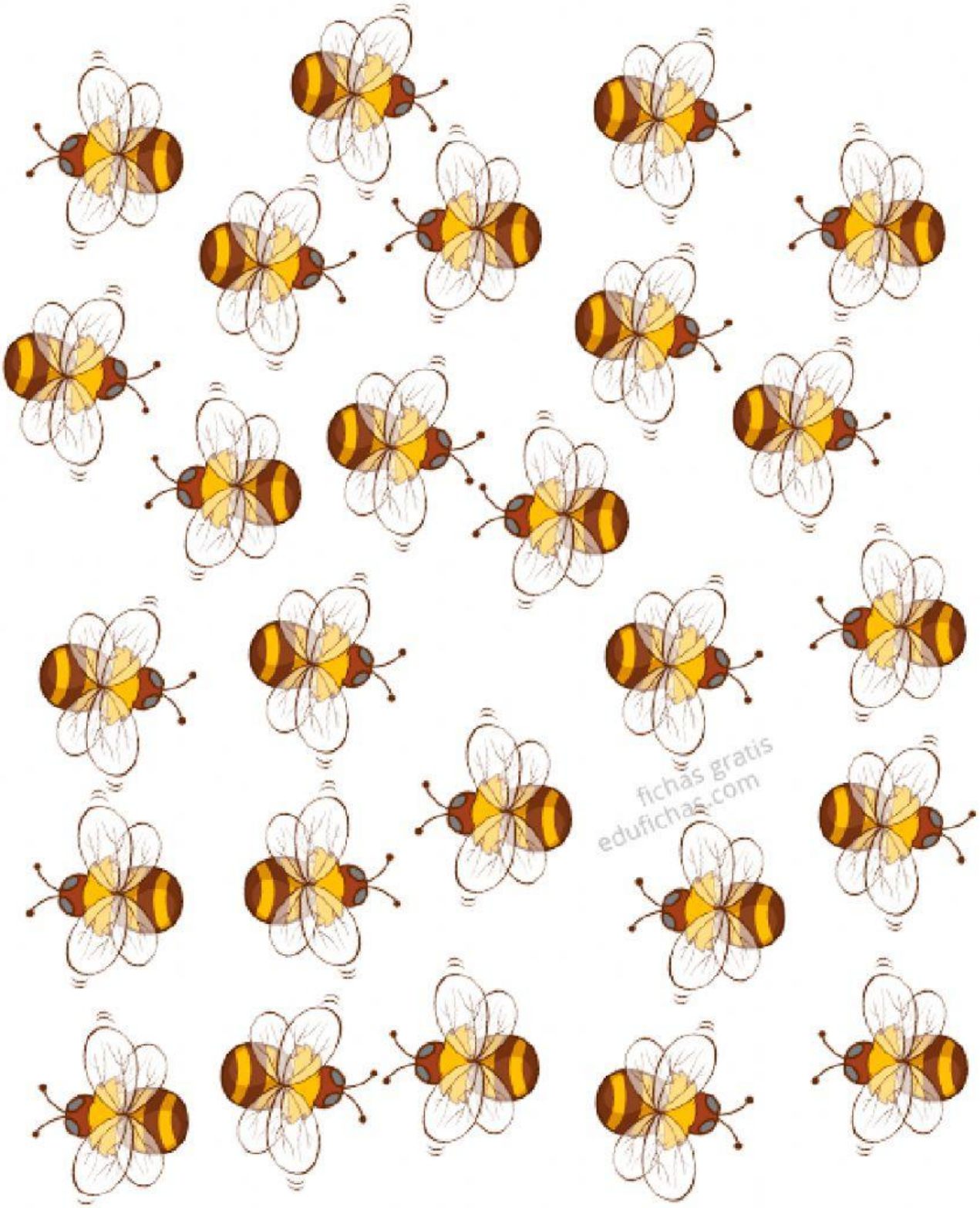

Βρες τις μέλισσες που κινούνται προς τα αριστερά.

LIVEWORKSHEETS