Sumatif Tengah Semester Ganjil 2022/2023

SMPN 4 Jember

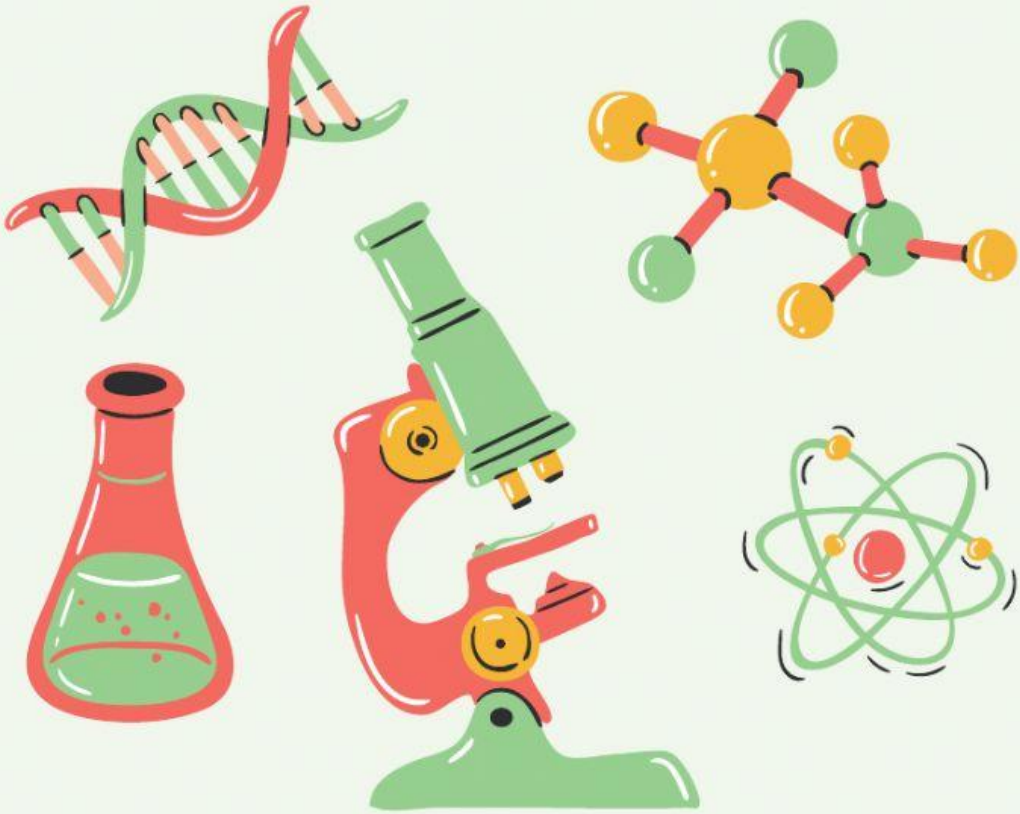

This test belongs to:

Nama Lengkap:

Kelas/No. Absen:

LIVEWORKSHEETS

Cabang Ilmu Sains

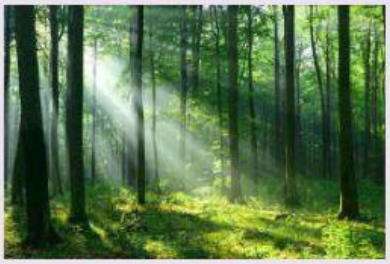

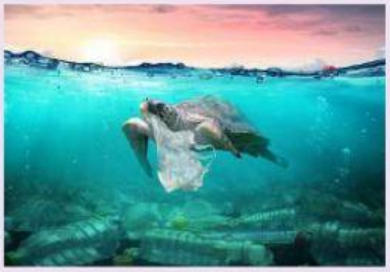

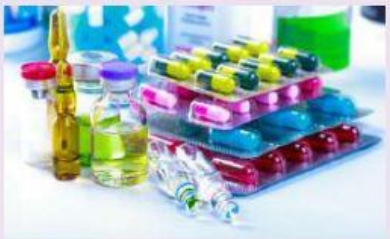

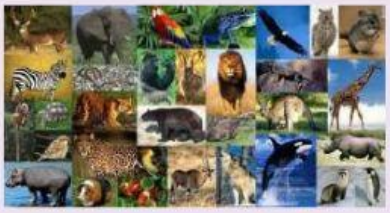

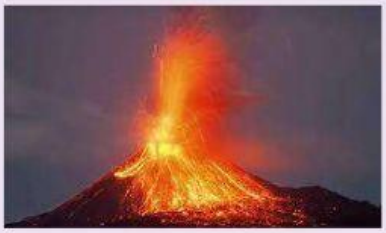

Pasangkan gambar berikut dengan jawaban yang ada dalam kotak yang telah disediakan!

farmasi

botani

zoologi

vulkanologi

ekologi

LIVEWORKSHEETS

TEKA TEKI SILANG

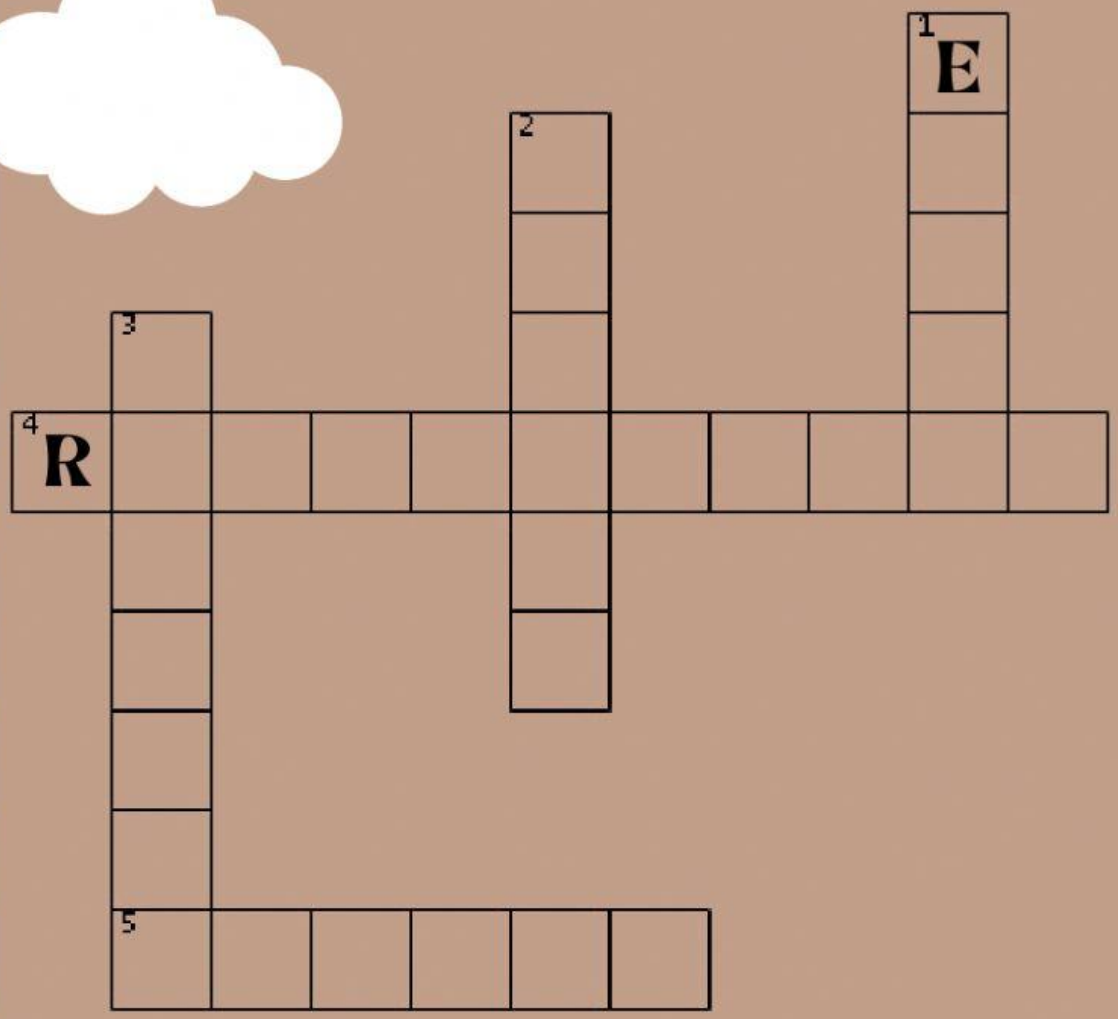

ACROSS

4. Albert Einstein adalah seorang ilmuwan jenius dunia yang mendalami ilmu fisika dan terkenal dengan penemuannya tentang teori ....

5. Penemu medan gravitasi setelah melihat fenomena apel jatuh ....

DOWN

1. Nama depan seorang ilmuwan asal Indonesia yang menemukan katalis baru untuk sel bahan bakar adalah ....

2. Penemu teori Crack pada pesawat adalah ....

3. Alexander Graham Bel adalah penemu ....

LIVEWORKSHEETS

METODE ILMIAH

SUSUNLAH LANGKAH-LANGKAH METODE ILMIAH DENGAN TEPAT!

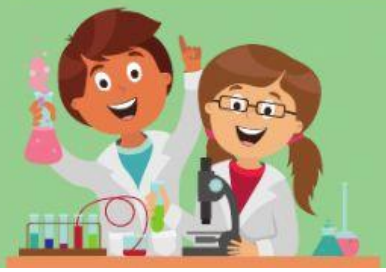

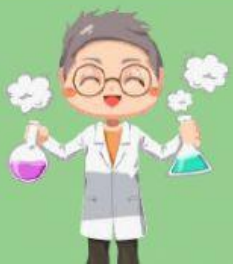

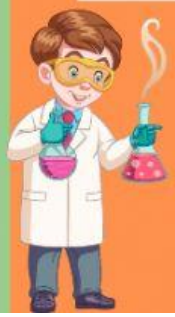

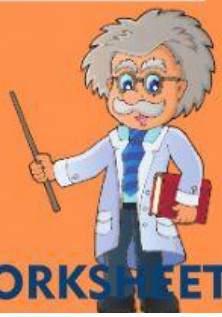

1

2

3

4

5

6

EKSPERIMEN

HIPOTESIS

DATA

KESIMPULAN

OBSERVASI

RANCANGAN PERCOBAAN

LIVEWORKSHEETS

Besaran Pokok

Isilah titik-titik dengan besaran atau satuannya dalam SI!

Waktu

.....

Kilogram

.....

Intensitas Cahaya

.....

Ampere

.....

Panjang

.....

Kelvin

.....

Jumlah Zat

.....

LIVEWORKSHEETS

KOMIK 1

ALAT UKUR

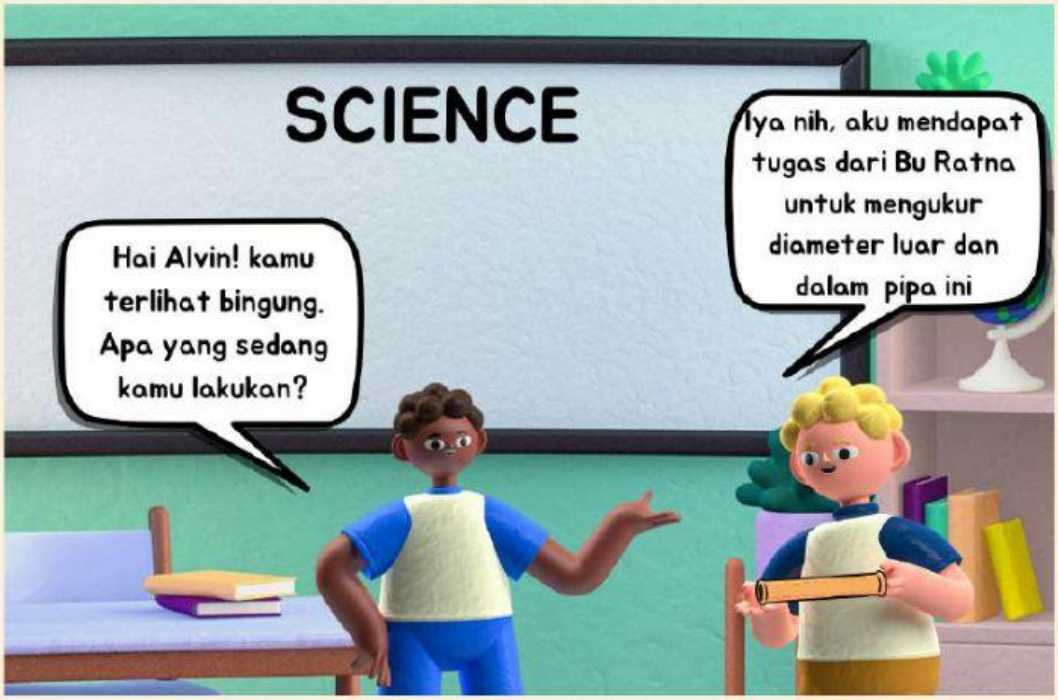

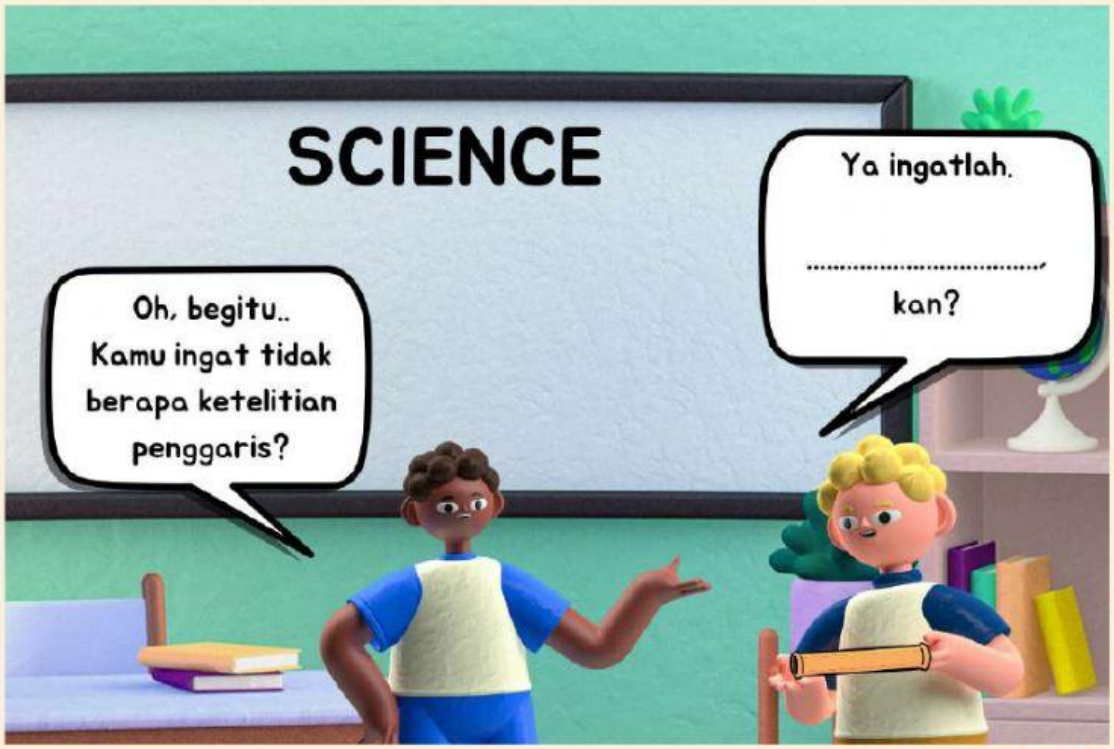

Simak komik berikut kemudian isilah titik dengan jawaban yang benar.

1 milimeter | 1 centimeter | 1 kilogram

LIVEWORKSHEETS

jangka sorong

penggaris

neraca

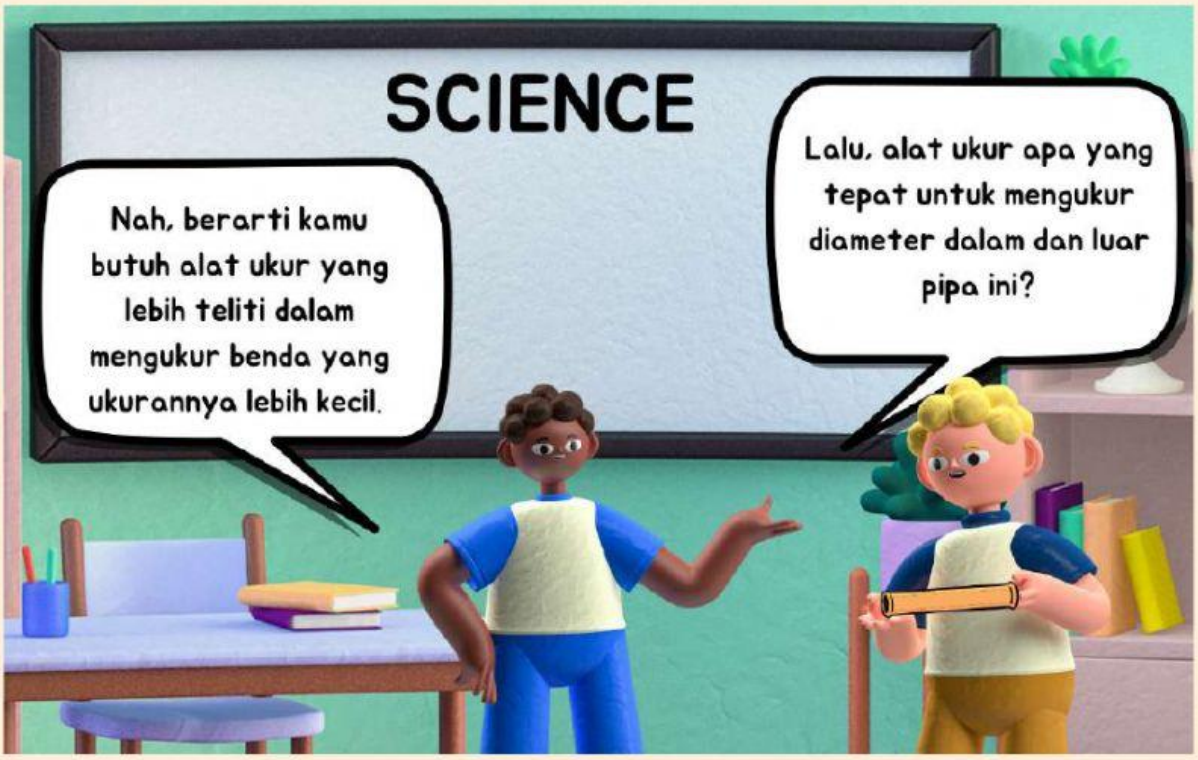

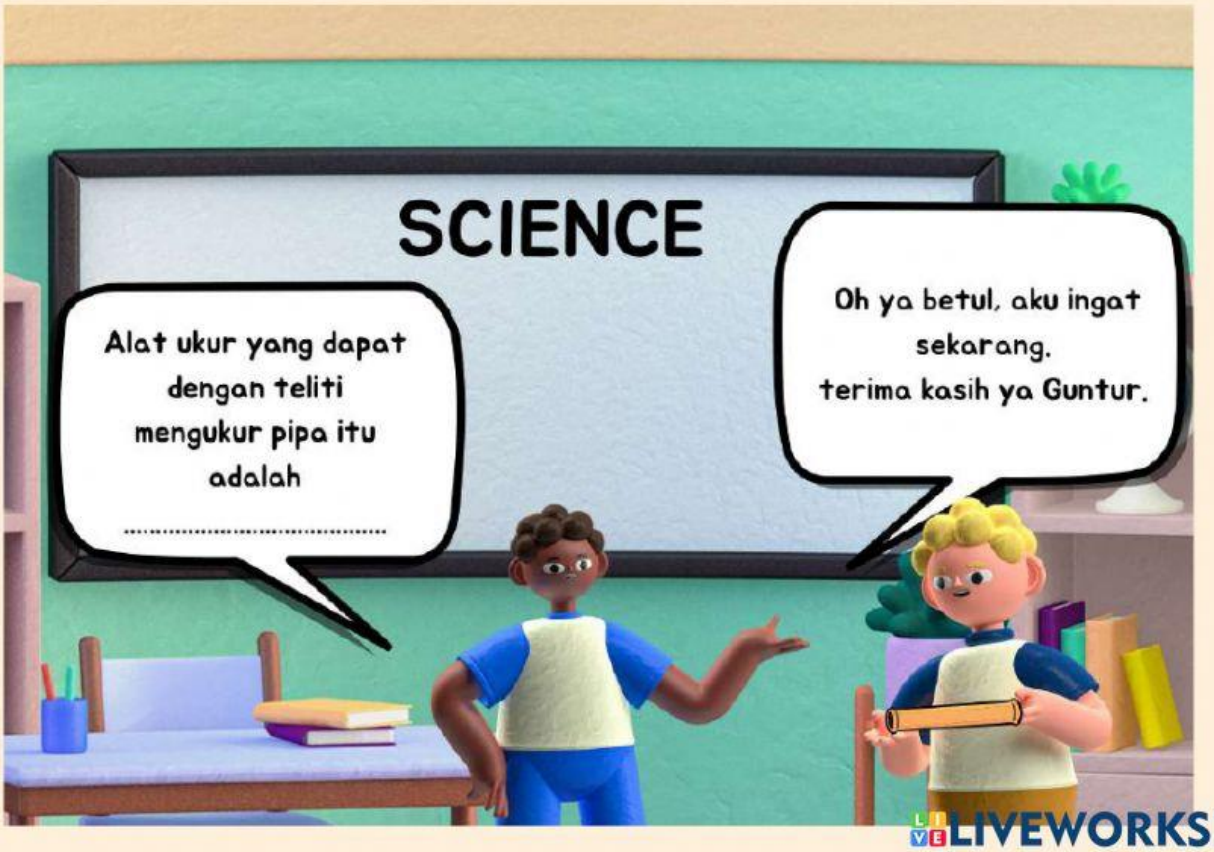

LIVEWORKSHEETS

KOMIK 2

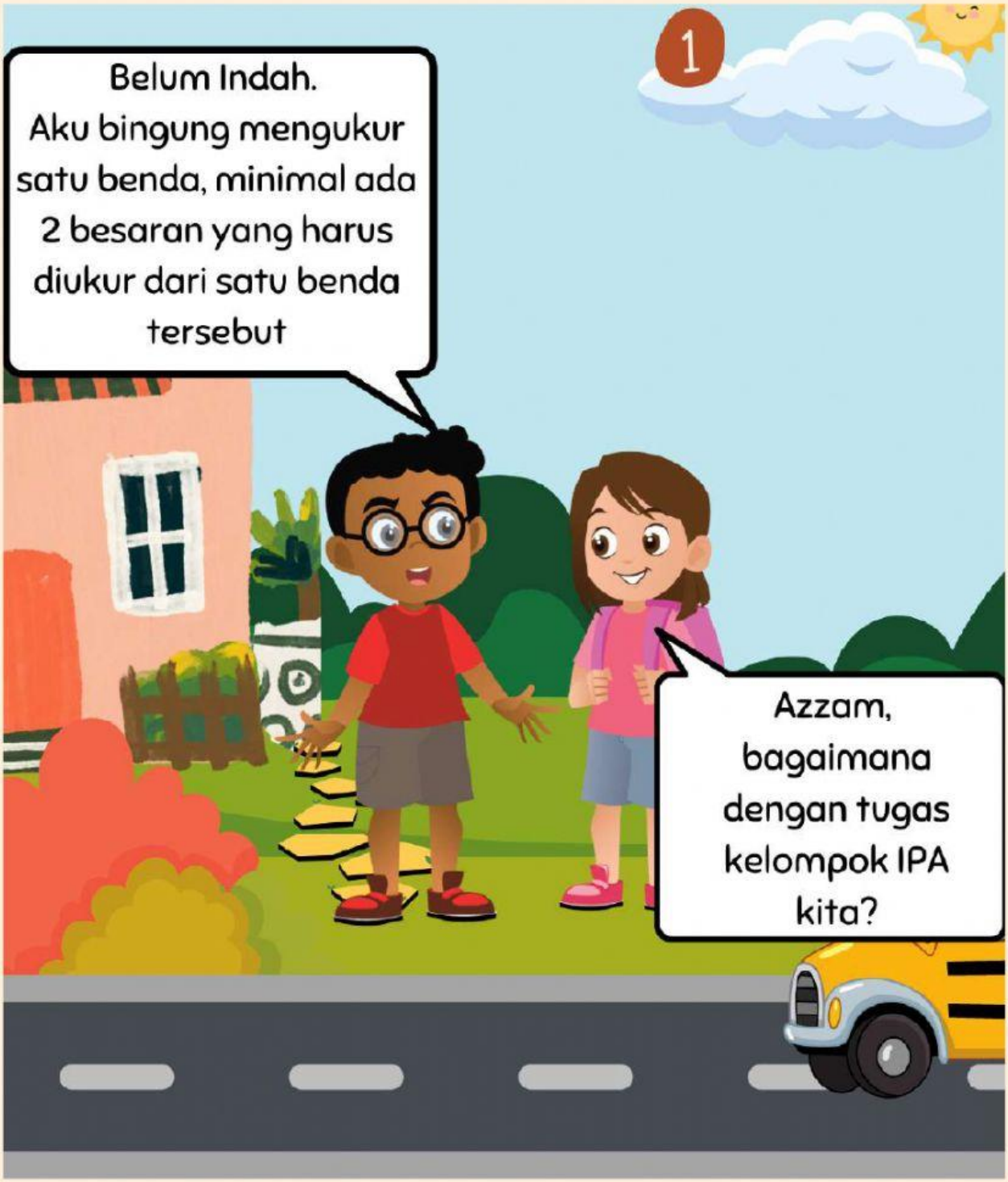

LIVEWORKSHEETS

panjang

massa

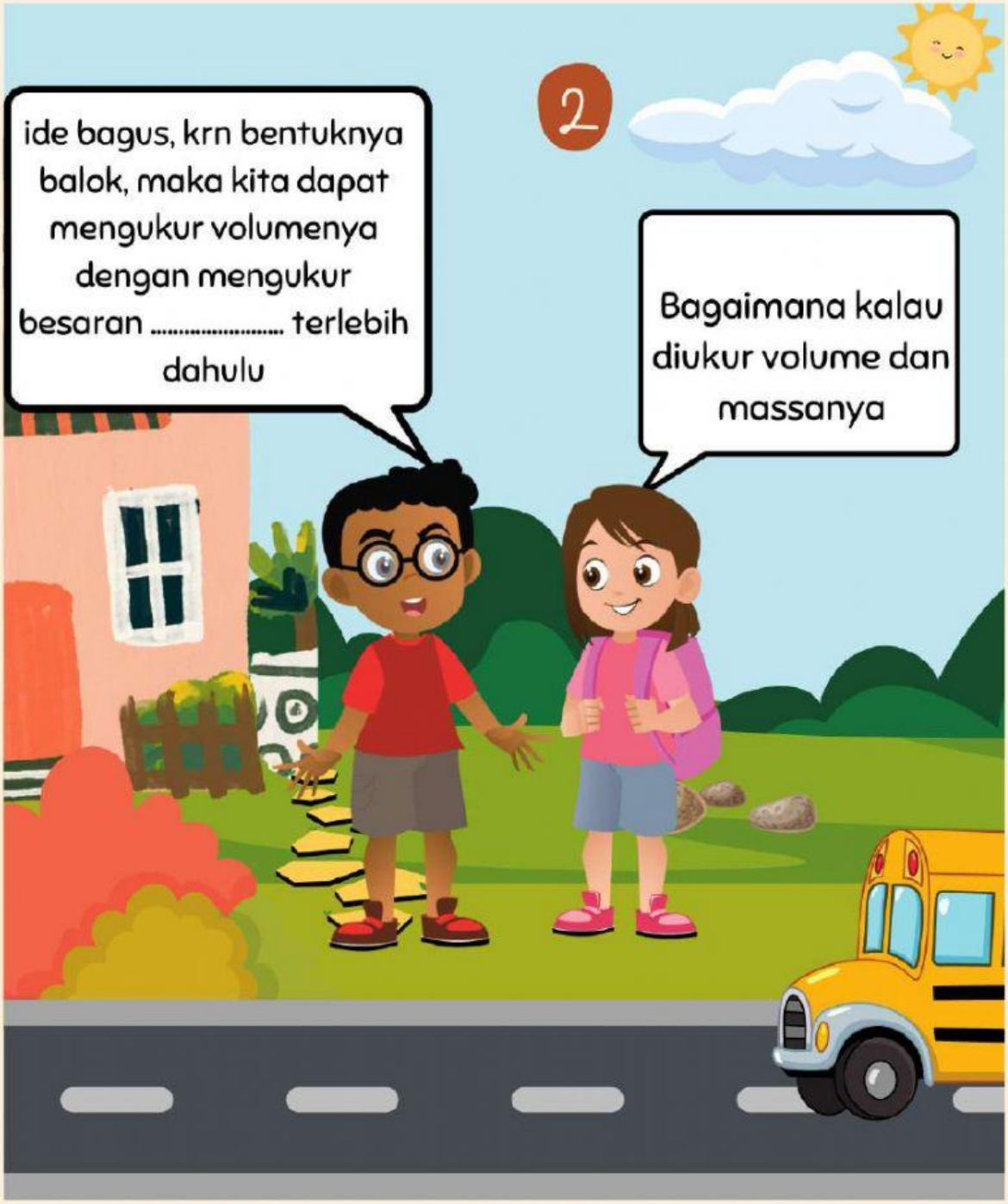

LIVEWORKSHEETS