	Matemática *Prof.ª Ana Lucia Maia*	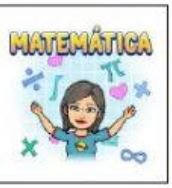
	Atividade Contínua **Em 17/05/2022**	
	Nome: **Nº _____ 7º ano**	

1.

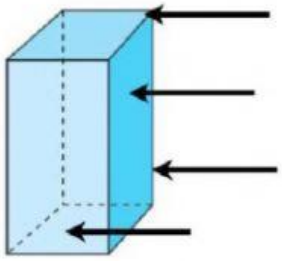

Coloque cada elemento em seu lugar e responda as perguntas:

vértice	base	aresta	face

Como se chama esta figura?	
Quantas bases tem?	
Qual a classificação, Prisma ou pirâmide?	

2. Selecione a opção correta:

	Nome da figura	Base	Faces laterais	Nº de arestas
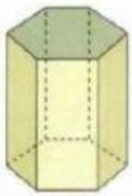				
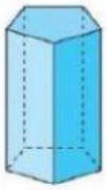				
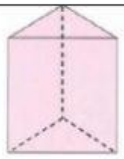				

LIVEWORKSHEETS

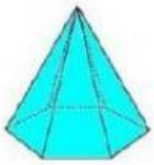				
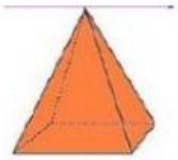				

3. Escreva **o nome de algum objeto do seu dia a dia** que tem a forma de um não poliedro:

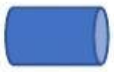	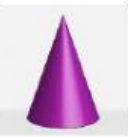	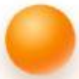

4.

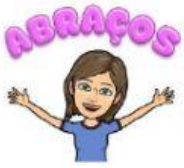

Aplicando a Teoria de Euler, complete a tabela:

poliedro	vértices	faces	arestas
Octaedro	6		12
Dodecaedro	20	12	
Pirâmide quadrangular		5	8

LIVEWORKSHEETS