SUMA LAS PATAS DE LA ESTRELLA DE ...

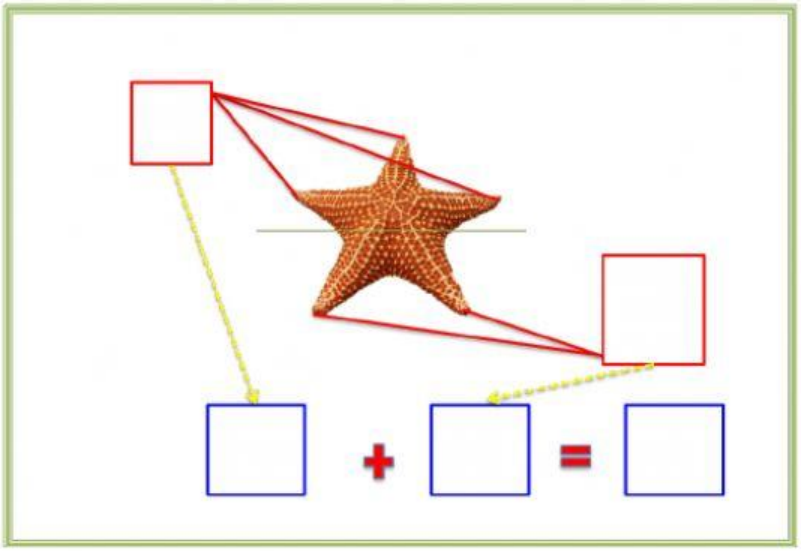

(ESCRIBE EL NOMBRE DEL ANIMAL)

UNE CADA REGLETA CON EL NÚMERO QUE REPRESENTA:

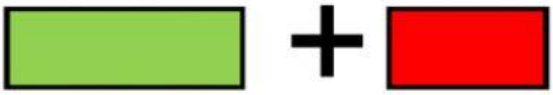

2

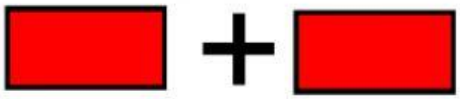

4

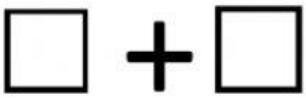

5

LA SEÑO LAURA G. C.