Write what shape each real object is

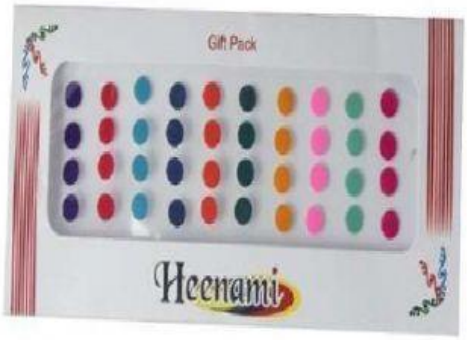

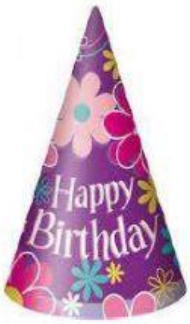

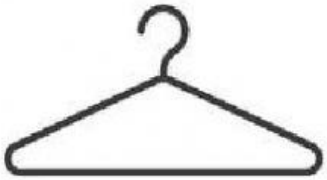

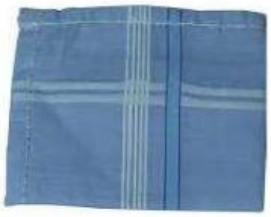

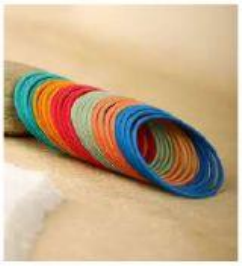

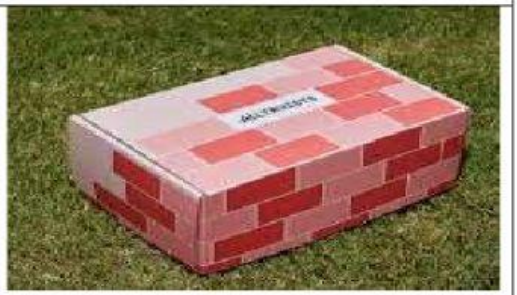

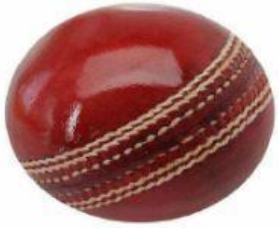

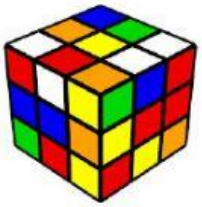

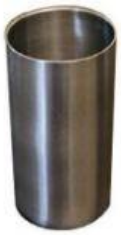

cone	cylinder	triangle	rectangle	sphere
circle	cuboid	cube	square	

LIVEWORKSHEETS