ชื่อ _____ ชั้น _____ เลขที่ _____

พันธุศาสตร์
ใบงานที่5

คำชี้แจง : เติมคำตอบลงในช่องว่างให้ถูกต้อง

trisomy21 | monosomy X | cri-du-chat syndrome

Down's syndrome | Turner syndrome

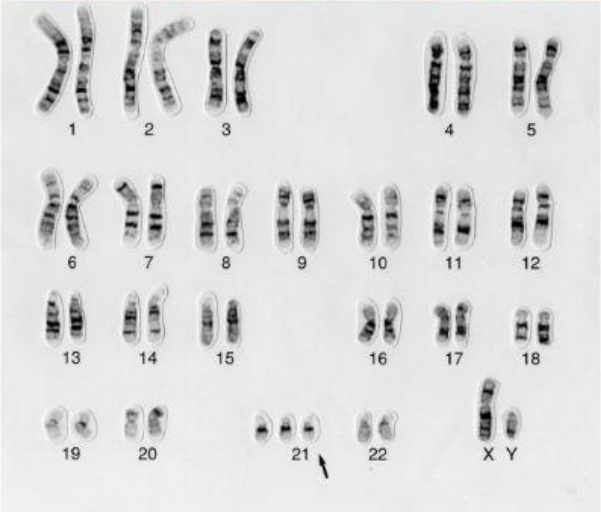

จากภาพ chromosome คู่ที่ .....มีการ.....
เรียกว่า _____

โดยโรคนี้จะเรียกว่า _____

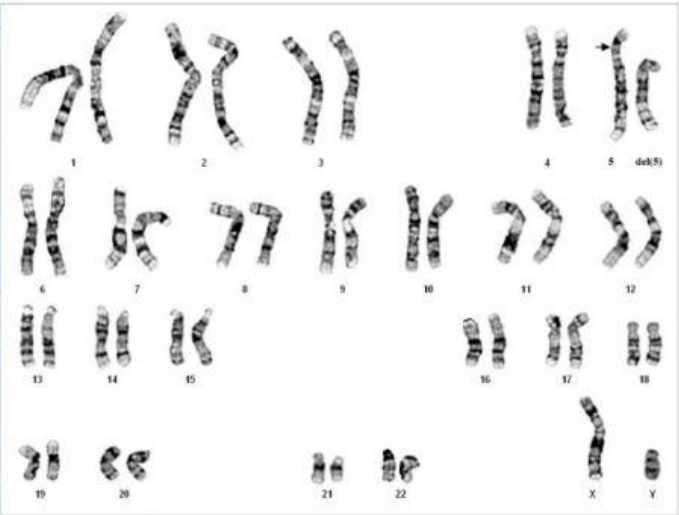

จากภาพ chromosome คู่ที่ .....มีการ.....
โดยโรคนี้จะเรียกว่า _____

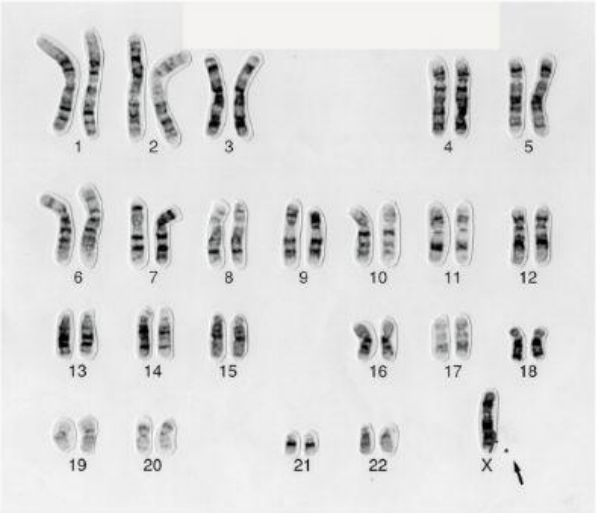

จากภาพ chromosome คู่ที่ .....มีการ.....
เรียกว่า _____

โดยโรคนี้จะเรียกว่า. _____

LIVEWORKSHEETS