Nama :

1.

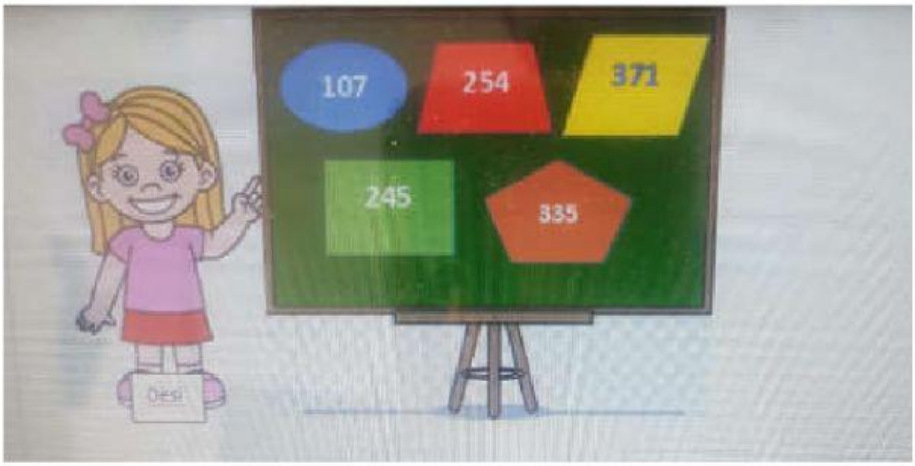

Kartu bilangan tersebut bila diurutkan dari bilangan terkecil adalah…

a.

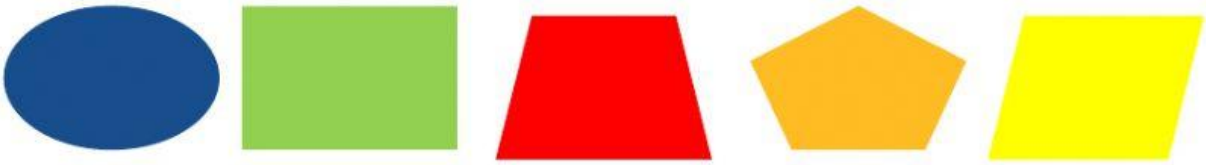

b.

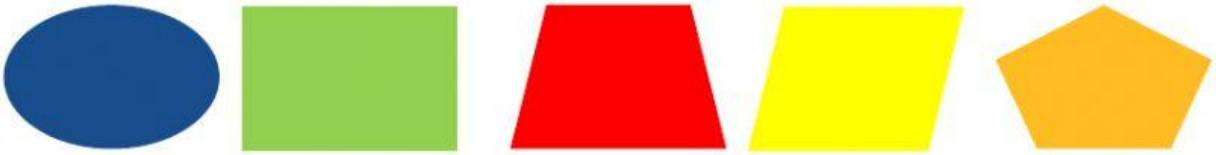

c.

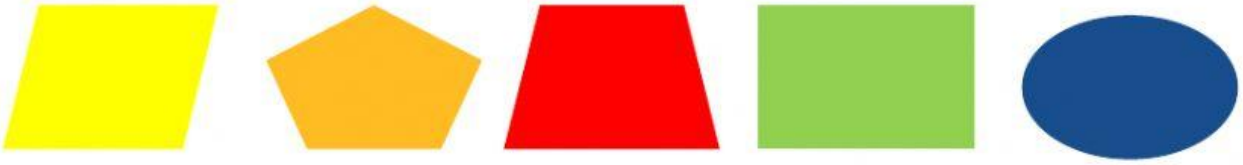

d.

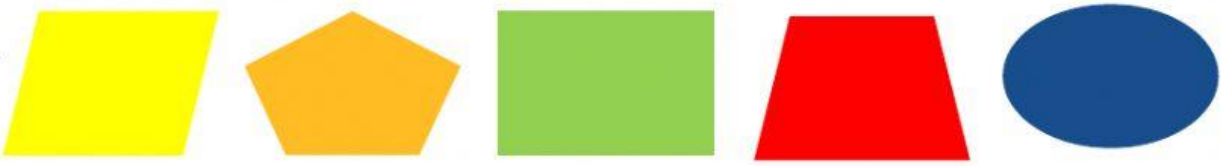

LIVEWORKSHEETS

2.

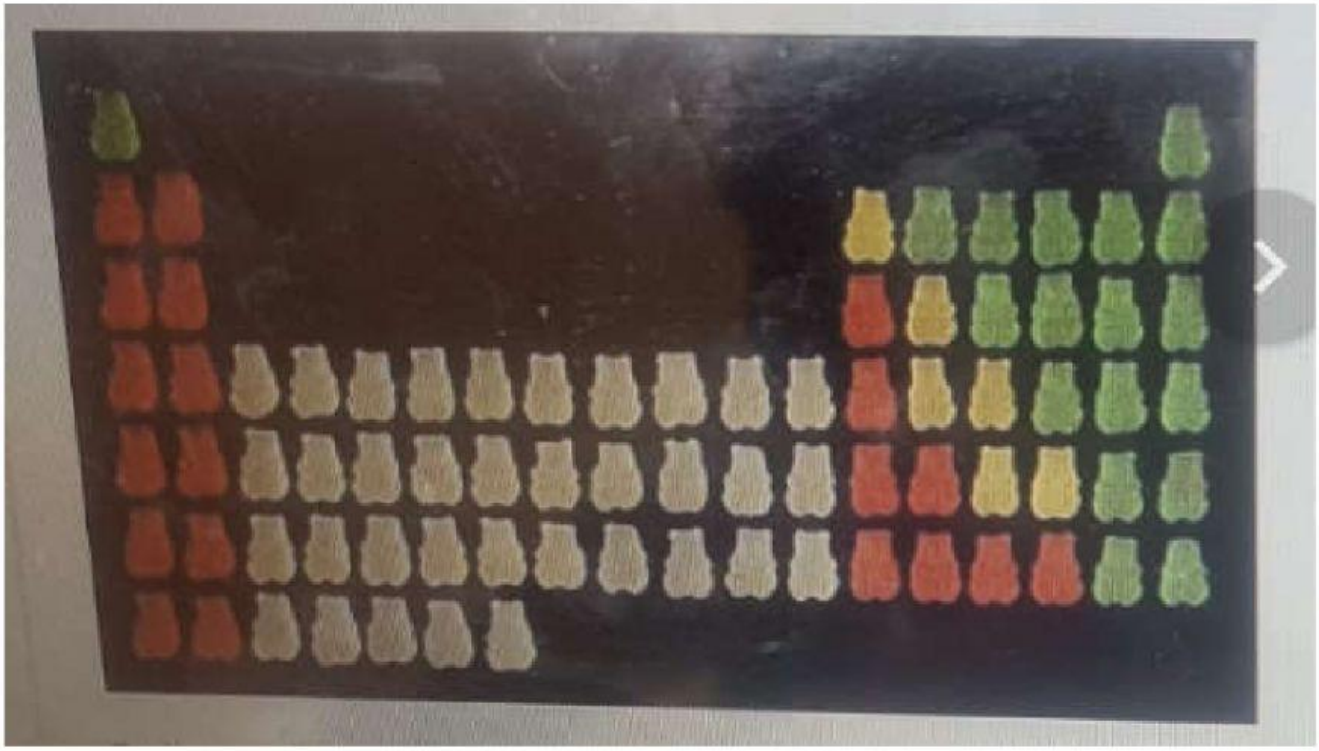

Sinta mempunyai permen seperti pada gambar di atas. Ia memberikan 15 permen putih kepada teman-temannya. Pernyataan yang benar adalah ….

a. Banyaknya permen merah sama dengan banyaknya permen putih yang tersisa.
b. Banyaknya perman merah sama dengan banyaknya permen putih yang tersisa – permen kuning
c. Banyaknya permen putih yang tersisa sama dengan banyaknya permen merah – permen kuning
d. Banyaknya permen putih yang tersisa sama dengan banyaknya permen hijau – permen kuning

LIVEWORKSHEETS