**RESUMEN DEL VÍDEO:**

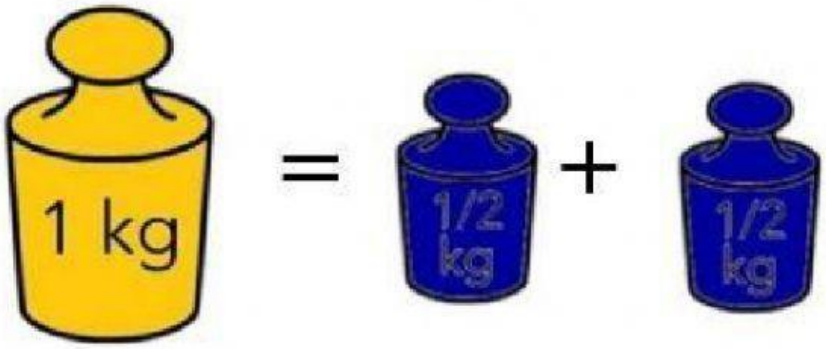


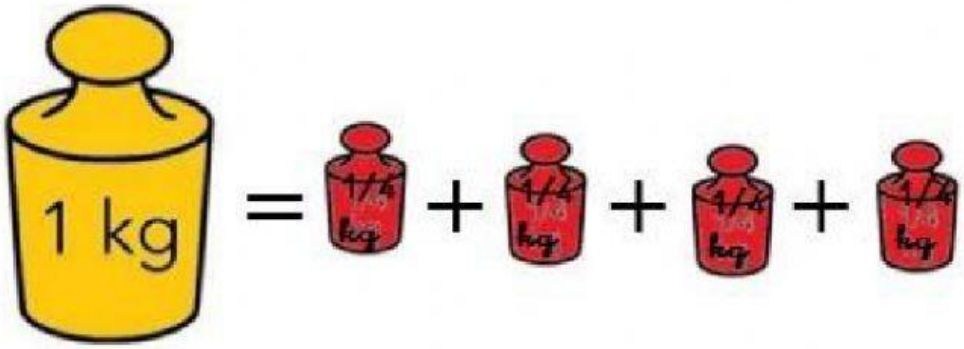


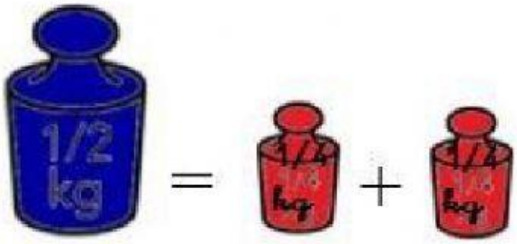


LIVEWORKSHEETS

**Vamos a practicar.**

**2.**

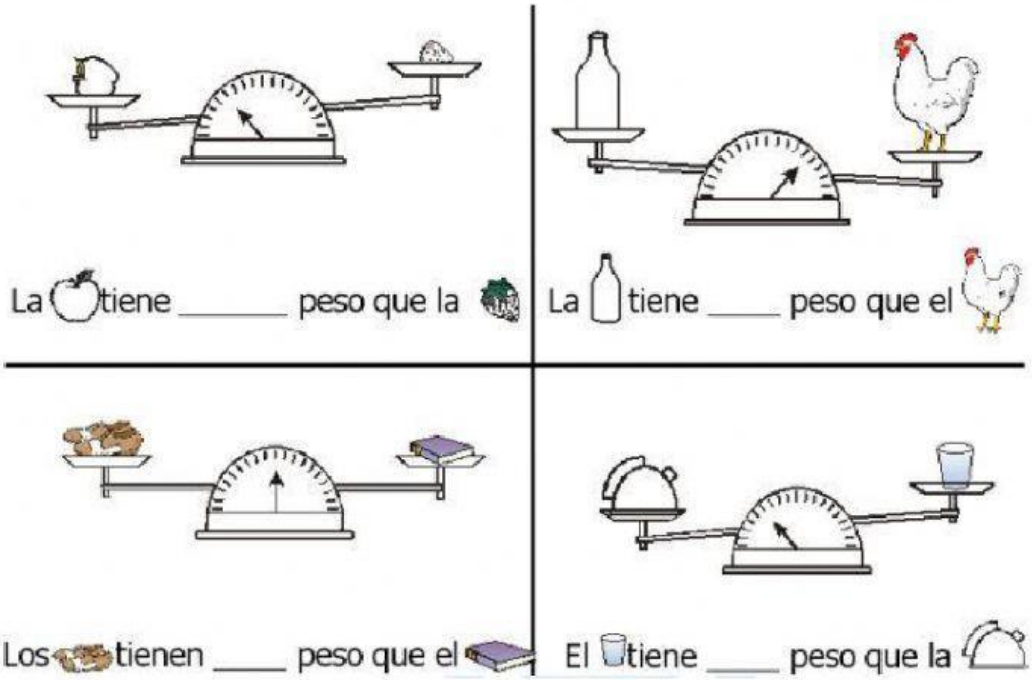

**Observa la balanza y completa con la palabra más, menos o igual.**

**3. Observa la balanza y escribe el peso de cada objeto.**

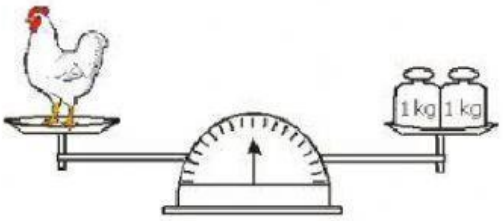


Peso de la gallina = ____ kg

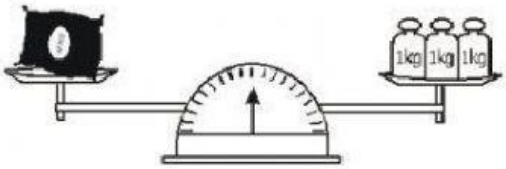


Peso de la saco de arroz = ___ kg

LIVEWORKSHEETS