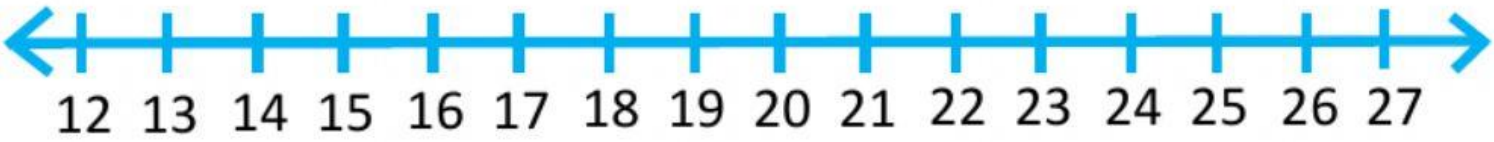

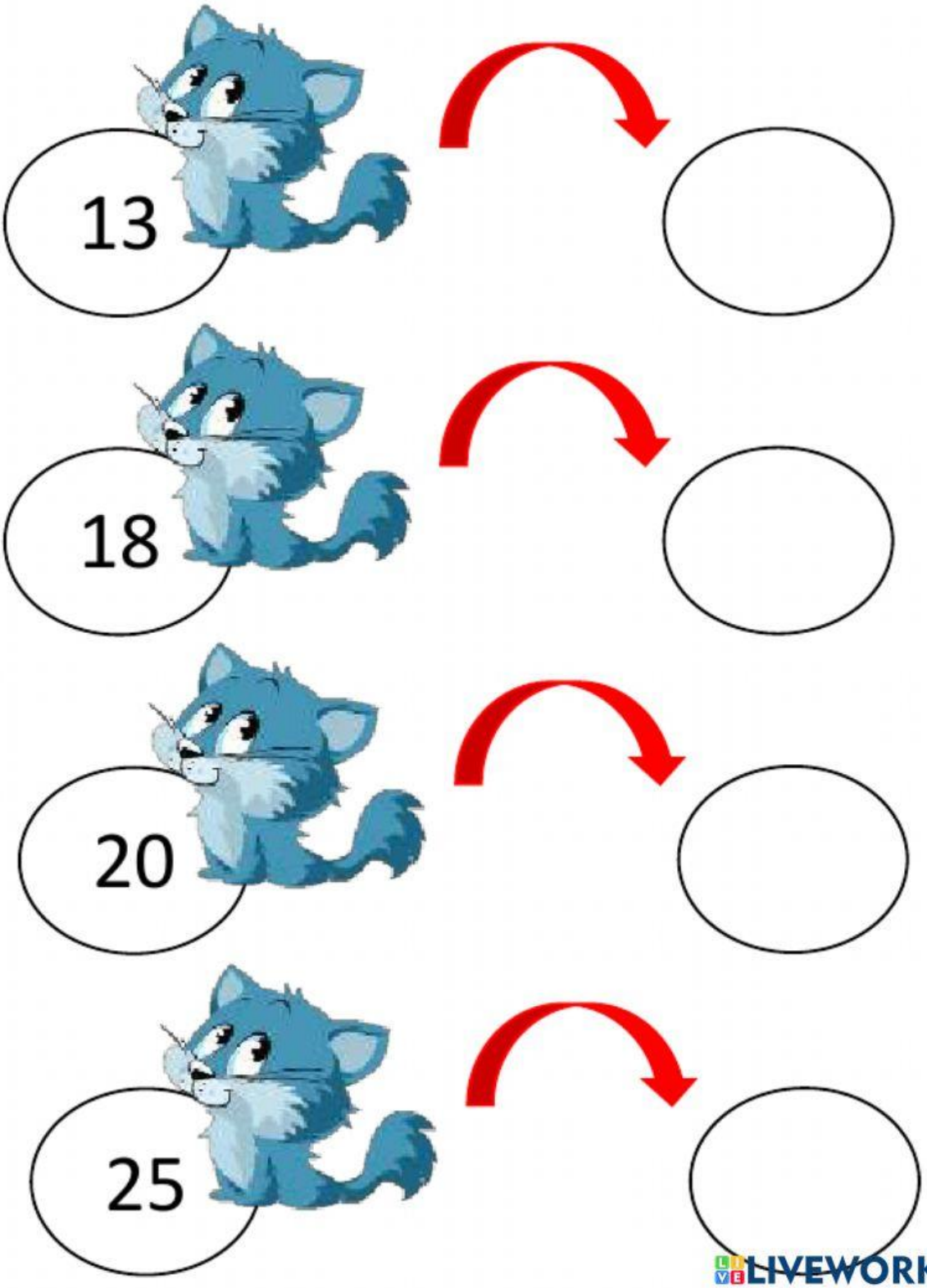

1/ Bé tìm số khoảng của số dưới đây sao cho cách nhau 2 khoảng theo chiều xuôi lên.

LIVEWORKSHEETS

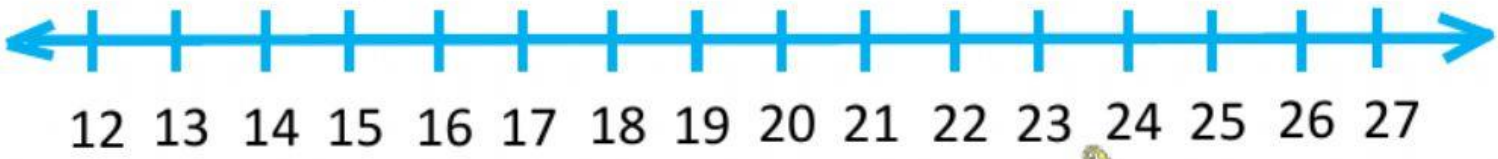

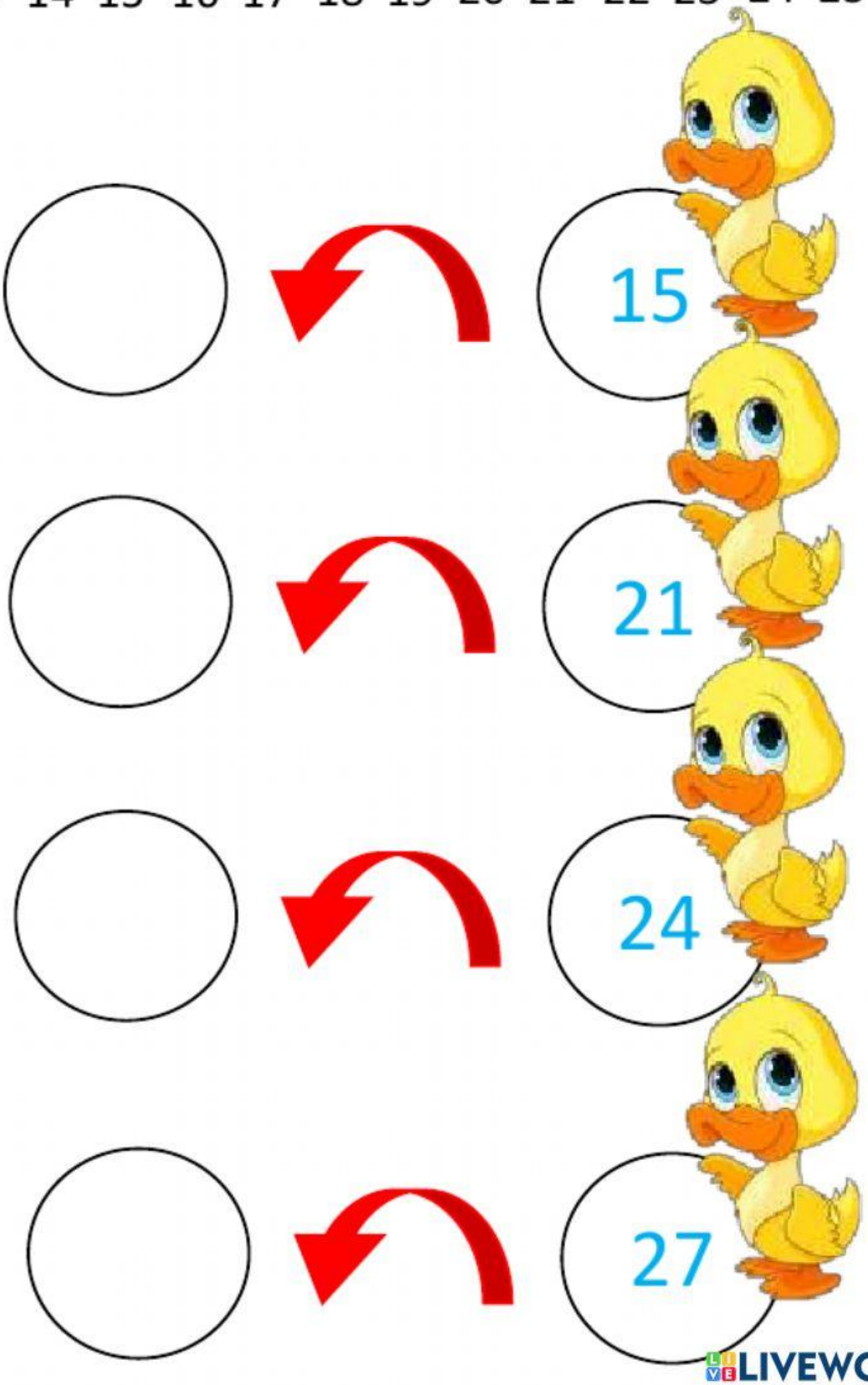

2/ Bé tìm số khoảng của số dưới đây sao cho cách nhau 1 khoảng theo chiều ngược về.

LIVEWORKSHEETS

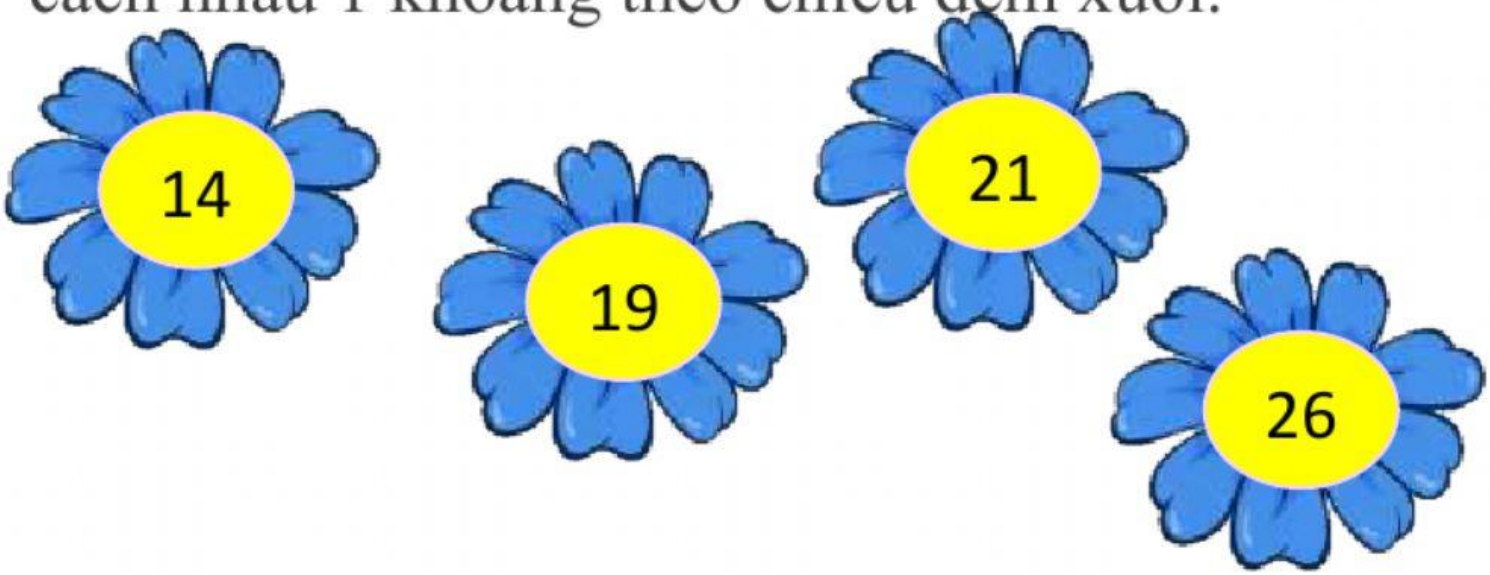

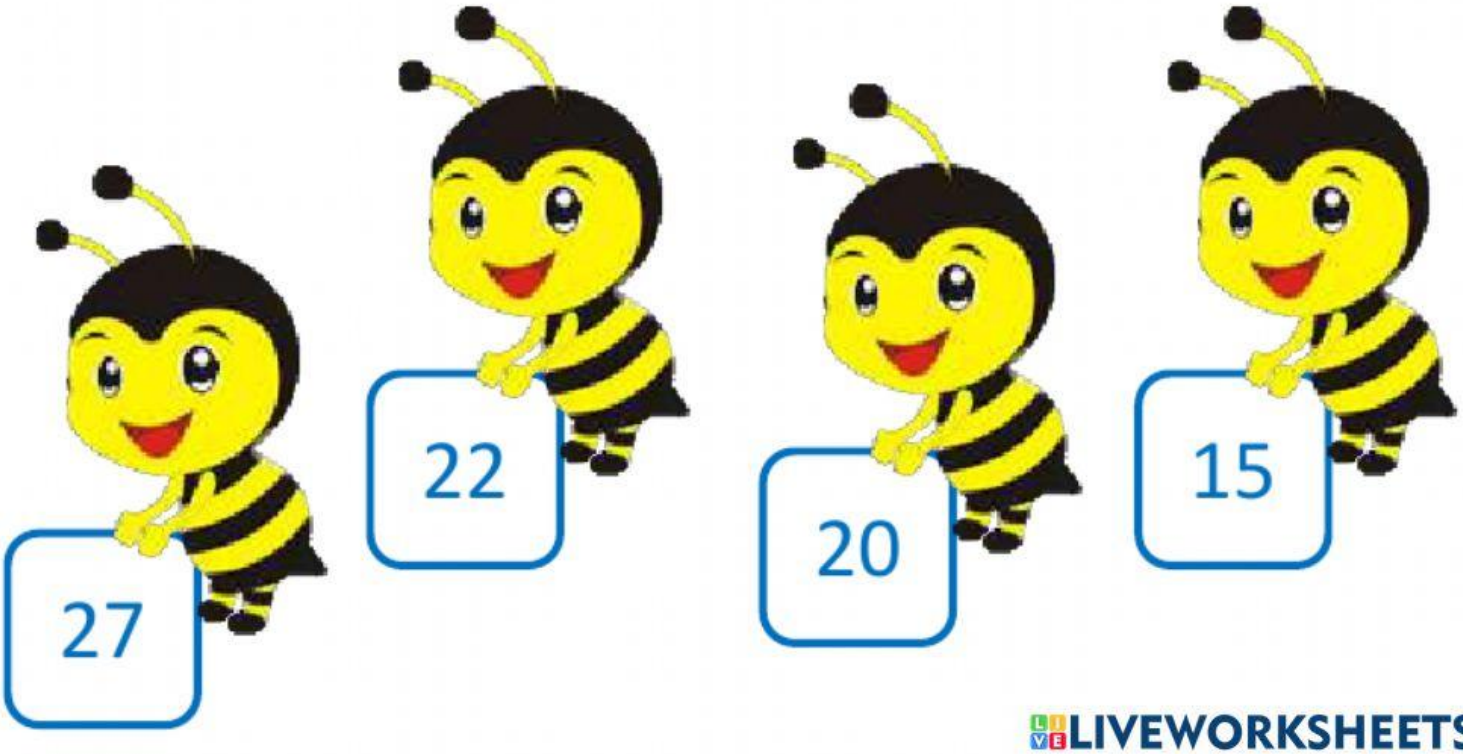

3/ Bé tìm nối bông hoa với chú ong sao cho số cách nhau 1 khoảng theo chiều đếm xuôi.

LIVEWORKSHEETS