NOME:_____

MATEMÁTICA DIVERTIDA

1 –

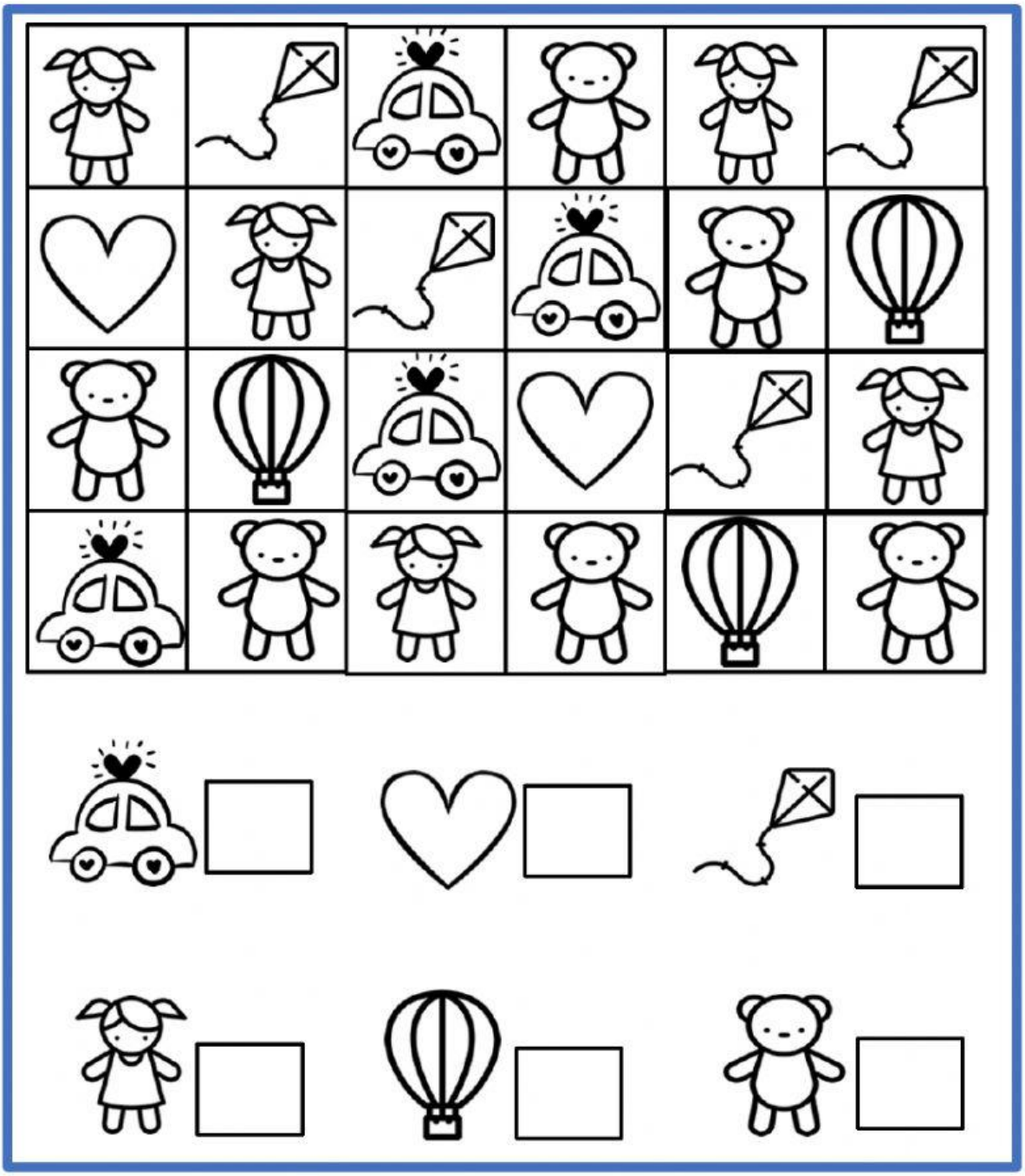

CONTE E REGISTRE A QUANTIDADE DE CADA OBJETO:

2 –

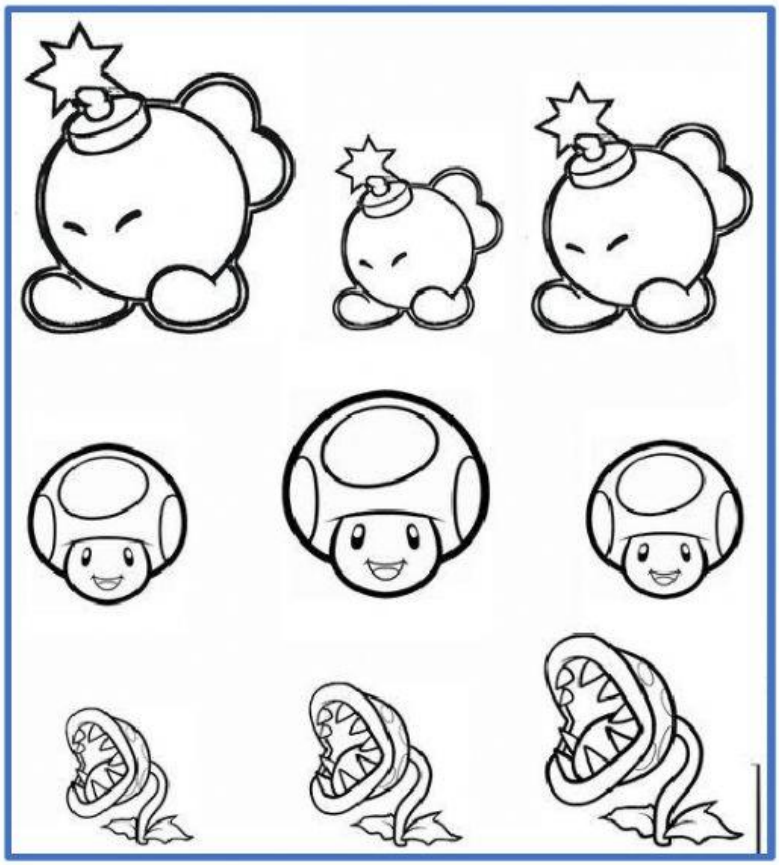

CLIQUE NA MAIOR FIGURA EM CADA CONJUNTO:

LIVEWORKSHEETS

3 –

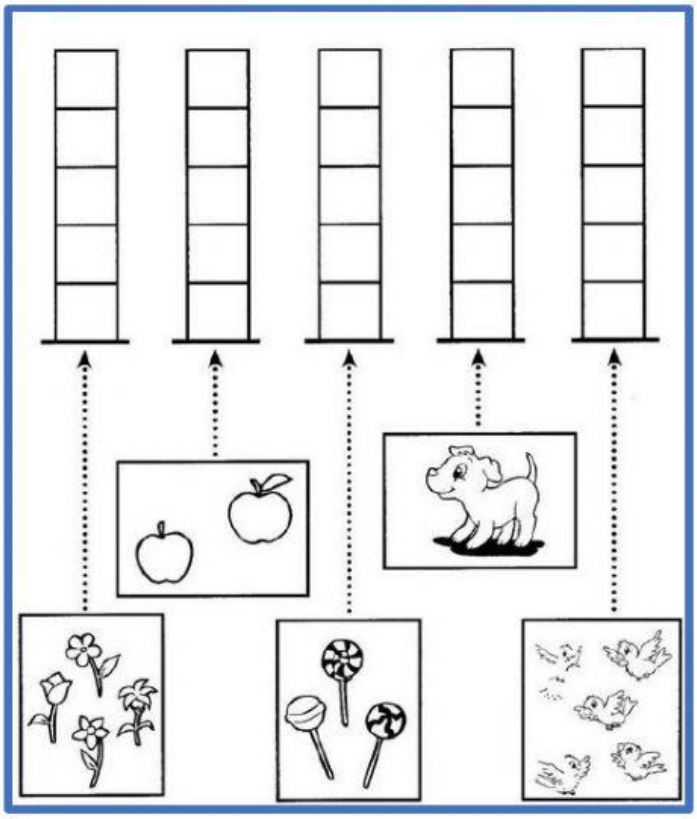

CLIQUE NOS QUADRADINHOS DO GRÁFICO QUE REPRESENA A QUANTIDADE EXATA DAS FIGURAS

LIVEWORKSHEETS